Dr. Andreas Meier
Kirchäckerstraße 31 a
D- 92637 Weiden i. d. OPf.

Email: a.meier@realmath.de
Homepage: http://www.realmath.de

Seminar an der
Landesberufsschule „Chr. J. Tschuggmall " in Brixen
am
18. August 2014

Thema:
Mathematikunterricht bereichern –
mit interaktiven Materialien unterrichten

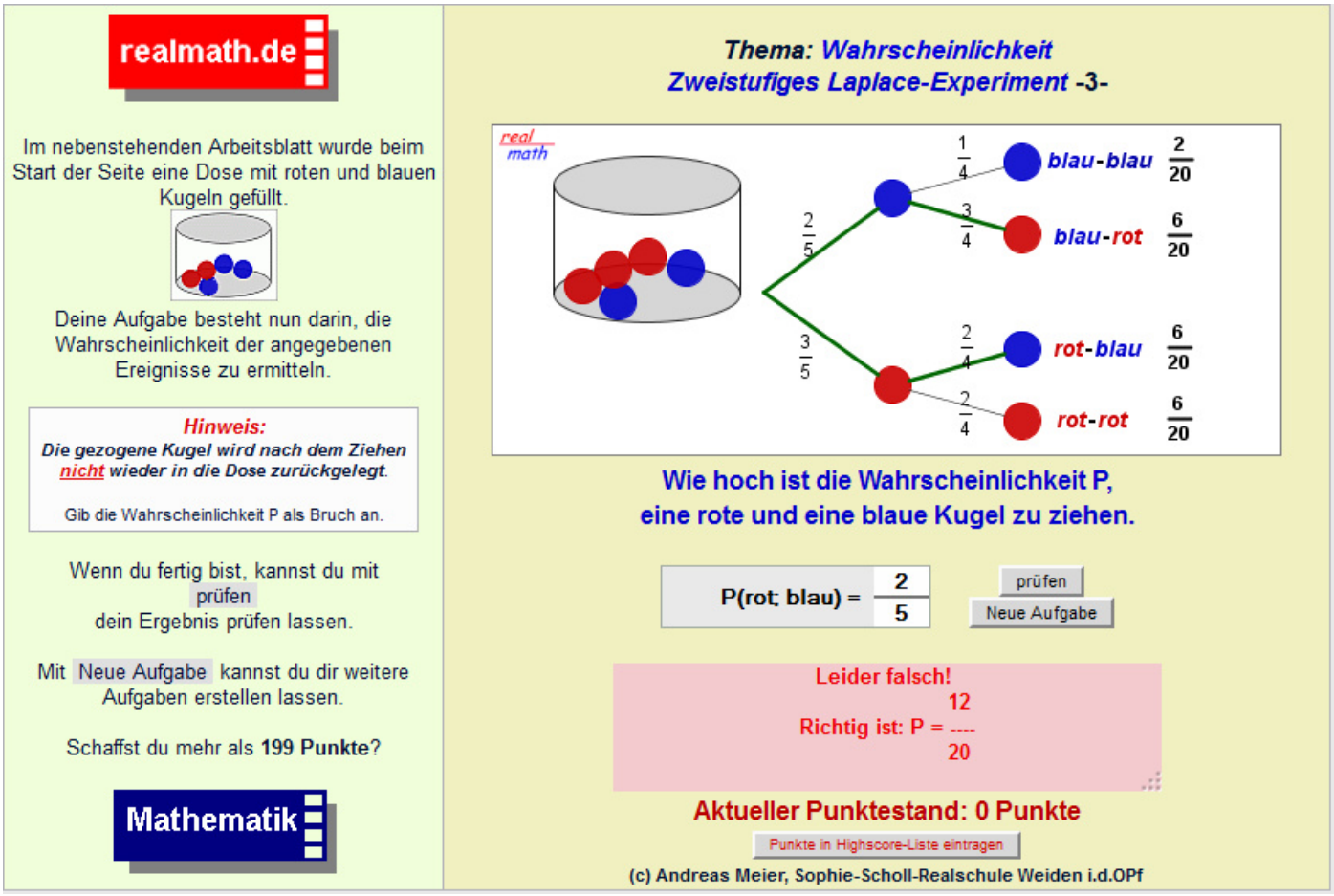

Thema: *Lineare Funktion*

Unterrichtsbeispiel: *Einführung des Begriffs der Steigung anhand von Verkehrsschildern*

Unterrichtsziel: *Schüler erkennen die Bedeutung der Steigung im Hinblick auf den Verlauf einer Geraden*

Grobe Skizze des durchgeführten Unterrichts

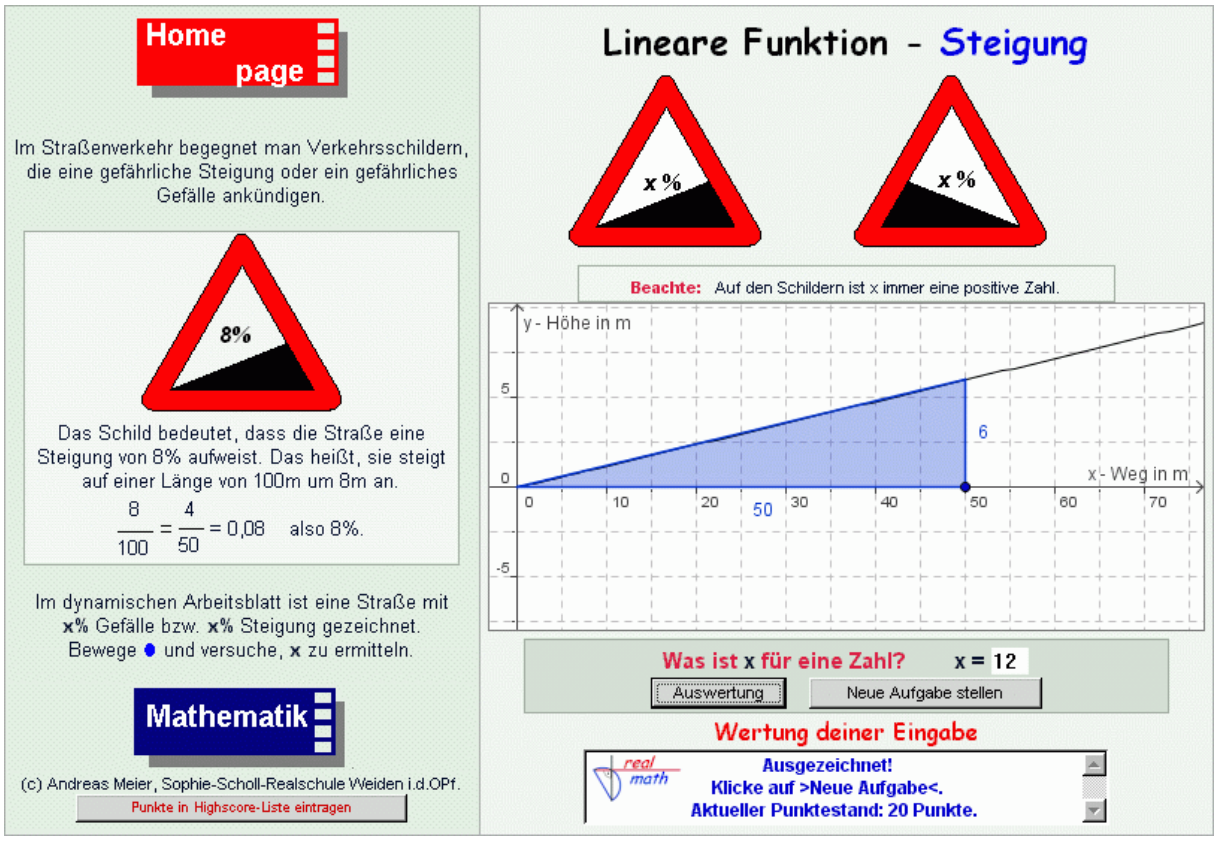

In einem Unterrichtsgespräch können Vorkenntnisse der Schüler hinsichtlich der Bedeutung der unterschiedlichen Verkehrsschilder verwendet werden, um die Bedeutung des jeweiligen Verkehrsschilds herauszustellen(*). Anschließend kann das Papierarbeitsblatt(*) in Einzel- oder Partnerarbeit oder im Unterrichtsgespräch bearbeitet werden(*). Zur Festigung und Individualisierung kann dann das nachfolgende interaktive dynamische Arbeitsblatt dienen.

Arbeitsblatt: http://www.realmath.de/Neues/Klasse8/steigung/steigungschild.html

(*) Die zugehörigen Arbeitsblätter finden Sie auf lehrer-online unter der Adresse: *http://www.lehrer-online.de/geradensteigung.php* oder im Anhang zu diesem Skript.

Notizen:

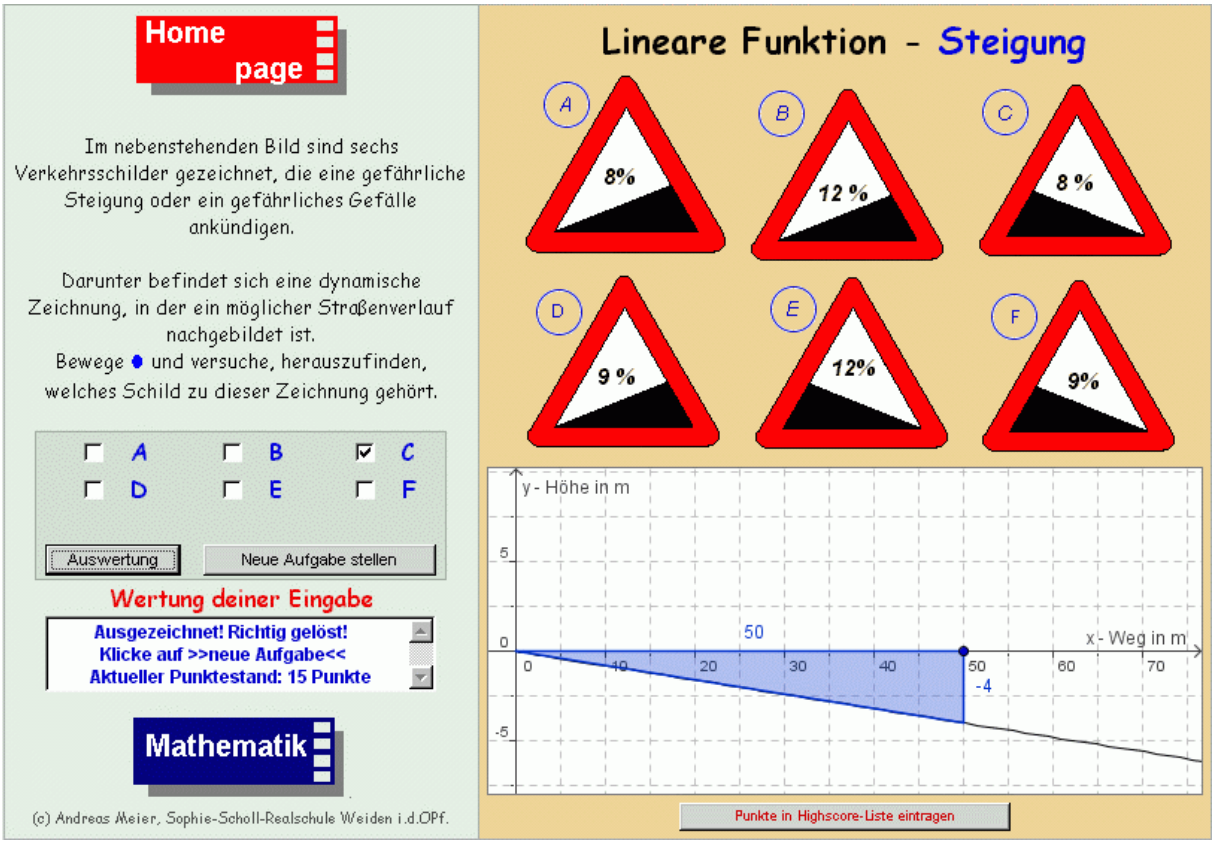

Arbeitsblatt: http://www.realmath.de/Neues/Klasse8/steigung/verkehrsschild.html

Variation der Aufgabestellung: Die Schüler sollen nun eine gegebene Zeichnung mit einem der sechs abgebildeten Verkehrsschilder in Beziehung zu setzen.

Zusammenfassung und Hausaufgabenstellung:

<u>Unterrichtsbeispiel:</u> *Steigung – Steigungsdreieck bei Ursprungsgeraden*

<u>Unterrichtsziel:</u> *Schüler erkennen die Bedeutung des Steigungsdreiecks, Zeichnen Ursprungsgeraden und erkennen Gleichungen von Ursprungsgeraden.*

<u>Grobe Skizze des durchgeführten Unterrichts</u>

In der vorgestellten Unterrichtssequenz wird anhand von fünf unterschiedlichen interaktiven Arbeitsblättern der Begriff der Steigung verinnerlicht. Ziel ist die rein symbolische Betrachtung der Steigung, was bedeutet, dass der Schüler am Ende der Sequenz anhand eines gegebenen Punktes die Gleichung einer Ursprungsgerade ermitteln kann.

Arbeitsblatt 1: http://www.realmath.de/Neues/Klasse8/steigung/steigung.html
Arbeitsblatt 2: http://www.realmath.de/Neues/Klasse8/ursprungsgeraden/ugeradeablesen.html

Anmerkung zu Arbeitsblatt 1 und 2:
Anhand des Arbeitsblatts 1 sollen die Schüler erkennen, dass es für das Ablesen der Steigung „günstige" und „ungünstige" Steigungsdreiecke gibt (Ein Hefteintrag kann dies zusätzlich unterstreichen). Diese Einsicht gilt es dann, auf die Aufgaben im Arbeitsblatt 2 anzuwenden.

Home page

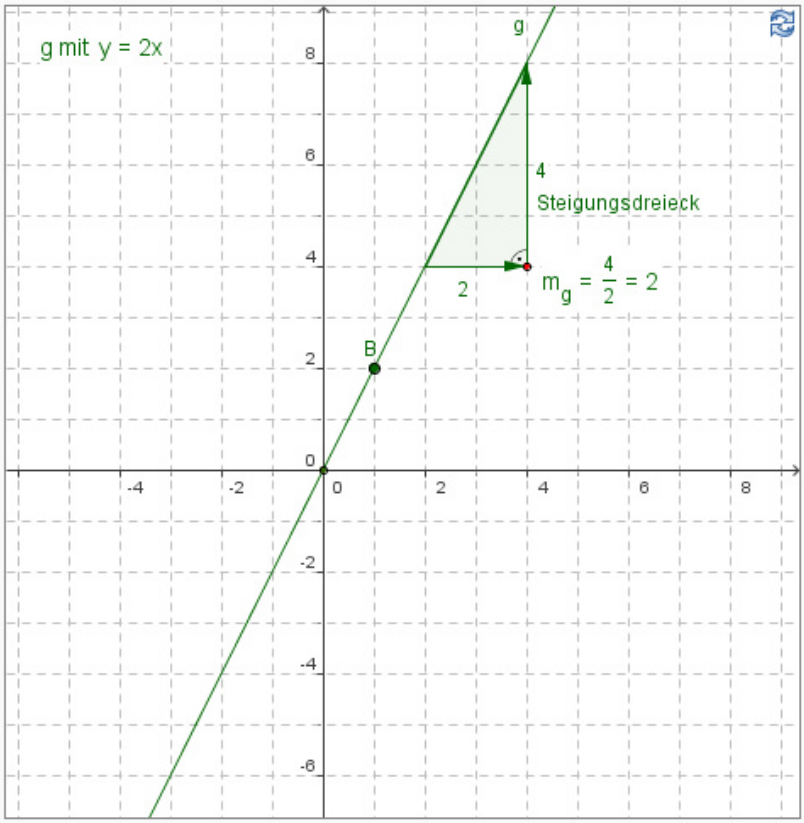

Auf dieser Seite kannst du dir die Steigung und das Steigungsdreieck einer Geraden veranschaulichen.

Bewege ♦ und du kannst dir beliebige Steigungsdreiecke einzeichnen lassen.

Mit ♦ B kannst du jede beliebige Steigung der Ursprungsgeraden **g** einstellen.

Steigung - Steigungsdreieck

Es gilt:

Der Quotient $\frac{4}{2} = \frac{2}{1} = 2$

gibt die **Steigung m** der Geraden an.

In der Funktionsgleichung **y = mx** ist **m** der **Steigungsfaktor** oder kurz die **Steigung**.

Jede Gerade ist durch ein **Steigungsdreieck** gekennzeichnet.

Mathematik

(c) Andreas Meier, Sophie-Scholl-Realschule Weiden i.d.OPf.

Thema: Lineare Funktion
Steigung - Steigungsdreieck

Home page

Thema: Lineare Funktion
Ursprungsgerade ablesen

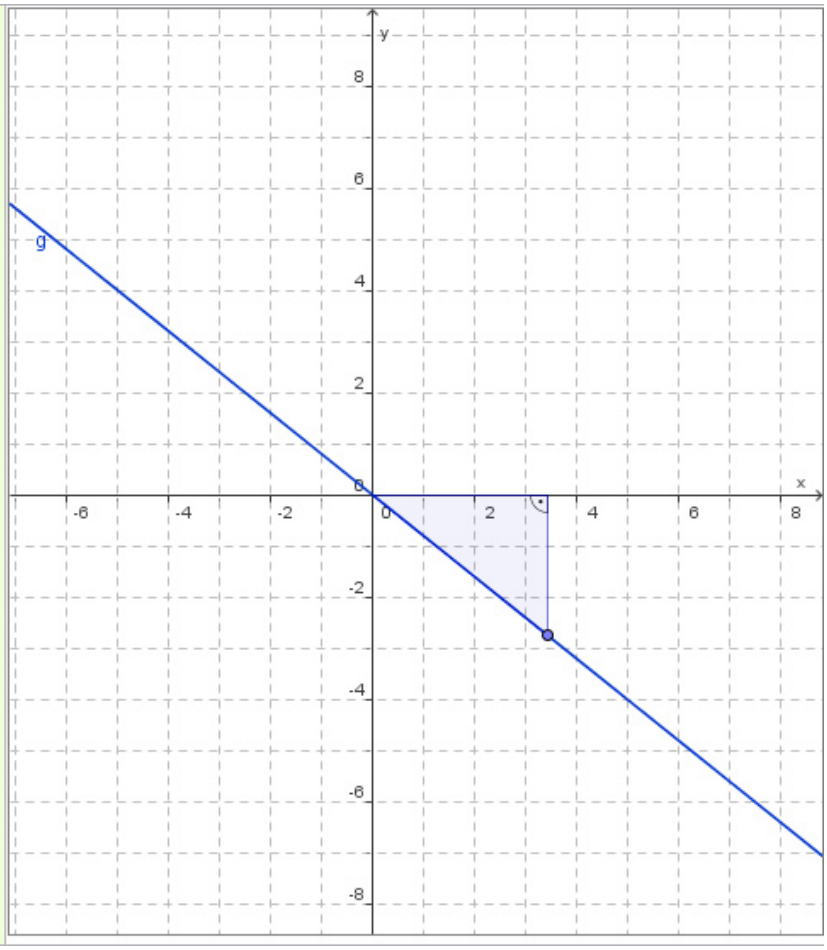

Rechts ist die **Ursprungsgerade g** gezeichnet.
Du sollst dir die Gleichung der Geraden überlegen.
Mit ♦ kannst du ein Steigungsdreieck zeichnen.
Setze **g mit y =** fort.

Mit Gleichung prüfen kannst du die Richtigkeit deiner Eingabe prüfen lassen.

g mit y =

Hinweis: Gib wo nötig m als Bruch an. y = 2/3x

Gleichung prüfen | Neue Aufgabe

Wertung:

Mathematik

Schaffst du mehr als **175 Punkte**?

(c) Andreas Meier, Sophie-Scholl-Realschule Weiden i.d.OPf.

Punkte in Highscore-Liste eintragen

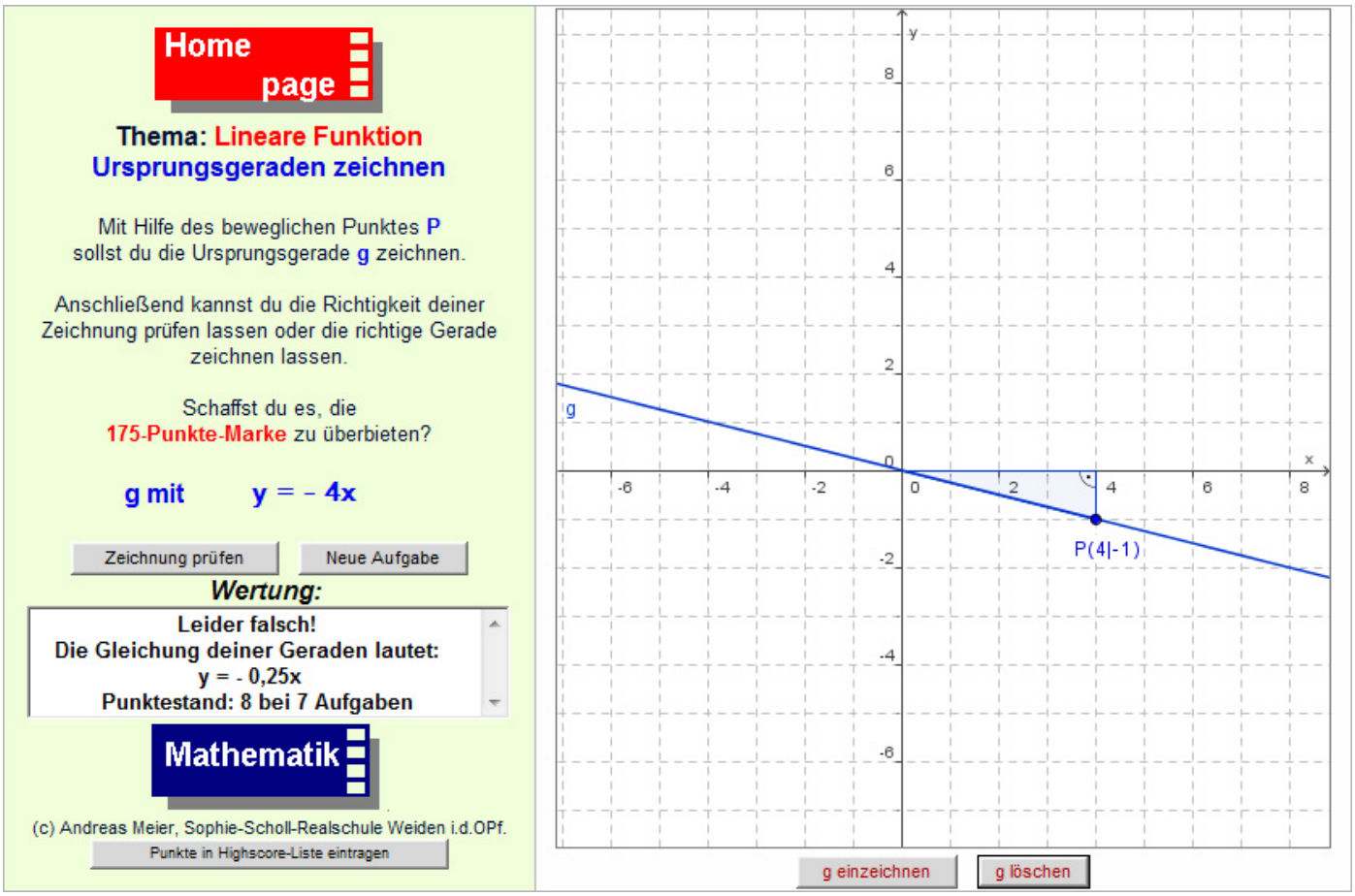

Im folgenden Arbeitsblatt 3 sollen die Schüler nun die Ursprungsgerade nach gegebener Gleichung zeichnen. Dabei werden zusätzlich die Koordinaten des Punktes P angezeigt. Die Steigung der vorgegebenen Gleichungen wird dabei jeweils in dezimaler Form angegeben.

Arbeitsblatt 3: http://www.realmath.de/Neues/Klasse8/ursprungsgeraden/ugeradezeichnen.php

Zusammenfassung und Hausaufgabenstellung:
Z. B. Buch.
Ferner kann als Lernzielkontrolle das Arbeitsblatt im Anhang Verwendung finden.

Notizen:

Arbeitsblatt 4: http://www.realmath.de/Neues/Klasse8/ursprungsgeraden/ugeradezeichnenneu.php
Arbeitsblatt 5: http://www.realmath.de/Neues/Klasse8/linearefunktion/punktaufg.html

Home page

Thema: Lineare Funktion

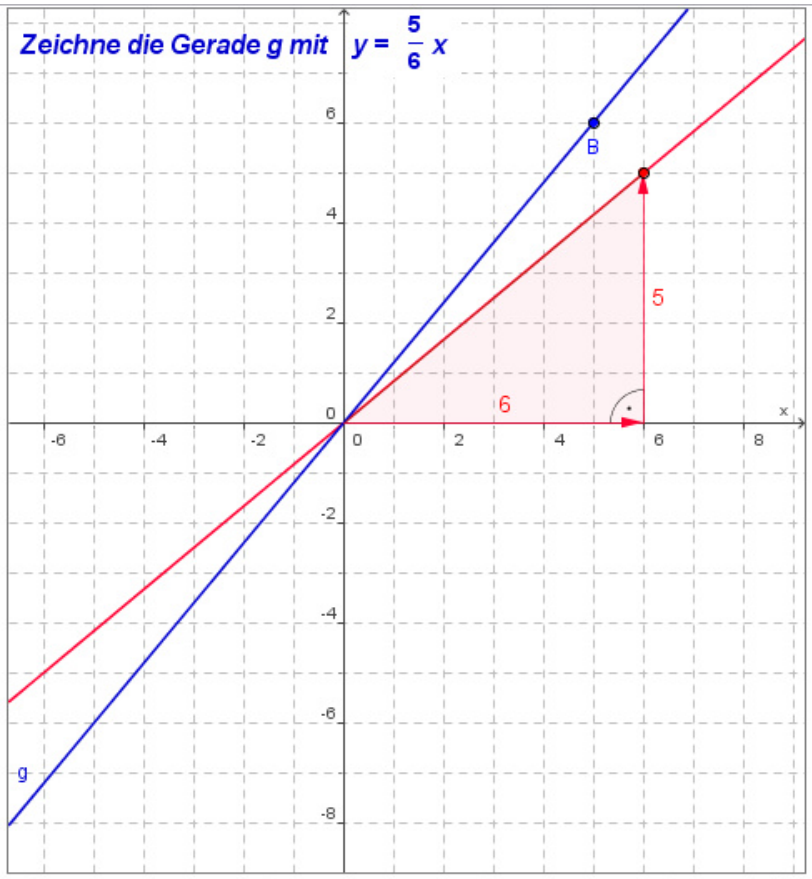

Ursprungsgeraden zeichnen

Mit Hilfe des beweglichen Punktes **B** sollst du die Ursprungsgerade **g** zeichnen.

Anschließend kannst du die Richtigkeit deiner Zeichnung prüfen lassen oder die richtige Gerade zeichnen lassen.

Schaffst du es, die **175-Punkte-Marke** zu überbieten?

Wertung:

Leider falsch!
Die Gleichung deiner Geraden lautet:
y = 1,2x
Punktestand: 8 bei 3 Aufgaben

Mathematik

(c) Andreas Meier, Sophie-Scholl-Realschule Weiden i.d.OPf.

Punkte in Highscore-Liste eintragen

Zeichnung prüfen | Neue Aufgabe | g einzeichnen | g löschen

Home page

Thema: Lineare Funktion

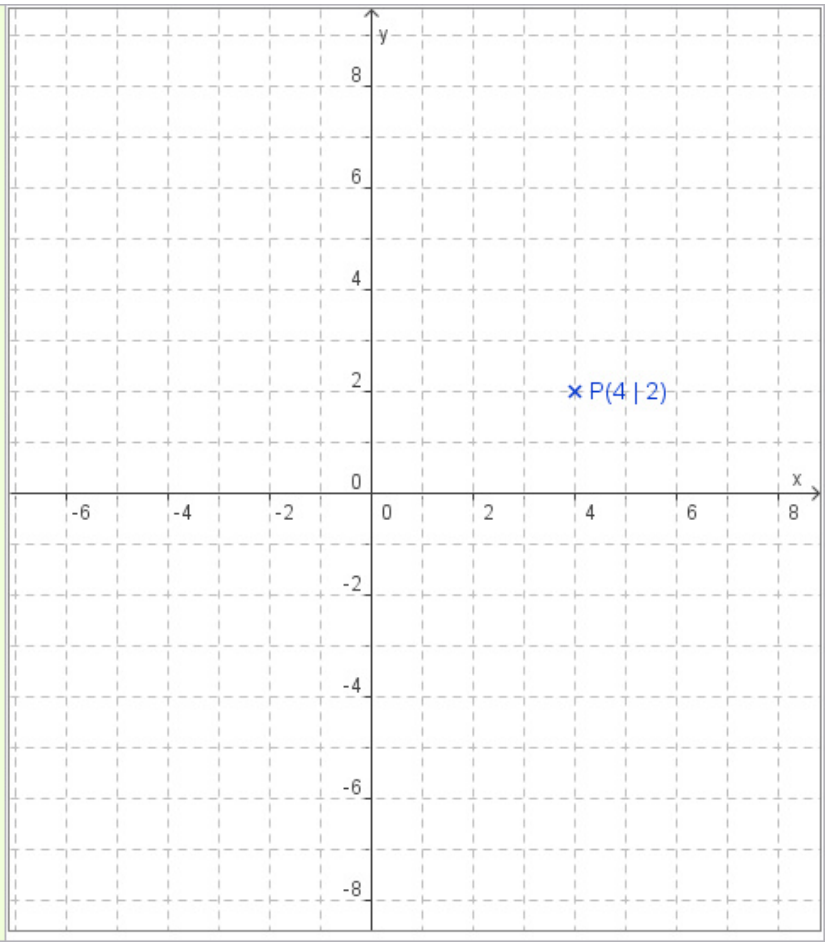

Ursprungsgerade bestimmen

Rechts ist der Punkt **Punkt P** gezeichnet.
Auf welcher Ursprungsgeraden g liegt **P**?
Setze **g mit y =** fort.

Mit Gleichung prüfen kannst du die Richtigkeit deiner Eingabe prüfen lassen.

g mit y =

Hinweis: Gib wo nötig m als Bruch an. y = 2/3x

Gleichung prüfen | Neue Aufgabe

Wertung:

Mathematik

Schaffst du mehr als **175 Punkte**?

(c) Andreas Meier, Sophie-Scholl-Realschule Weiden i.d.OPf.

Punkte in Highscore-Liste eintragen

Anmerkung zu Arbeitsblatt 3 und 4:
Zeichnet ein Schüler die Gerade falsch, so wird die Gleichung der vom Schüler aktuell gezeichneten Geraden in der Rückmeldung ausgegeben. Ferner haben die Schüler die Möglichkeit, sich die richtige Gerade einzeichnen zu lassen. Die rot eingezeichnete Lösungsgerade enthält dabei zusätzlich ein bemaßtes Steigungsdreieck. Die so gezeichnete Gerade kann einen Ansatz für eine eigenständige Fehleranalyse bieten.

Anmerkung zu Arbeitsblatt 5:
Bei diesem Arbeitsblatt ist ein Punkt durch seine Koordinaten gegeben und eingezeichnet. Die Aufgabe der Schüler besteht darin, die Gleichung der Ursprungsgerade zu ermitteln, auf der dieser Punkt liegt. Dabei reicht es aus, bei der Steigung den zugehörigen Quotienten aus der y- und x-Koordinate des Punktes anzugeben. Gibt ein Schüler eine falsche Gleichung ein, so wird die Gerade eingezeichnet und die Berechnung der Steigung eingeblendet.

Unterrichtsbeispiel: *Orthogonale Geraden*

Unterrichtsziel: *Schüler erkennen den Zusammenhang bei den Steigungen orthogonaler Geraden und wenden diese Erkenntnis auf unterschiedliche Aufgaben an*

Grobe Skizze des durchgeführten Unterrichts

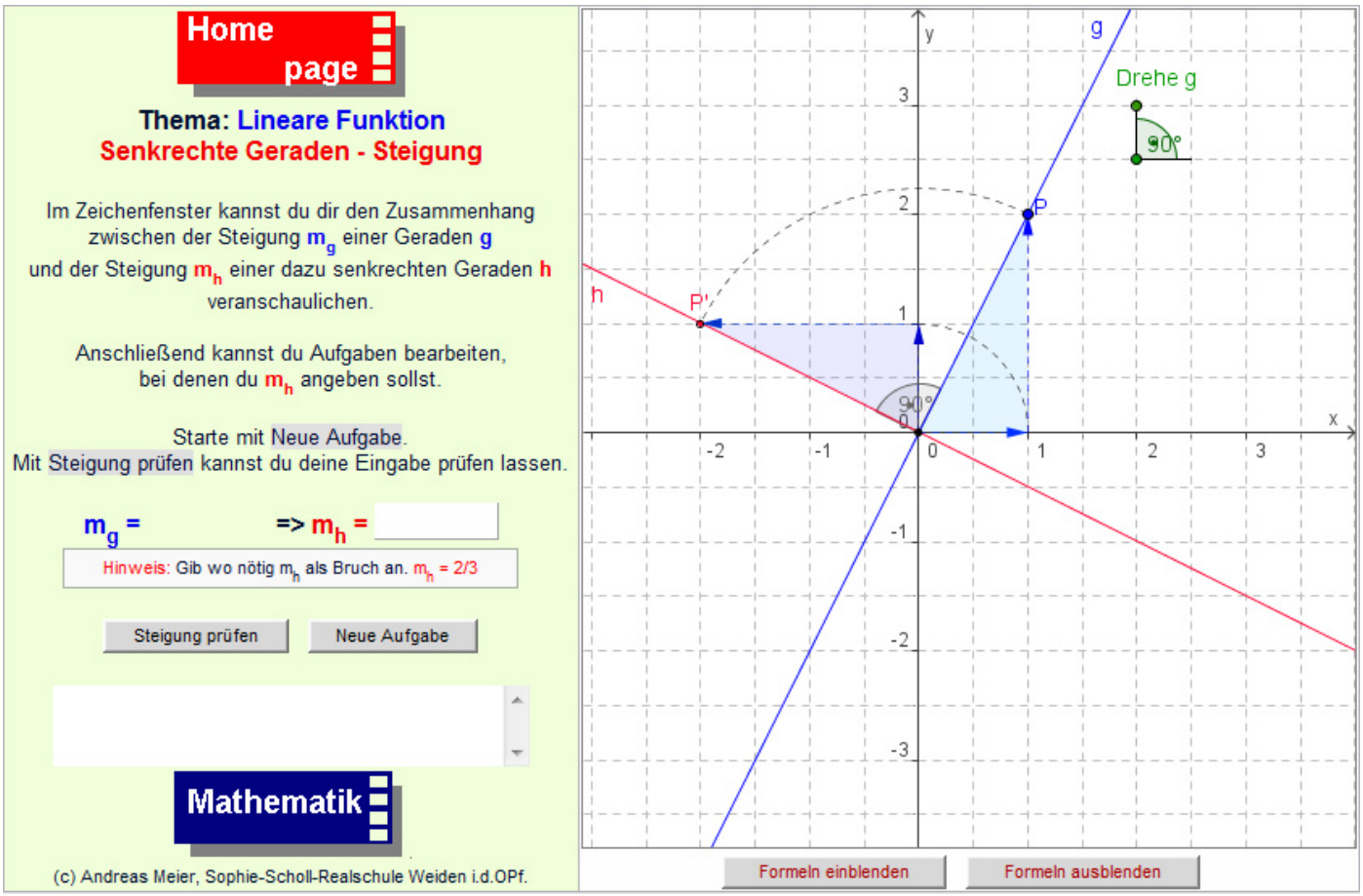

Arbeitsblatt 1: http://www.realmath.de/Neues/Klasse8/orthogonal/orthogonale.html

Durch angeleitetes Experimentieren, z.B. Zeichne die Geraden mit den Gleichungen y = x, y = 2x, y = 3x …. und notiere jeweils die Steigungen der Geraden und der dazu senkrechten Ursprungsgeraden, sollen die Schüler einen möglichen Zusammenhang vermuten und diesen in eigenen Worten schriftlich fixieren. Natürlich können dazu mittels des Buttons „Formeln einblenden" die zugehörigen Hinweise benutzt werden. Anhand des Arbeitsblatts im Anhang können dann die Ergebnisse zusammengefasst werden. Anschließend kann der Zusammenhang an ersten Aufgaben, die das interaktive dynamische Arbeitsblatt bereitstellt, eingeübt werden.

Anhand des folgenden Arbeitsblatts sollen nun die Gleichung einer gezeichneten Ursprungsgeraden sowie der dazu senkrechten Ursprungsgeraden angegeben werden (=Wiederholung und Anwendung).

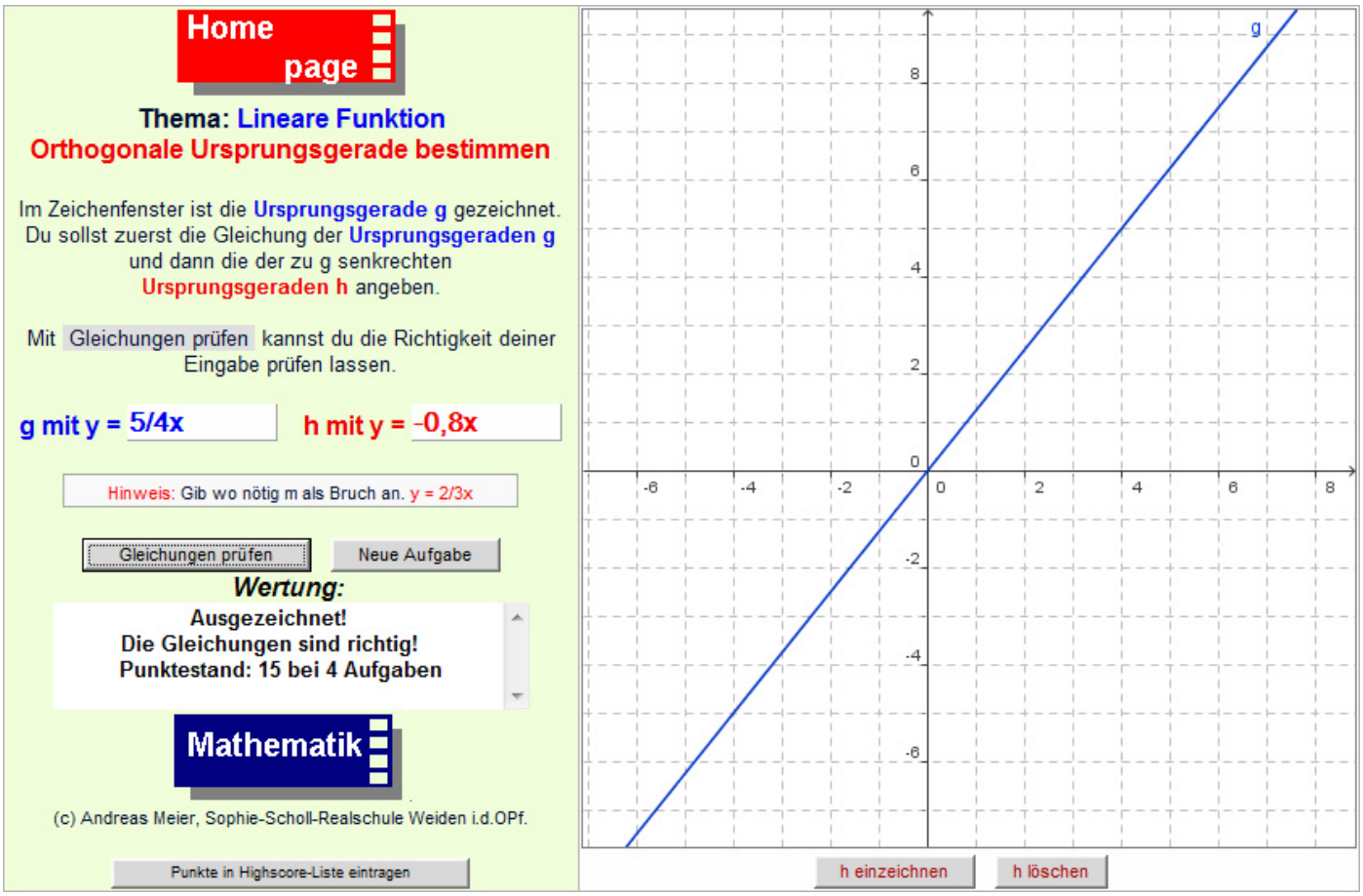

Arbeitsblatt 2: http://www.realmath.de/Neues/Klasse8/orthogonal/orthogonalurg.html

Anmerkung: Dabei ist es egal, ob die Gleichung der Geraden in dezimaler Schreibweise oder mit Hilfe von gemeinen Brüchen formuliert wird.

Notizen:

Unterrichtsbeispiel: *Normalform der Geradengleichung - Ablesen von Geradengleichungen und Zeichnen von Geraden*

Unterrichtsziel: *Schüler erkennen, dass parallele Geraden die gleiche Steigung besitzen und Geraden durch den y-Achsenabschnitt und die Steigung eindeutig bestimmt sind.*

Grobe Skizze des durchgeführten Unterrichts

In der vorgestellten Unterrichtssequenz wird anhand von drei unterschiedlichen interaktiven dynamischen Arbeitsblättern die Normalform der Geradengleichung visuell unterstützt eingeführt. Anschließend können die Schüler an unterschiedlichen Aufgaben ihre erworbenen Kenntnisse anwenden.

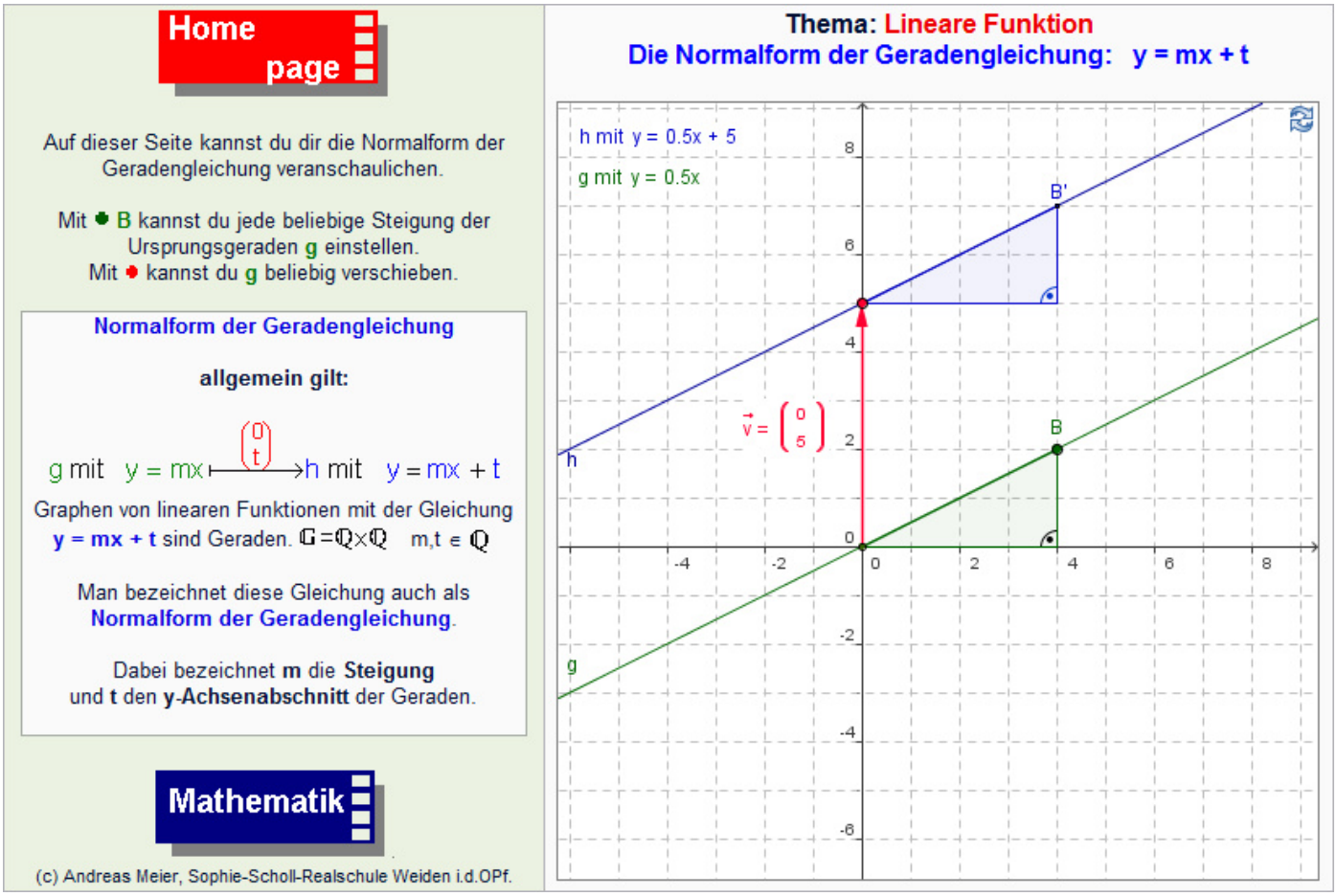

Arbeitsblatt 1: http://www.realmath.de/Neues/Klasse8/steigung/normalform.html

Notizen:

Arbeitsblatt 2: http://www.realmath.de/Neues/Klasse8/linfkt/geradeablesen.html
Arbeitsblatt 3: http://www.realmath.de/Neues/Klasse8/linfkt/geradezeichnenneu.php

Home page

Thema: Lineare Funktion
Geradengleichung ablesen

Im Zeichenfenster ist die **Gerade g** gezeichnet.

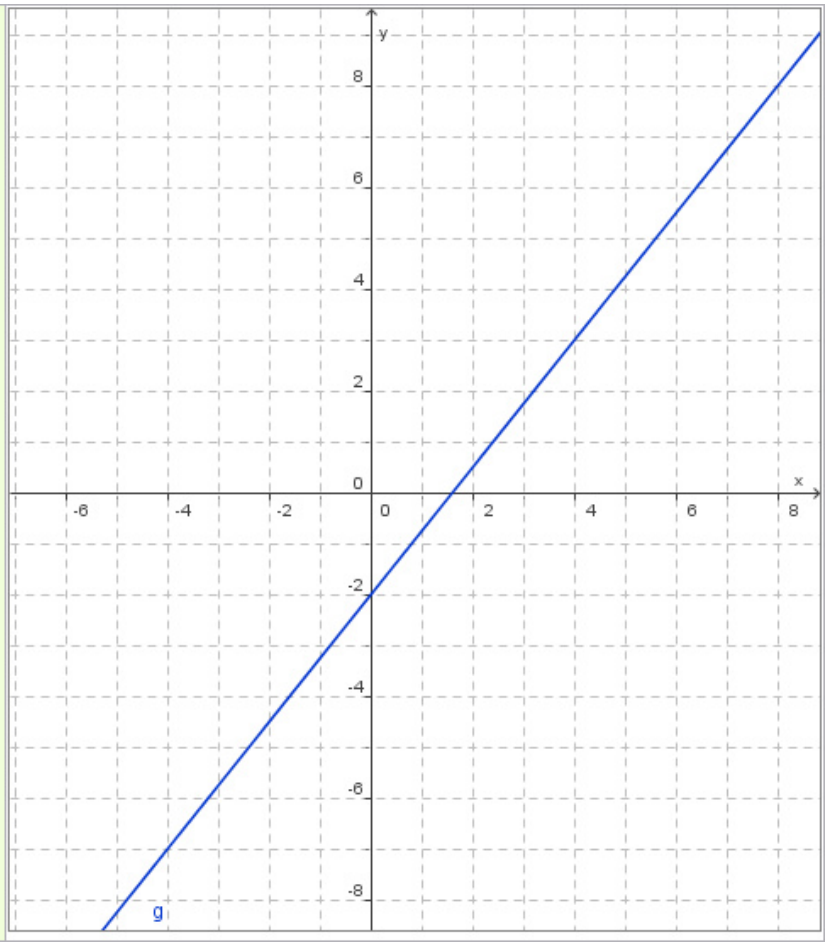

Du sollst dir die Gleichung der Geraden überlegen und
g mit y = unten fortsetzen.

Mit Gleichung prüfen kannst du die Richtigkeit deiner Eingabe prüfen lassen.

g mit y = 5/4 x – 2

Hinweis: Gib wo nötig m als Bruch an. y = 2/3x + 3

Gleichung prüfen | Neue Aufgabe

Wertung:

Ausgezeichnet!
Die Gleichung ist richtig!
Punktestand: 25 bei 9 Aufgaben

Mathematik

Schaffst du mehr als **175 Punkte**?

(c) Andreas Meier, Sophie-Scholl-Realschule Weiden i.d.OPf.

Punkte in Highscore-Liste eintragen

Home page

Thema: Lineare Funktion

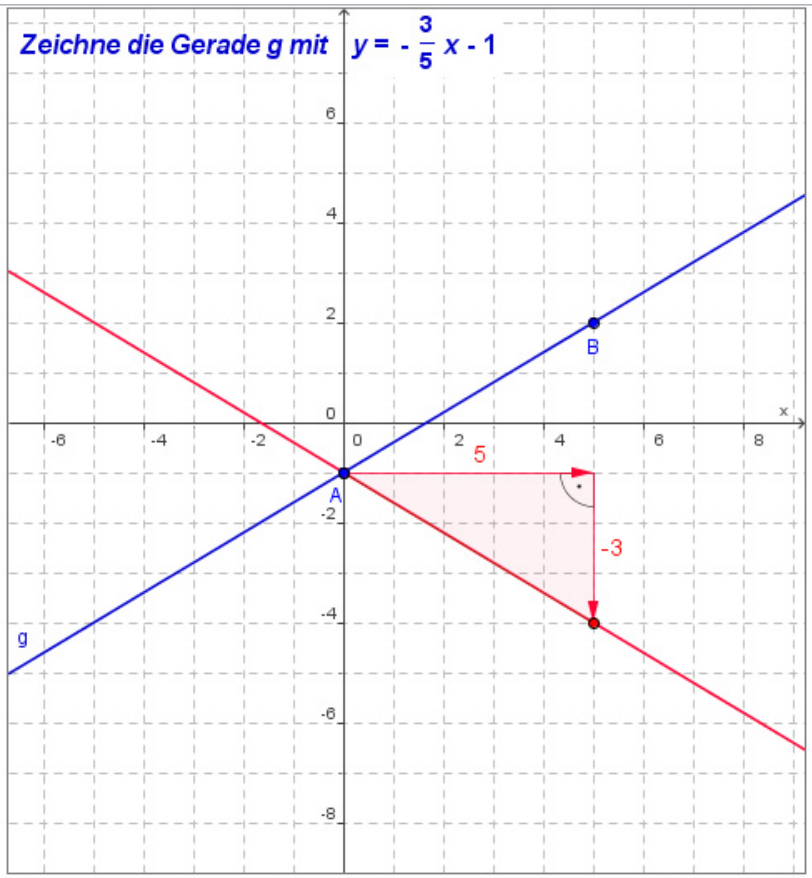

Geraden zeichnen

Mit Hilfe der beweglichen Punkte **A** und **B** sollst du die Gerade **g** zeichnen.

Anschließend kannst du die Richtigkeit deiner Zeichnung prüfen lassen oder die richtige Gerade zeichnen lassen.

Schaffst du es, die **175-Punkte-Marke** zu überbieten?

Wertung:

Leider falsch!
Die Gleichung deiner Geraden lautet:
y = 0,6x - 1
Punktestand: 0 bei 2 Aufgaben

Mathematik

(c) Andreas Meier, Sophie-Scholl-Realschule Weiden i.d.OPf.

Punkte in Highscore-Liste eintragen

Zeichnung prüfen | Neue Aufgabe | g einzeichnen | g löschen

Anmerkung zu Arbeitsblatt 3:
Das Zeichnen einer Geraden erfolgt mittels des auf der y-Achse beweglichen Punktes A und des frei im Zeichenfeld beweglichen Punktes B. Wieder haben die Schüler die Möglichkeit, sich die richtige Gerade einzeichnen zu lassen. So wird z.B. in der obigen Darstellung deutlich, dass zwar der y-Achsenabschnitt richtig gezeichnet wurde, die Steigung jedoch falsch angetragen wurde. Das „bemaßte" Steigungsdreieck gibt zudem Aufschluss, wie die Steigung angetragen werden könnte.

Notizen:

Die Bedeutung von m und t in der Normalform der Geradengleichung y = mx + t kann ferner noch an zwei weiteren interaktiven dynamischen Übungen vertieft werden

Arbeitsblatt 4: http://www.realmath.de/Neues/Klasse8/linearefunktion/findeg.html

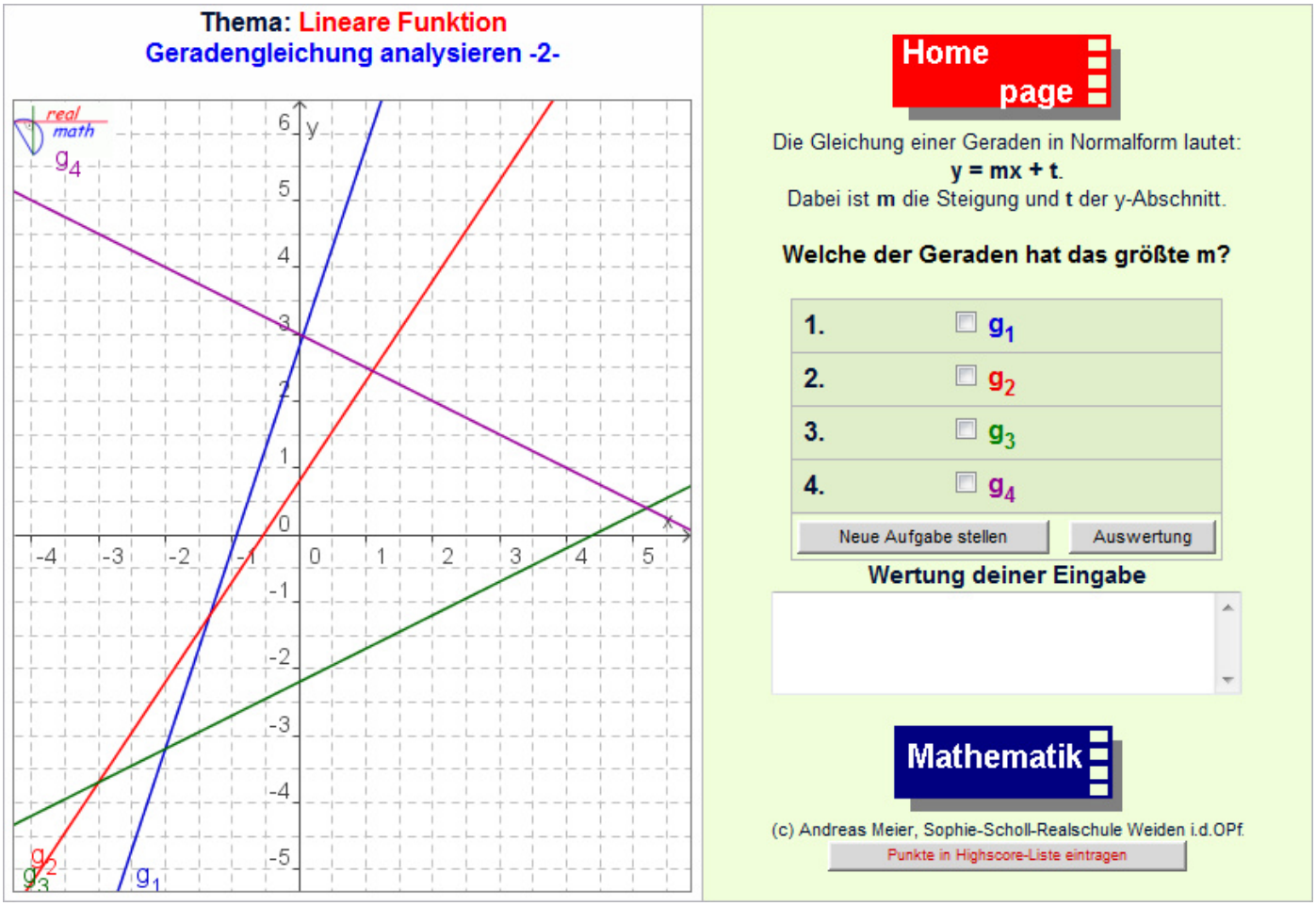

Anhand von vier gezeichneten Geraden sollen die Schüler, jeweils die Geraden mit dem größten oder kleinsten m bzw. t angeben.

Arbeitsblatt 5: http://www.realmath.de/Neues/Klasse8/linearefunktion/findemundt.html

Aufgabenidee.

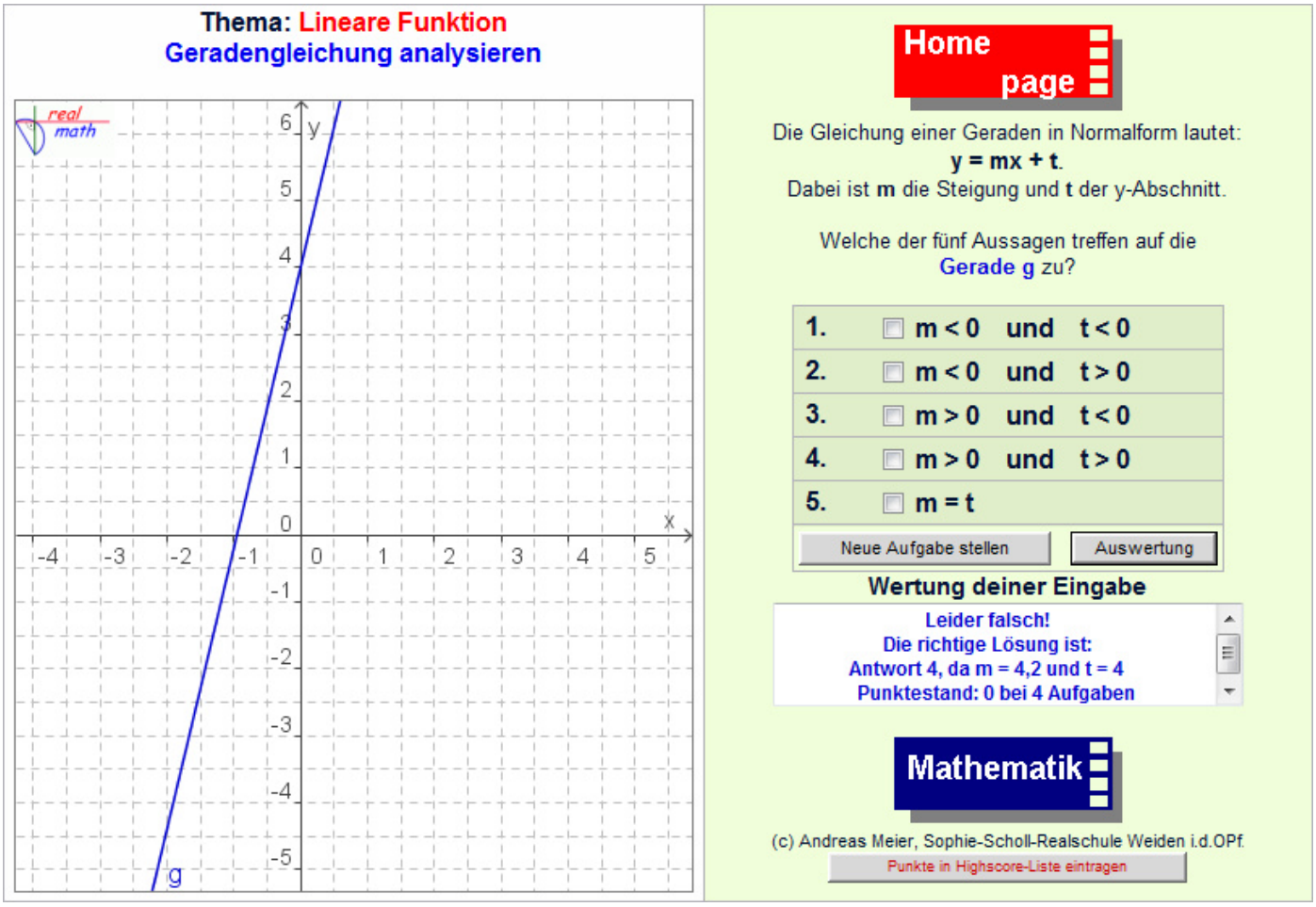

Gegeben ist eine beliebige Gerade g. Die Schüler sollen nun entscheiden, welches Vorzeichen m bzw. t haben.

<u>Unterrichtsbeispiel:</u> *Anwendungsaufgabe zum Thema Lineare Funktion*

<u>Unterrichtsziel:</u> *Schüler sollen die Verbindung zwischen einem Sachzusammenhang und einem gegebenen Graphen herstellen können*

<u>Grobe Skizze des durchgeführten Unterrichts</u>

Die Lehrkraft präsentiert den Sachverhalt mithilfe des Online-Arbeitsblattes per Beamer und gibt das Papierarbeitsblatt(**) an die Schüler aus. Diese sollen dann die zehn darauf formulierten Aufgaben ohne Verwendung des Computers in Einzelarbeit bearbeiten. Im Anschluss daran vergleichen sie mit ihrem jeweiligen Partner die gefundenen Ergebnisse, stellen Gemeinsamkeiten fest oder diskutieren unterschiedliche Standpunkte. Die Schüler rufen erst jetzt die entsprechende Webseite auf (siehe unten), bearbeiten die einzelnen Aufgaben und überprüfen so ihre bisherigen Ergebnisse. Dabei kann es durchaus sein, dass sie ihre Lösungen neu überdenken müssen. Der Computer dient hier als Kontrollinstrument, das zu weiterer Diskussion des Sachverhalts anregen kann.

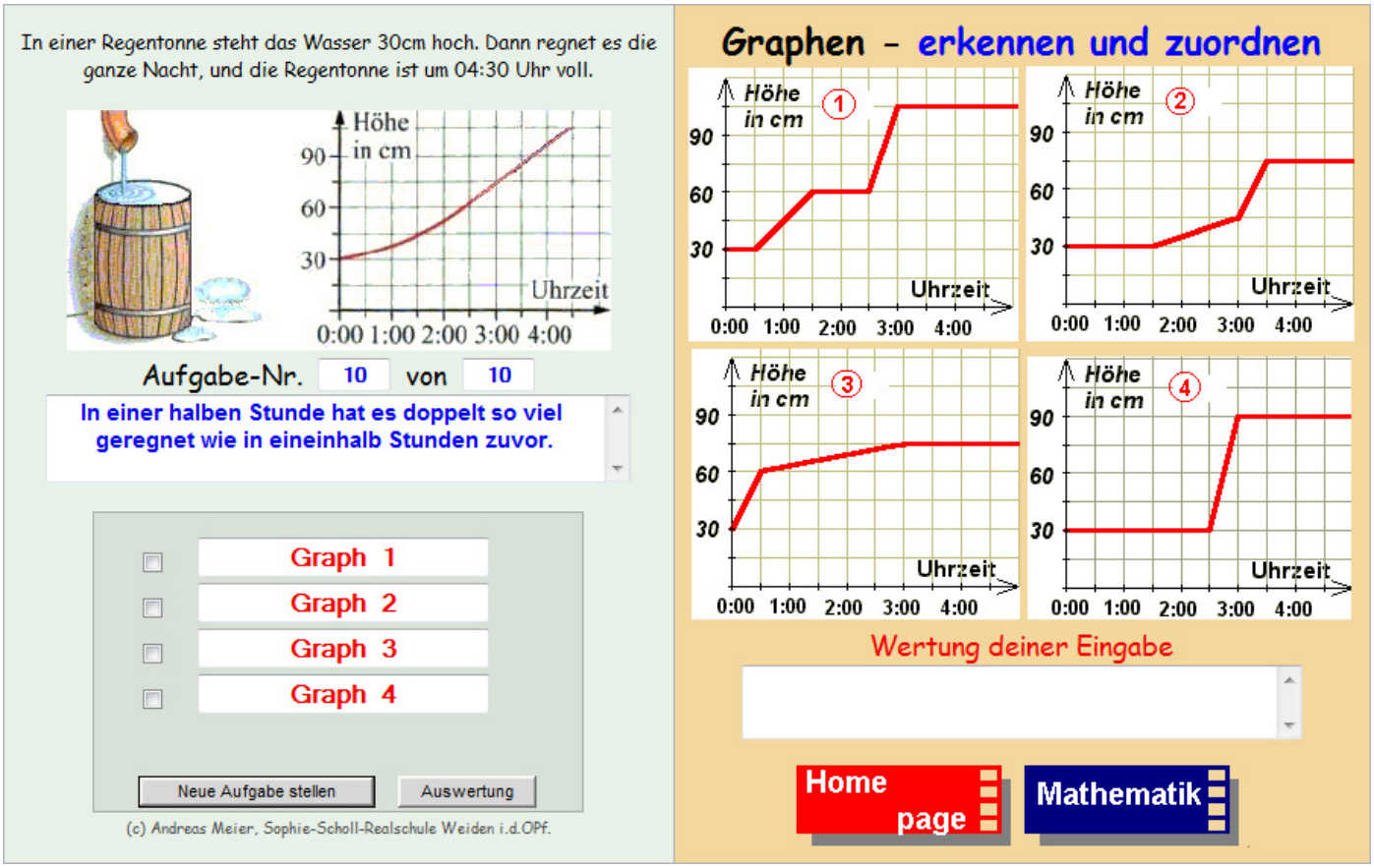

Arbeitsblatt 1: http://www.realmath.de/Neues/Klasse8/linfkt/regentonne.html

Anschließend sollen die Schüler selbst in Partnerarbeit Texte zu bestehenden Graphen sowie eigene Graphen und dazugehörige Texte verfassen(**). Um eine sich anschließende Diskussion im Klassenverband anschaulich zu gestalten, sollte die Lehrkraft Folien mit den Aufgaben an die einzelnen Teams ausgeben. Die OHP-Folien dienen dazu, dass einige der Schülerinnen und Schüler ihre Ergebnisse zum Regentonnen-Arbeitsblatt für alle sichtbar präsentieren können. Anhand dieser Folien kann eine fundierte Bewertung der Ergebnisse durch die Mitschüler erfolgen.

(**) Alle angesprochenen Arbeitsblätter finden sich wieder als Download auf lehrer-online.de unter der Adresse: *http://www.lehrer-online.de/lineare-funktionen.php*

Notizen:

Im weiteren Unterrichtsverlauf kann sich eine zweite Übung anschließen.

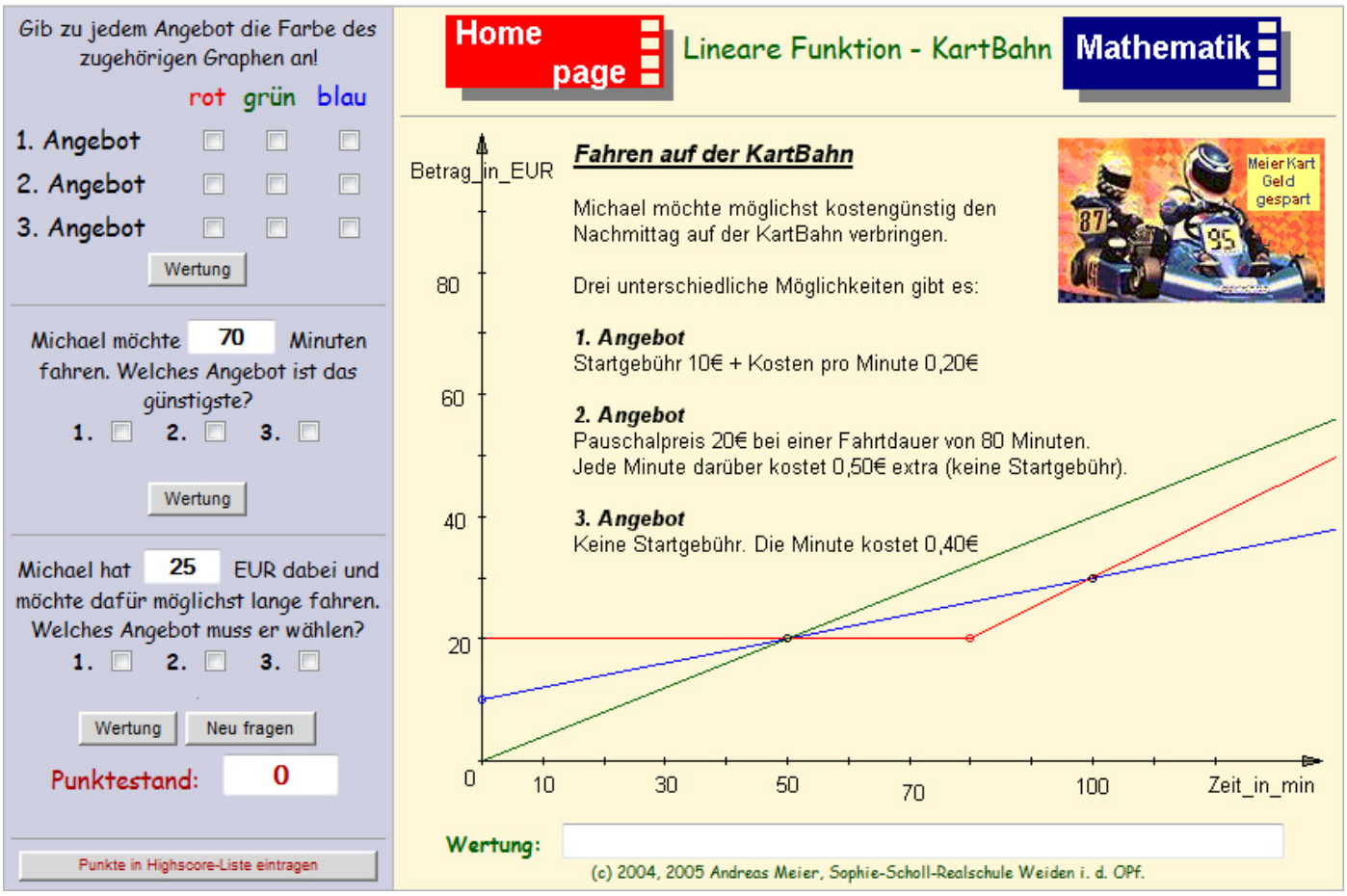

Arbeitsblatt 2: http://www.realmath.de/Neues/Klasse8/kartbahn.html

Anmerkung zu Arbeitsblatt 2:
Zuerst sollen die Schüler das jeweilige Angebot den Farben der dargestellten Geraden zuordnen und anschließend unterschiedliche Aufgaben bearbeiten. Eine mögliche Aufgabenstellung als Hausaufgabe findet sich wieder auf lehrer-online.de unter der angegebenen Adresse(**).

Notizen:

Thema: *Terme*

Unterrichtsbeispiel: *Übungen zur Addition und Subtraktion von Summentermen*

Unterrichtsziel: *Vertiefung der Kenntnisse zur Addition und Subtraktion von Summentermen*

Grobe Skizze des durchgeführten Unterrichts

Im Folgenden werden unterschiedliche Übungen vorgestellt, die zur inneren Differenzierung eingesetzt werden können. Am Anfang steht eine Qualifikationsrunde. Nur wer im Folgenden 405 Punkte erzielt, kommt eine Runde weiter.

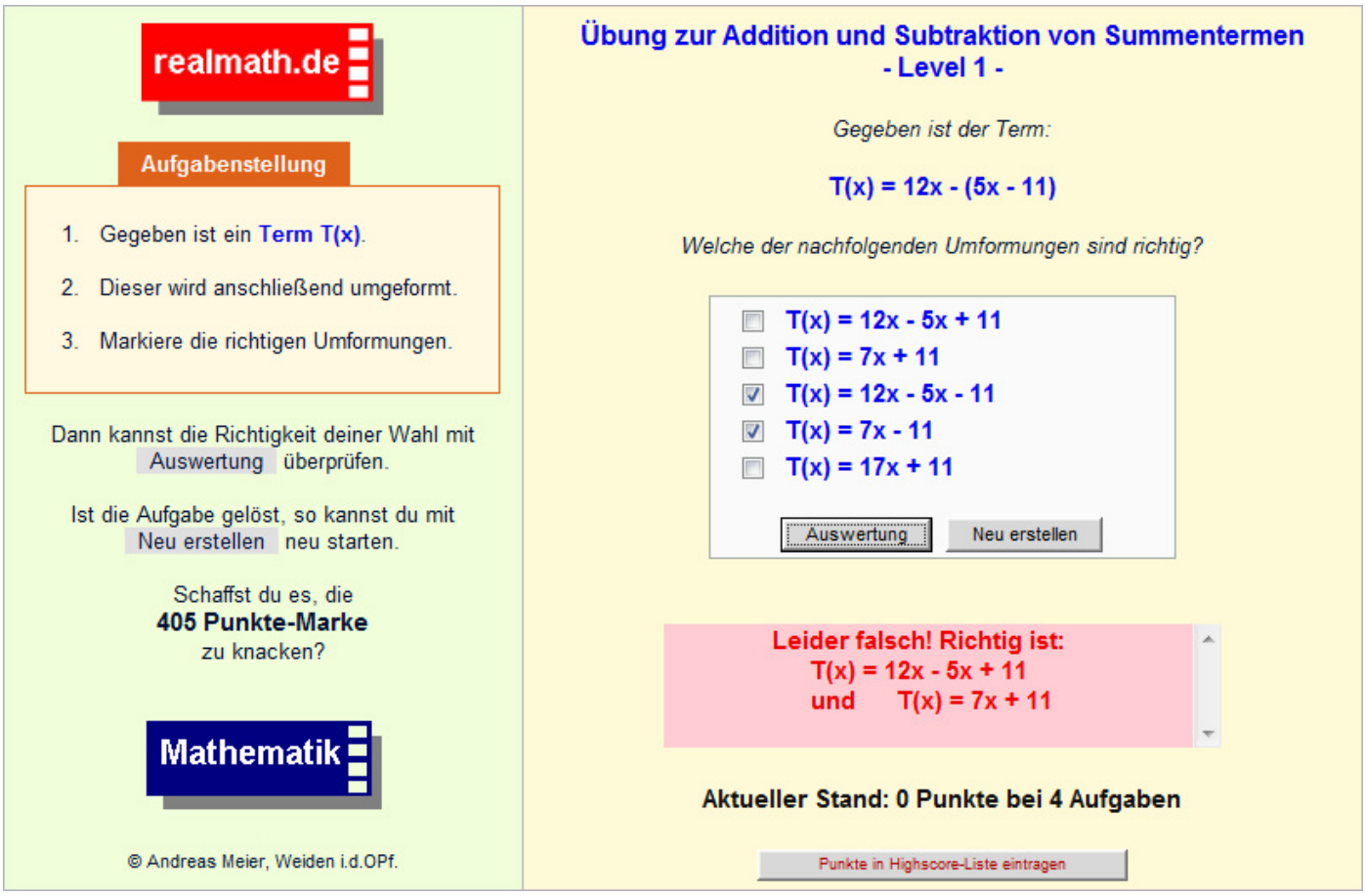

Arbeitsblatt 1: http://realmath.de/Neues/Klasse8/summenterme/addundsub01.html

In der zweiten Runde warten Aufgaben zur Addition und Subtraktion ohne vorgegebene Lösungen:

Arbeitsblatt 2: http://www.realmath.de/Neues/Klasse8/terme/suterm01.html
Arbeitsblatt 3: http://www.realmath.de/Neues/Klasse8/terme/suterm02.html

Home page

Auf dieser Seite kannst du das
Addieren von zwei Summentermen
üben.

Dabei ist stets die Grundmenge $\mathbb{Q}$.

Nach deiner jeweiligen Umformung kannst du die Richtigkeit deiner Umformung mit einem Klick auf den Button
Umformung prüfen
überprüfen.

Neue Terme erstellen
neu starten.

Schaffst du es, die 199-Punkte-Marke zu knacken?

Mathematik

Thema: Terme
Addition von Summentermen - Level 1 -

Dabei sollst du in der 1. Zeile die Klammern auflösen und in der 2. Zeile die Terme zusammenfassen.

T(x) = (- 11 - 5x) + (- 15x - 8)
= - 11 - 5x - 15x - 8 (r)
= -10x - 19 (f)

Umformung prüfen | Neue Terme erstellen

Umformung in Zeile 1 richtig
Umformung in Zeile 2 falsch

Deine Punkte: 10 **bei** 3 **Aufgaben.**

Punkte in Highscore-Liste eintragen

(c) Andreas Meier, Sophie-Scholl-Realschule Weiden i.d.OPf.

Home page

Auf dieser Seite kannst du das
Subtrahieren von zwei Summentermen
üben.

Dabei ist stets die Grundmenge $\mathbb{Q}$.

Nach deiner jeweiligen Umformung kannst du die Richtigkeit deiner Umformung mit einem Klick auf den Button
Umformung prüfen
überprüfen.

Neue Terme erstellen
neu starten.

Schaffst du es, die 199-Punkte-Marke zu knacken?

Mathematik

Thema: Terme
Subtraktion von Summentermen - Level 1 -

Dabei sollst du in der 1. Zeile die Klammern auflösen und in der 2. Zeile die Terme zusammenfassen.

T(x) = (- 6 + 4x) - (10x + 8)
= - 6 + 4x - 10x - 8 (r)
= -14 - 6x (r)

Umformung prüfen | Neue Terme erstellen

Hervorragend!!
Alle Umformungen sind richtig.
Klicke auf >>Neue Terme erstellen<<

Deine Punkte: 20 **bei** 1 **Aufgaben.**

Punkte in Highscore-Liste eintragen

(c) Andreas Meier, Sophie-Scholl-Realschule Weiden i.d.OPf.

Anmerkung zu Arbeitsblatt 2 und 3:
Ein Hefteintrag ergibt sich aus den von den Schülern bearbeiteten Aufgaben. Sie werden aufgefordert, jede dritte richtig bearbeitete Aufgabe ins Heft einzutragen. Natürlich kann je nach Leistungsfähigkeit der jeweiligen Schüler auf den Einsatz der beiden Arbeitsblätter verzichten werden und sofort das nachfolgende Arbeitsblatt herangezogen werden. Hier werden abwechseln zwei oder drei Summenterme addiert bzw. subtrahiert.

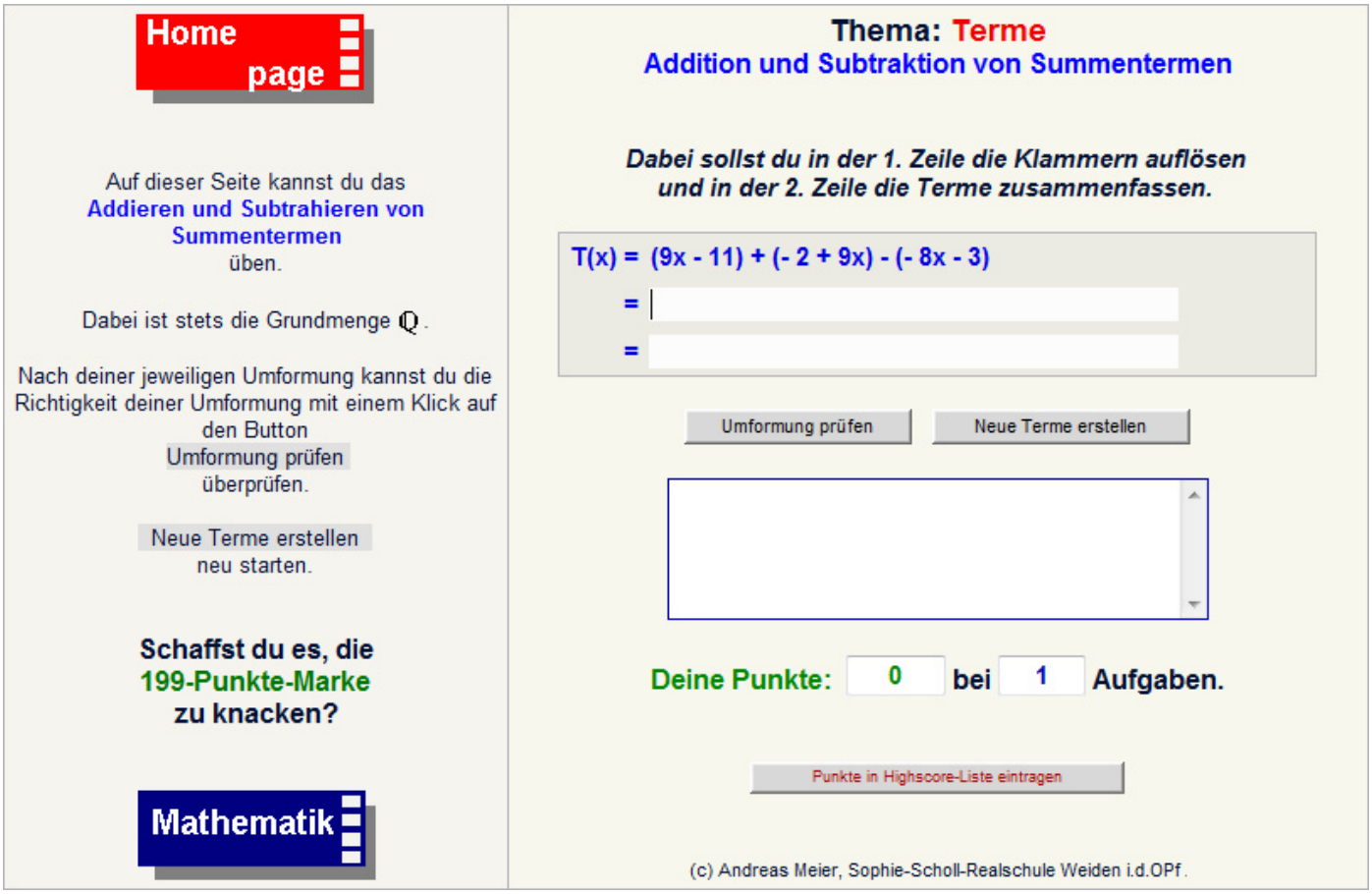

Arbeitsblatt 4: http://www.realmath.de/Neues/Klasse8/terme/suterm.html

Notizen:

Im Rahmen einer weiteren Differenzierung kann die abschließende Aufgabe verwendet werden. Dabei ist ein zweiter Summenterm zu ergänzen, so dass sich das angegebene Ergebnis ergibt.

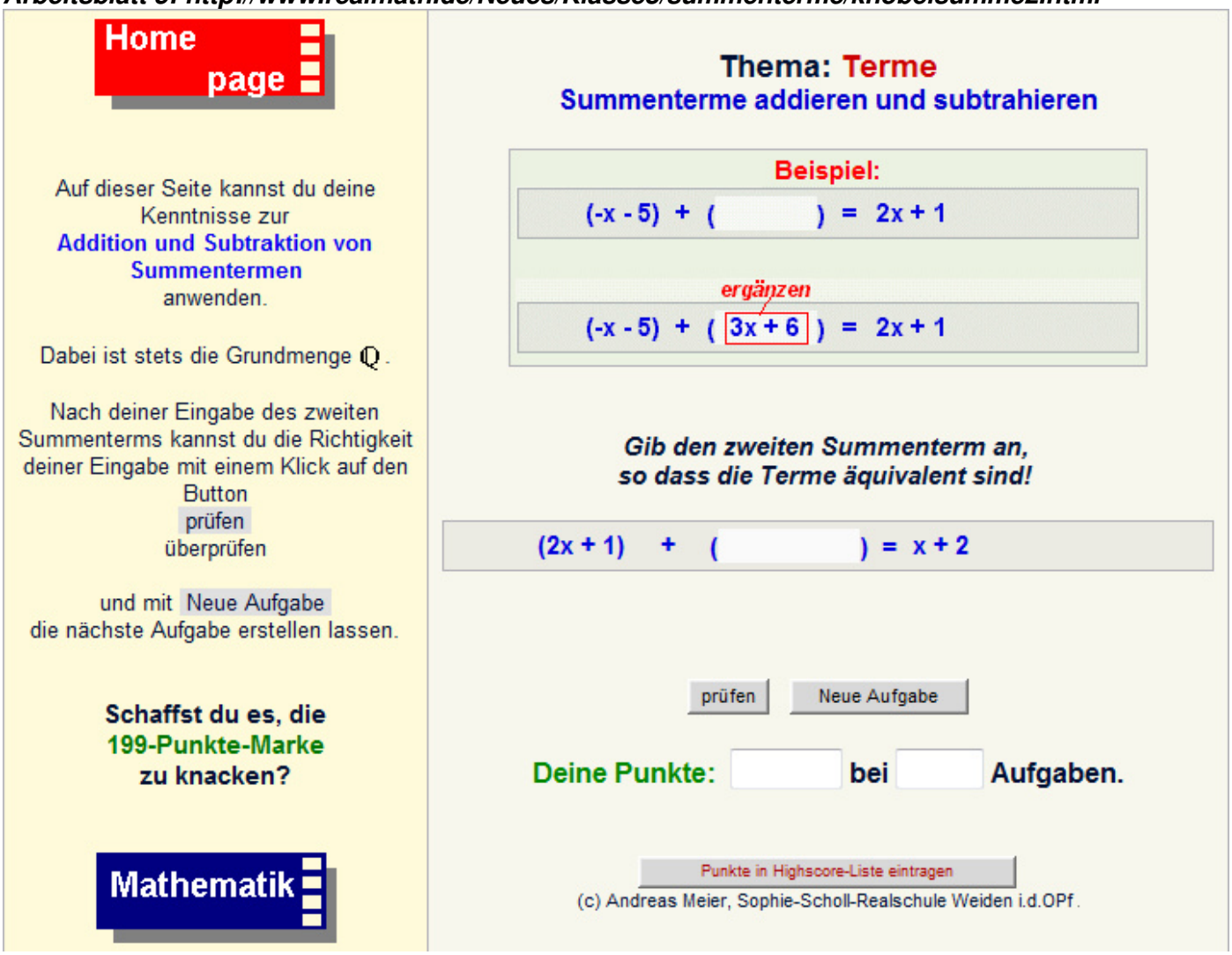

Arbeitsblatt 5: http://www.realmath.de/Neues/Klasse8/summenterme/knobelsumme2.html

Anmerkung zu Arbeitsblatt 5
Gibt der Schüler einen falschen Term ein, so wird in der Rückmeldung der richtige Term ausgegeben. So kann der Schüler seine Lösung mit der richtigen vergleichen und selbstständig seinen Fehler suchen.

Zusammenfassung und Hausaufgabenstellung:
Natürlich bieten sich hier Aufgaben aus den jeweiligen Schulbüchern als Hausaufgabe an. Um einen Bezug zur Unterrichtsstunde im Computerraum herzustellen, steht ein vorbereitetes Arbeitsblatt auf der zugehörigen Lehrerseite auf realmath.de bereit.
Link: *http://www.realmath.de/lehrer/klasse8neu/addsumterm.html*
Dies kann jedoch auch als Hefteintrag im Rahmen einer abschließenden Lernzielkontrolle eingesetzt oder als Einstieg in die Aufgabenbearbeitung verwendet werden.

Zur Vertiefung der Addition und Subtraktion von Summentermen können in einer weitern Unterrichtsstunde zusätzlich vier Aufgabe verwendet werden, die Zahlenmauern beinhalten.

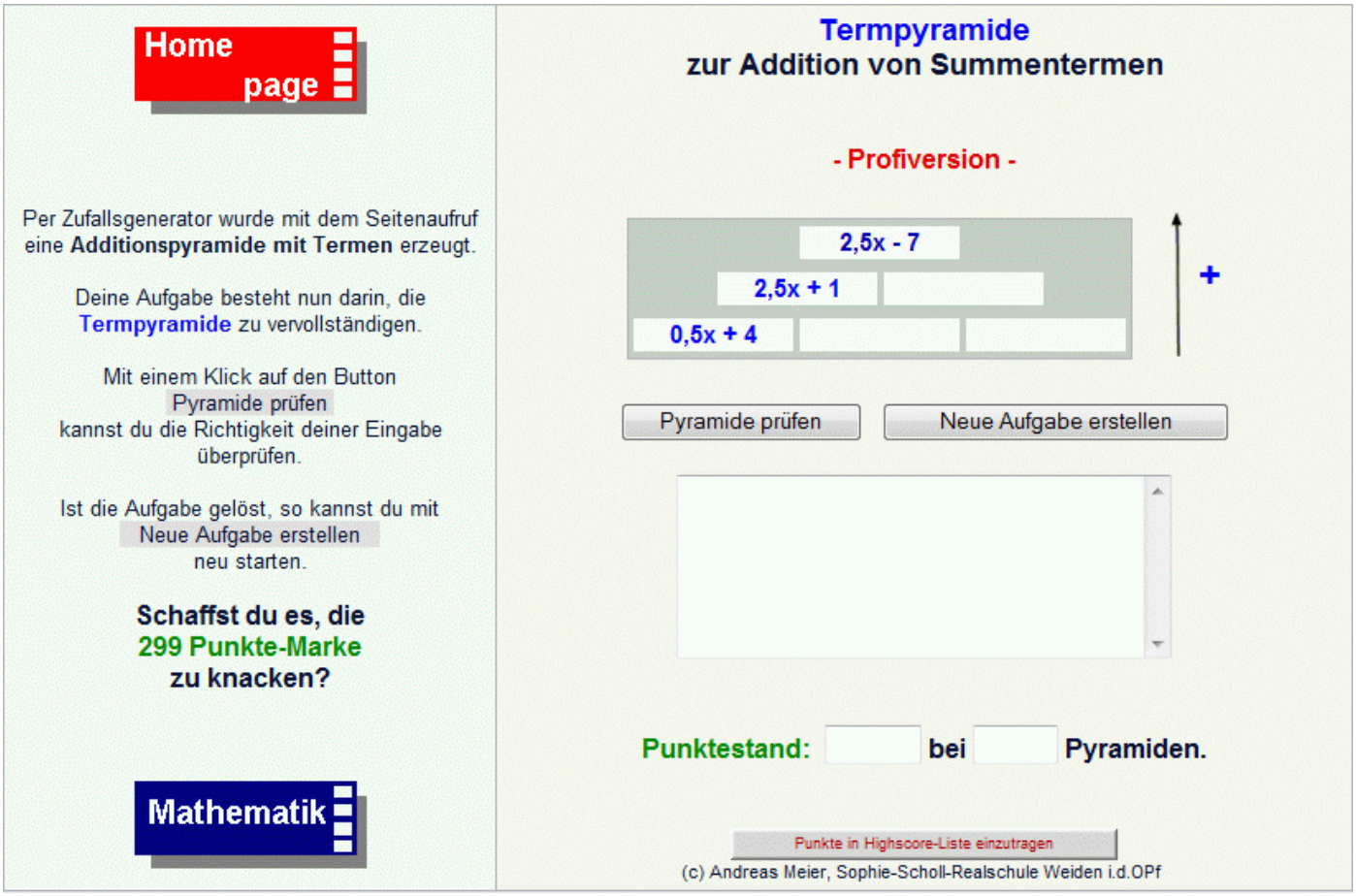

Arbeitsblatt 6: http://www.realmath.de/Neues/Klasse8/summenterme/pyramidesumprofi2.html

Anmerkung zu Arbeitsblatt 6

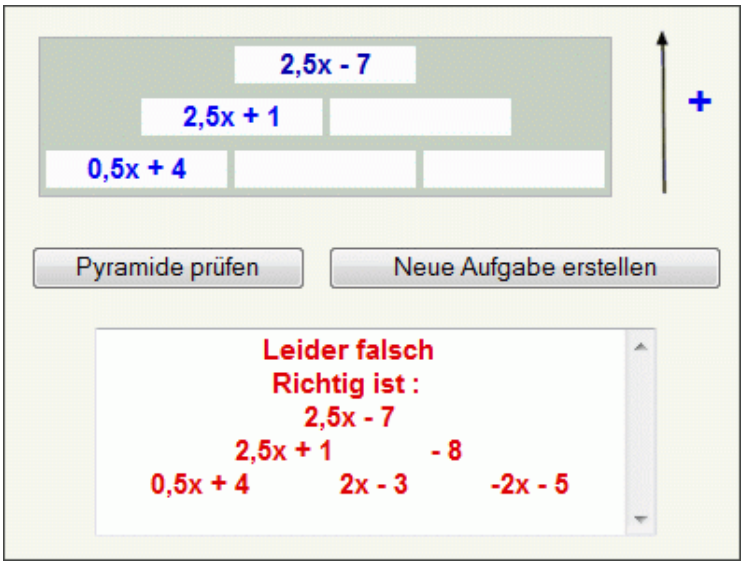

Bei fehlerhaften Eingaben wird in der Rückmeldung wieder die Lösung ausgegeben. Dies ermöglicht eine eigenständige Fehleranalyse durch die Schüler. Die Lehrkraft muss erst dann unterstützend eingreifen, wenn die Schülerinnen und Schüler keine eigenständige Fehleranalyse betreiben können.

Das zugehörige Lehrermaterial mit pdf-Arbeitsblatt findet sich auf den Lehrerseiten. Hier der Link: *http://www.realmath.de/lehrer/klasse8neu/addsumtermpyr.html*

Thema: *Prozentbegriff festigen*

Unterrichtsbeispiel: *Anschauliche Verbindung von Bruch- und Prozentdarstellung*

Unterrichtsziel: *Schüler erkennen den Zusammenhang unterschiedlicher Darstellungen und vertiefen dadurch den Prozentbegriff*

Grobe Skizze des durchgeführten Unterrichts

In Einzel- oder Partnerarbeit kann dann das nachfolgende interaktive dynamische Arbeitsblatt bearbeitet werden. Dabei werden die Prozentschreibweise, die Bruchschreibweise und die Darstellung von Bruch- und Prozentschreibweise als teilweise gefärbte Rechtecks- und Kreisflächen anschaulich miteinander verbunden.

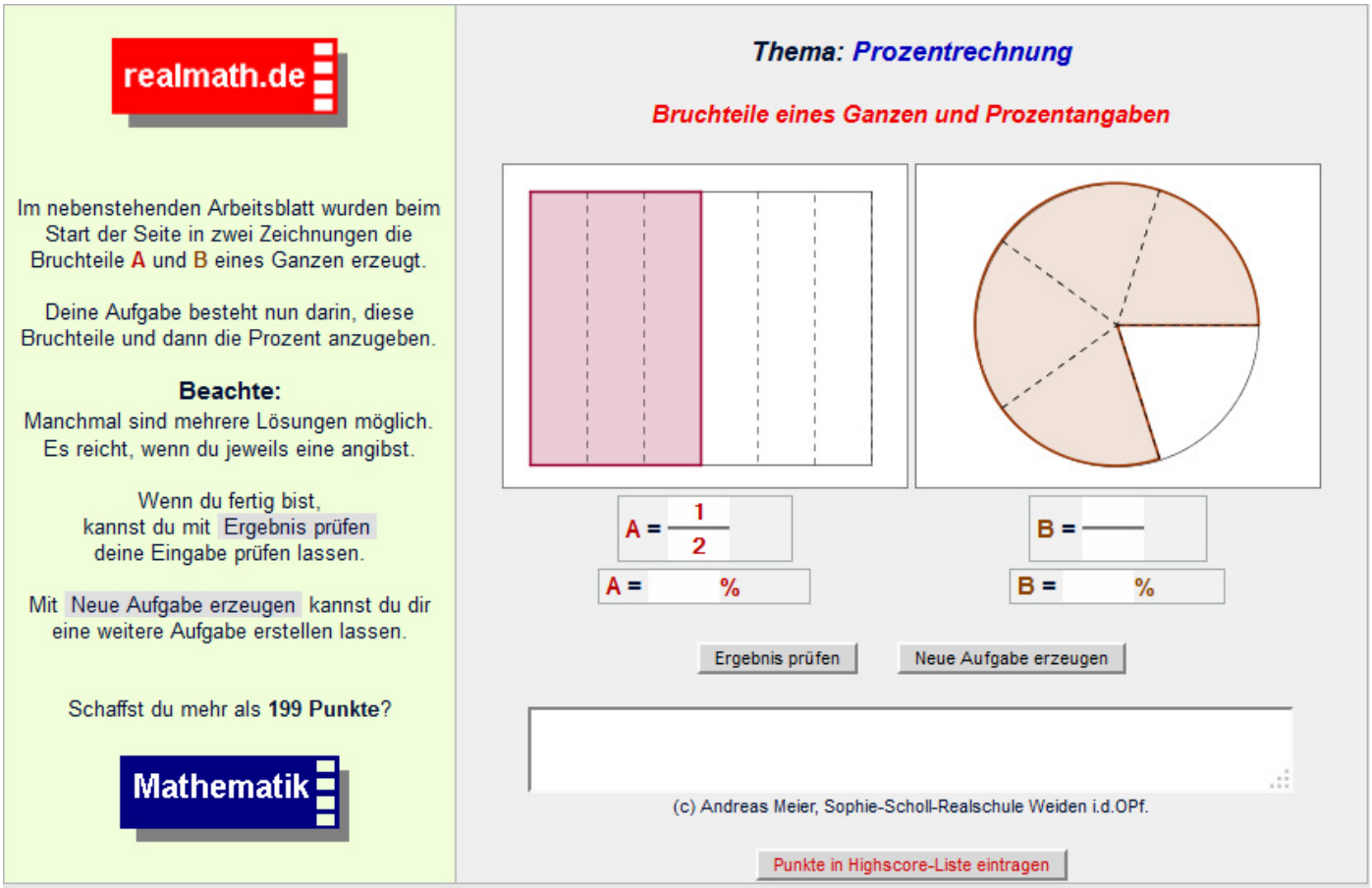

Arbeitsblatt 1: http://realmath.de/Neues/Klasse6/prozentrechnung/prozentteilkreis.html

In einem weiteren Schritt können nun die Darstellung von Prozentschreibweise, Streifendiagramm und Kreissektordarstellung verbunden werden. Dabei wird auch hier die Bruchdarstellung visuell mit eingebaut.

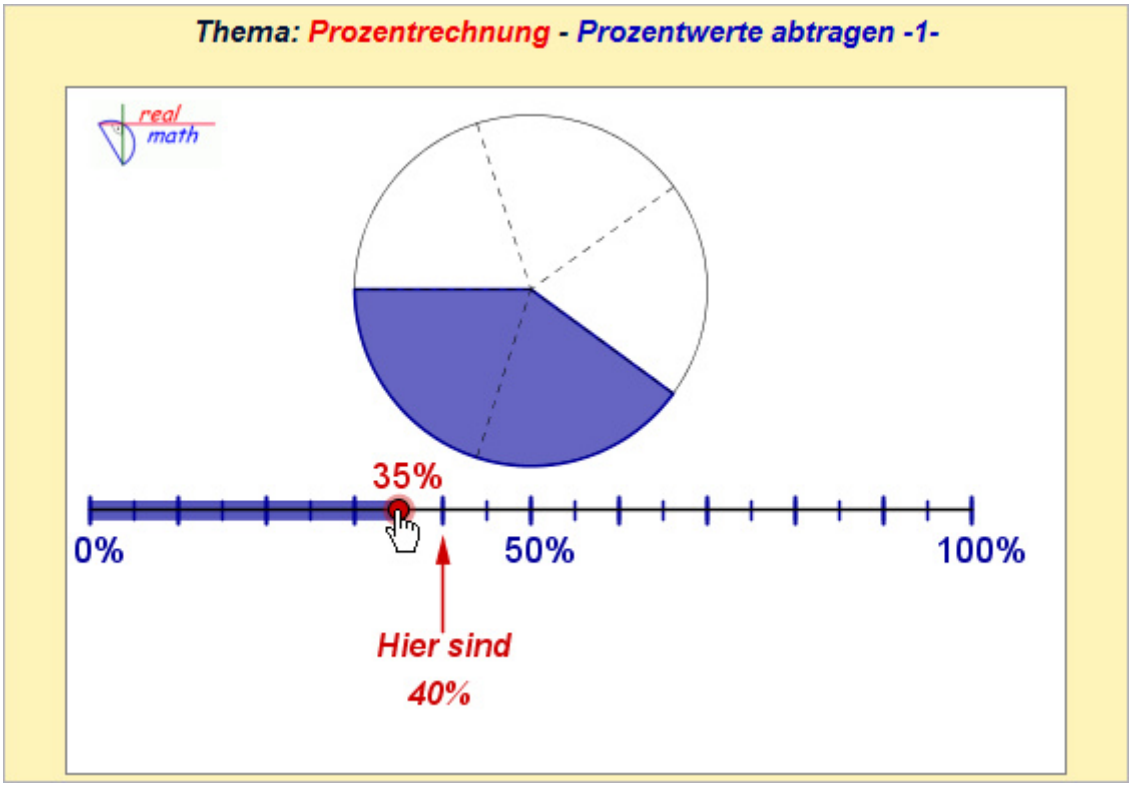

Arbeitsblatt 2: http://realmath.de/Neues/Klasse6/prozentrechnung/prozentkreis.html

Als mögliche unterrichtliche Differenzierungen kann ein Arbeitsblatt verwendet werden, bei dem die rote Prozentzahl nicht angezeigt wird. Vergleiche hierzu:
http://realmath.de/Neues/Klasse6/prozentrechnung/prozentkreis01.html
Oder es kann ein Arbeitsblatt verwendet werden, bei dem die graue Bruchunterteilung weggelassen wird.

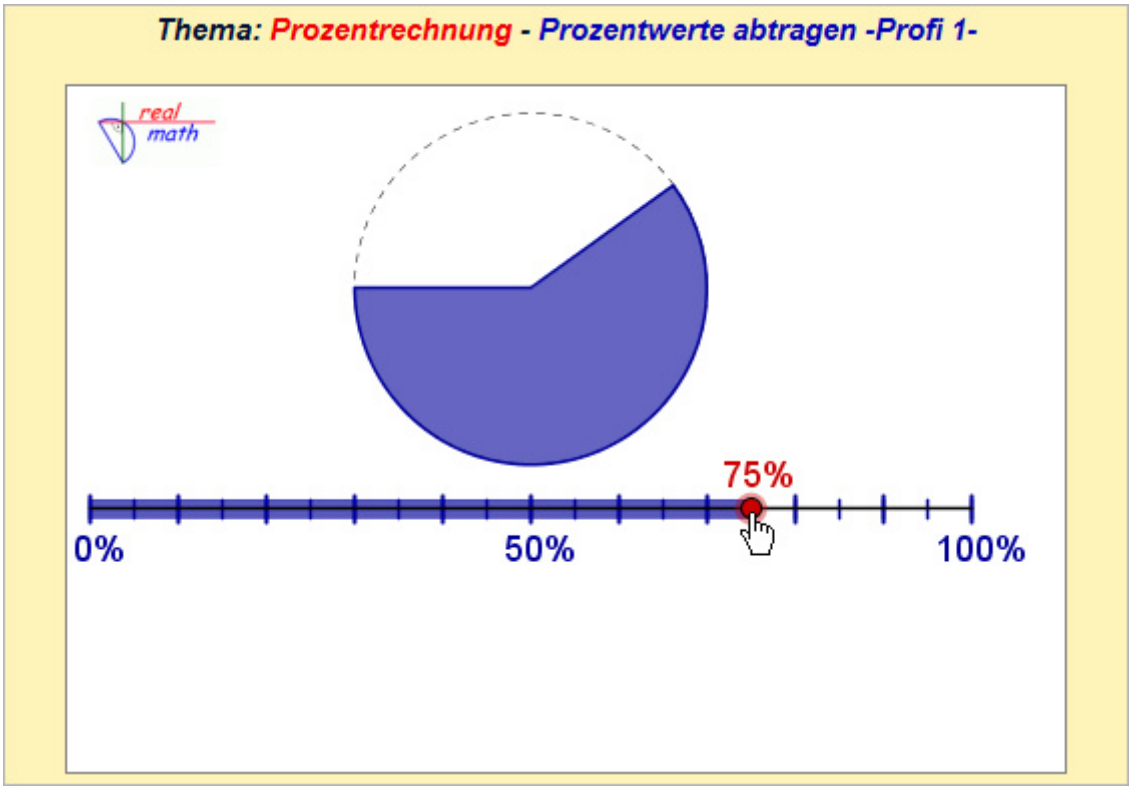

Arbeitsblatt 3: http://realmath.de/Neues/Klasse6/prozentrechnung/prozentkreis02.html

Eine weitere Variation stellt das nachfolgende Arbeitsblatt dar, bei dem die Schüler die bisher erworbenen Kenntnisse auf eine Schätzaufgabe anwenden können.

Arbeitsblatt 4: http://realmath.de/Neues/Klasse6/prozentrechnung/prozentkreis02.html

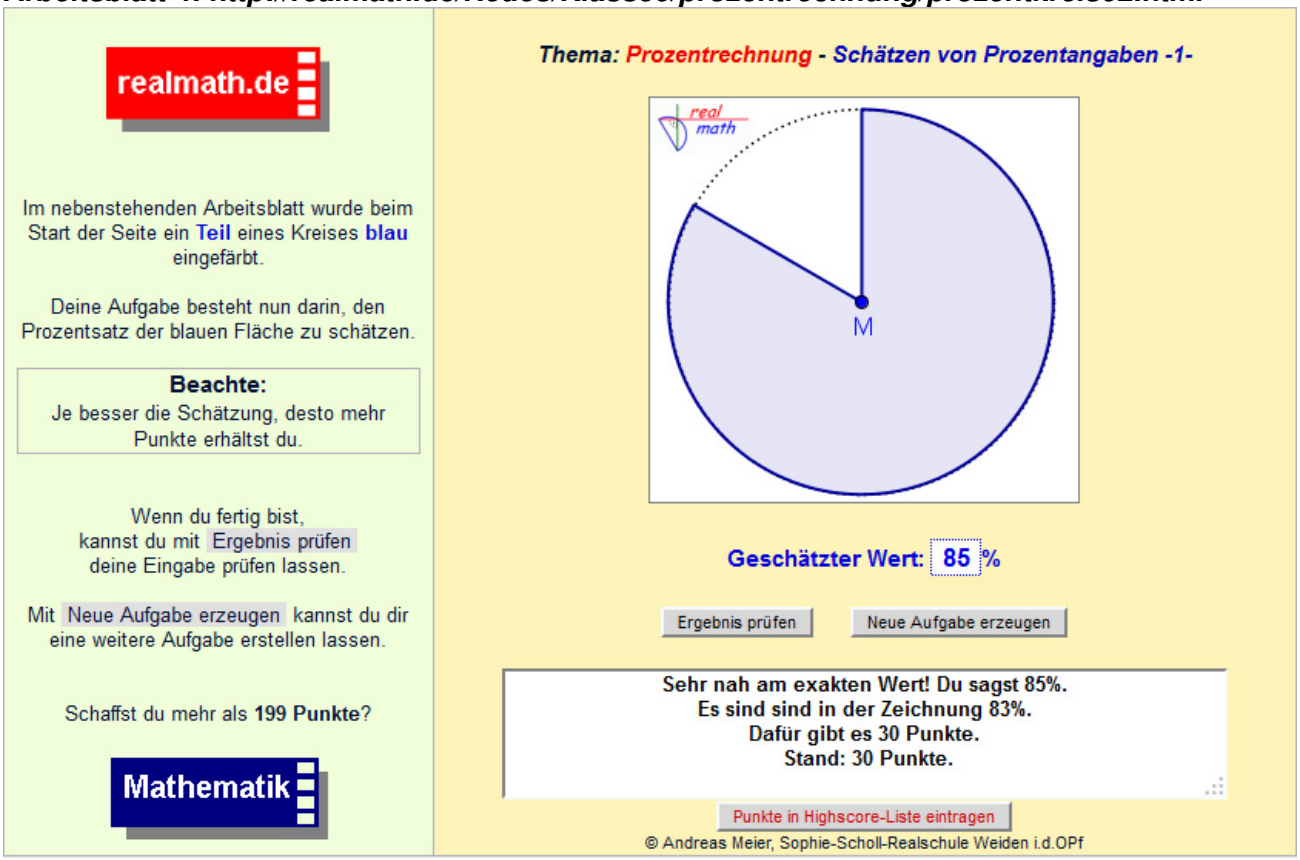

Arbeitsblatt 5: http://www.realmath.de/Neues/Klasse6/prozentneu/prozentundbruch.html

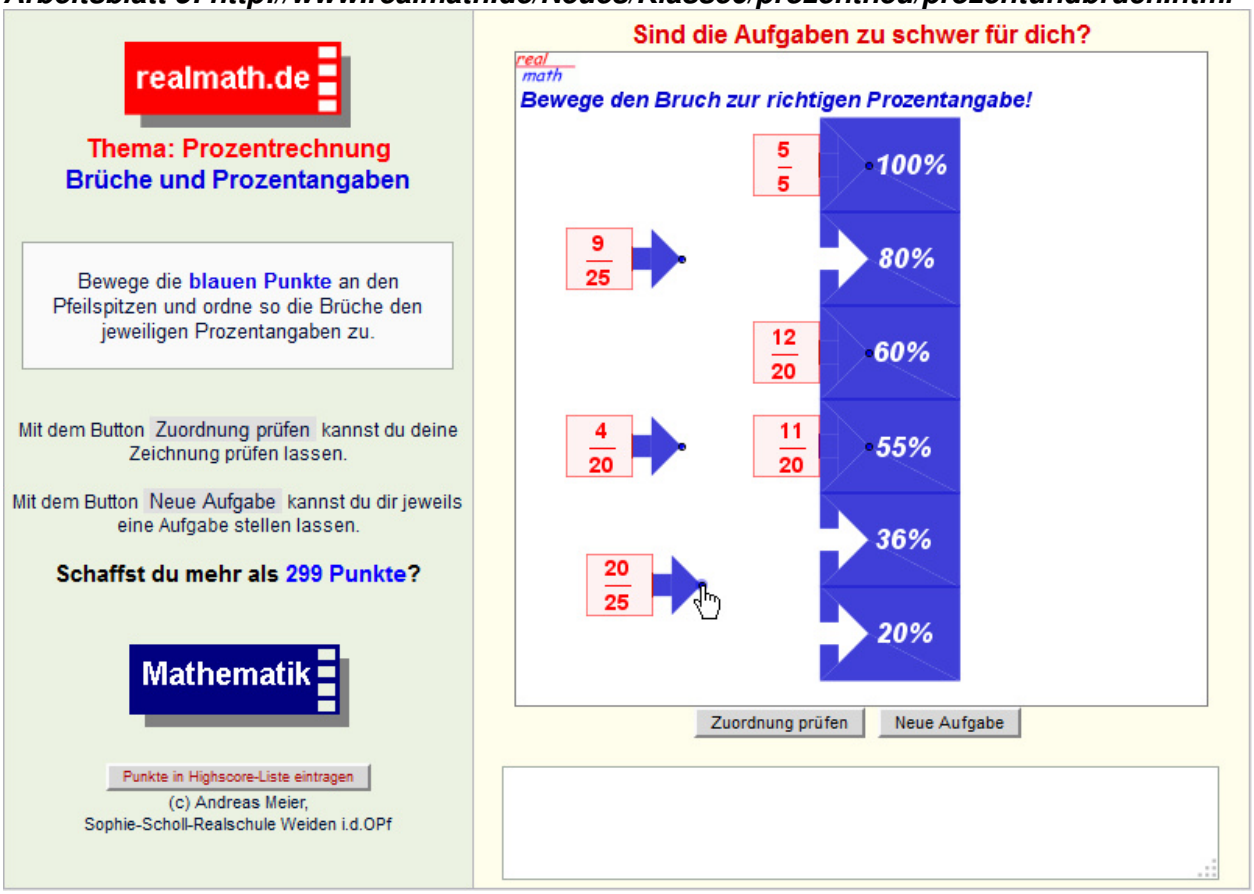

Thema: *Prozentrechnung*

Unterrichtsbeispiel: *Lösungsverfahren rund um die Prozentrechnung*

Unterrichtsziel: *Schüler erkennen, dass es verschiedene Lösungswege gibt und finden ihren eigenen Weg*

Grobe Skizze eines Unterrichts

1. Begriffe der Prozentrechnung erkennen und zuordnen.

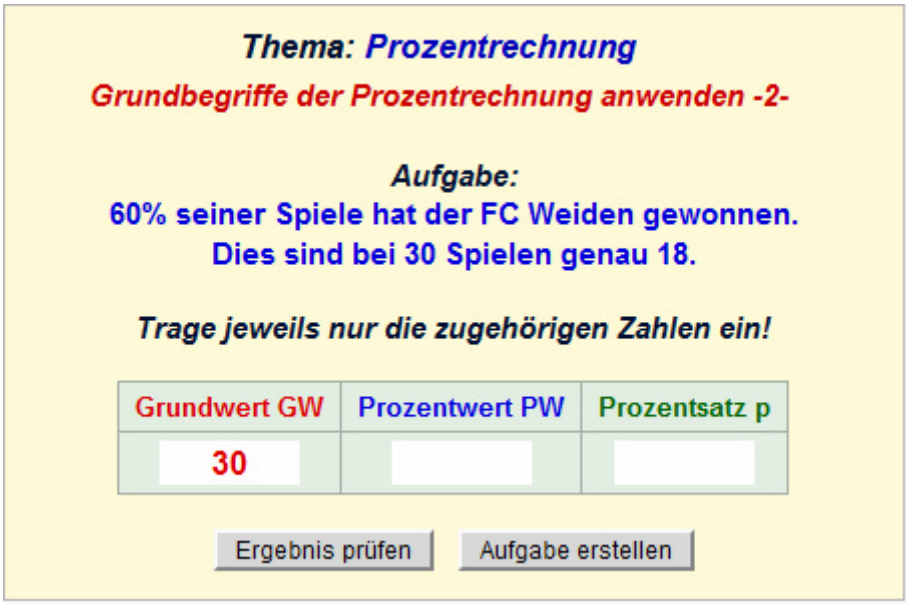

Arbeitsblatt 1: http://realmath.de/Neues/Klasse6/prozentrechnung/grundbegriffevar.html

2. Berechnen mit Hilfe des Dreisatzes

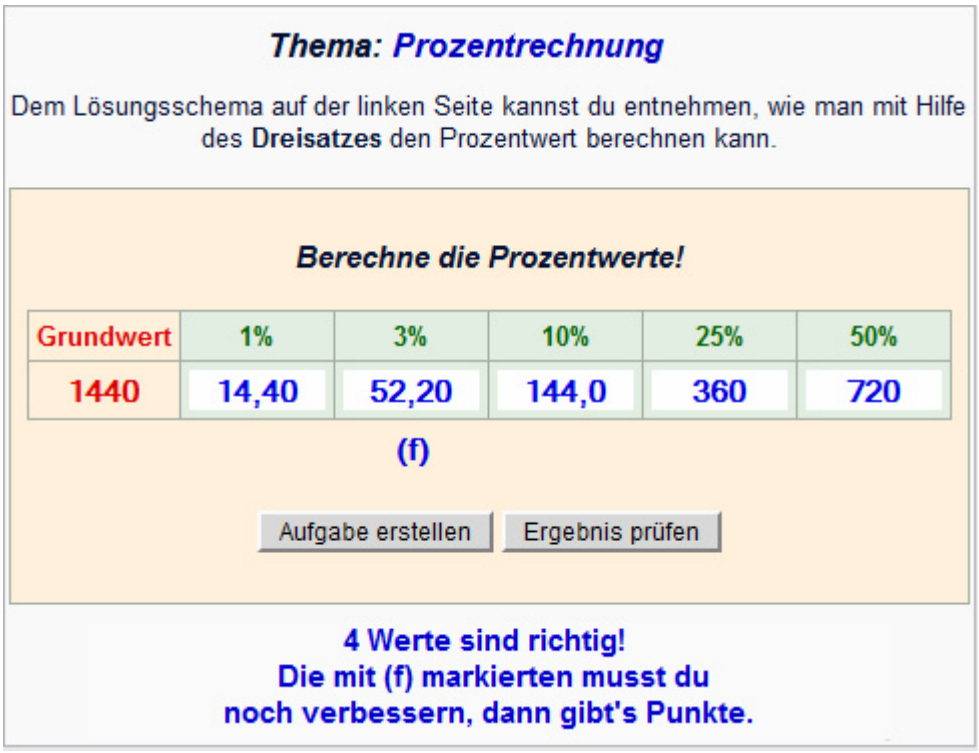

Arbeitsblatt 2: http://realmath.de/Neues/Klasse6/prozentrechnung/prozentwert.html

Arbeitsblatt 3: http://realmath.de/Neues/Klasse6/prozentrechnung/grundwert.html

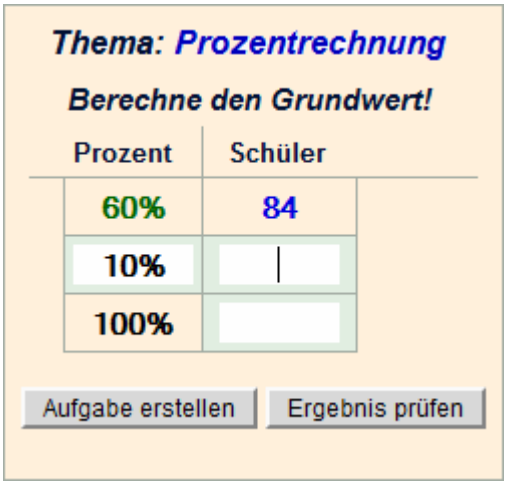

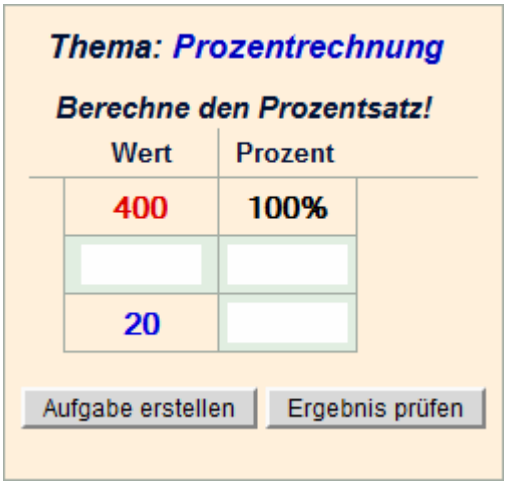

Arbeitsblatt 4: http://realmath.de/Neues/Klasse6/prozentrechnung/prozentsatz.html

3. Berechnen mit Hilfe von Formeln

Arbeitsblatt 5: http://realmath.de/Neues/Klasse6/prozent/prozentrechvar.html

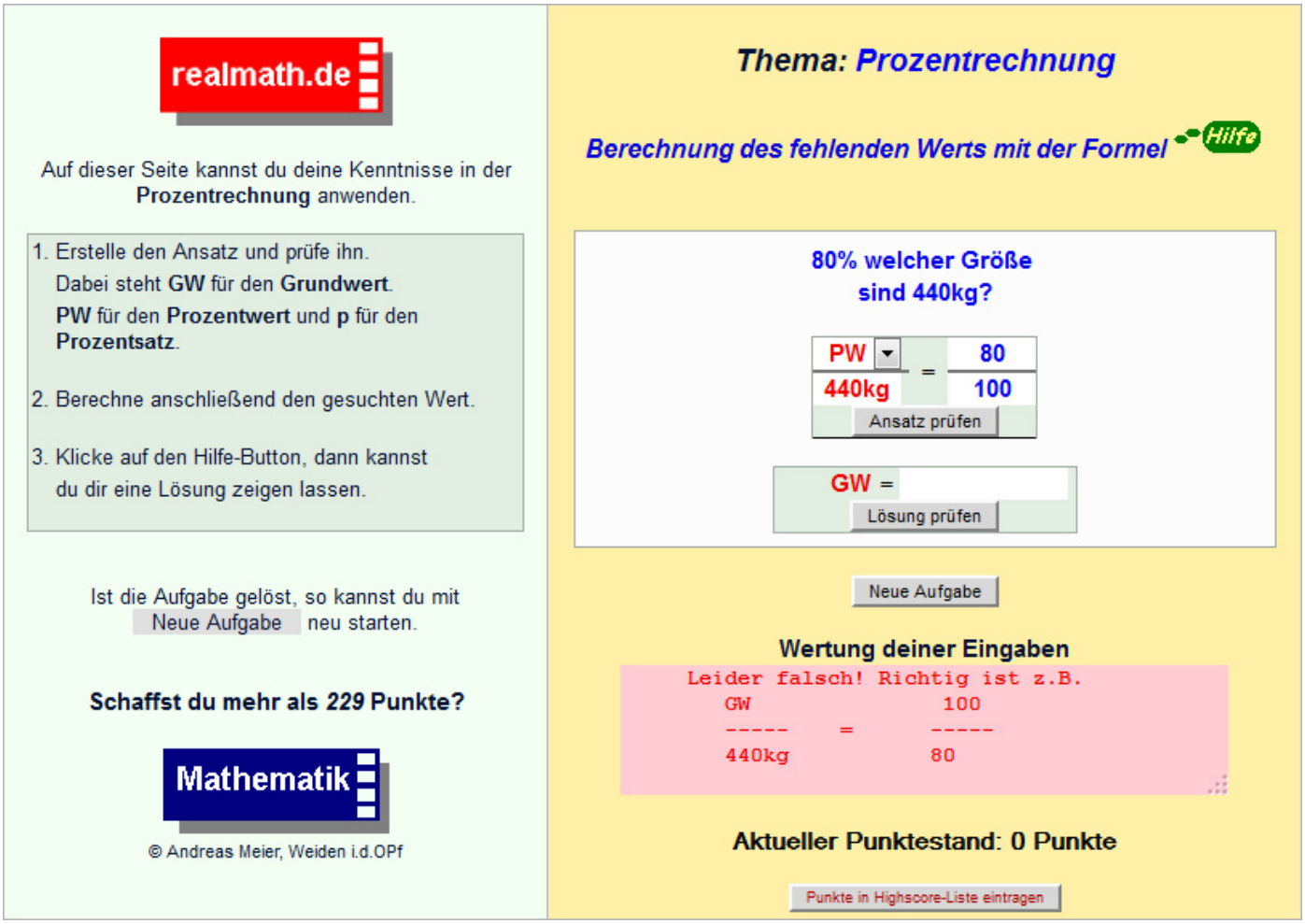

Arbeitsblatt 6: http://realmath.de/Neues/Klasse6/prozentneu/formelprozentvar.html

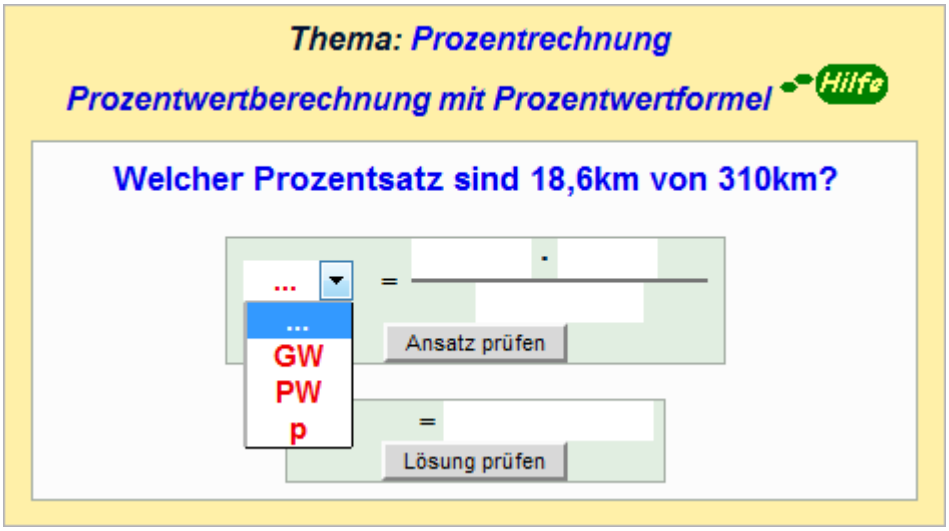

Beispiel: Textaufgaben lösen

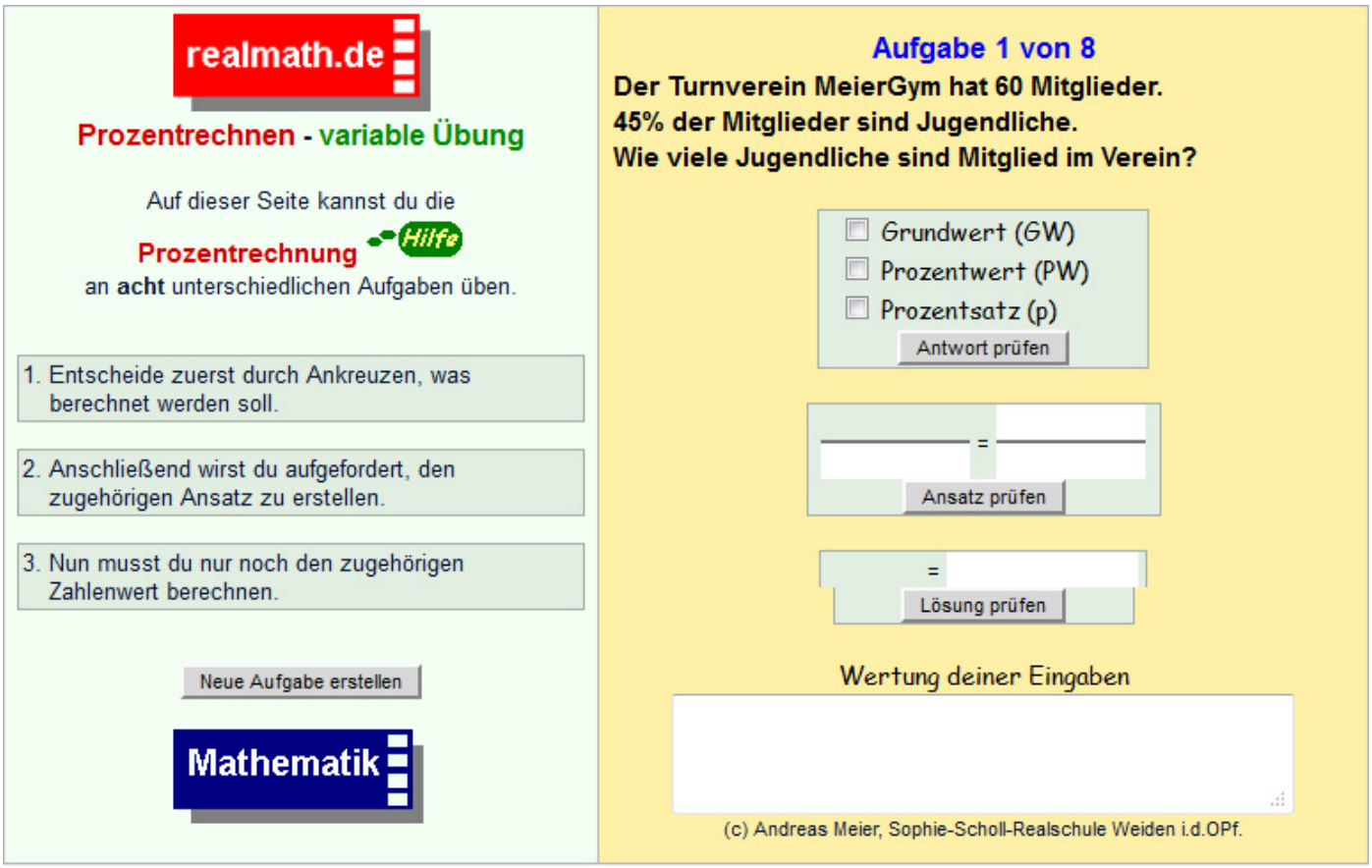

Arbeitsblatt 7: http://realmath.de/Neues/Klasse6/prozent/prozentuebung.html

Thema: *Prozentrechnung anwenden*

Unterrichtsbeispiel: *Graphische Darstellungen erstellen*

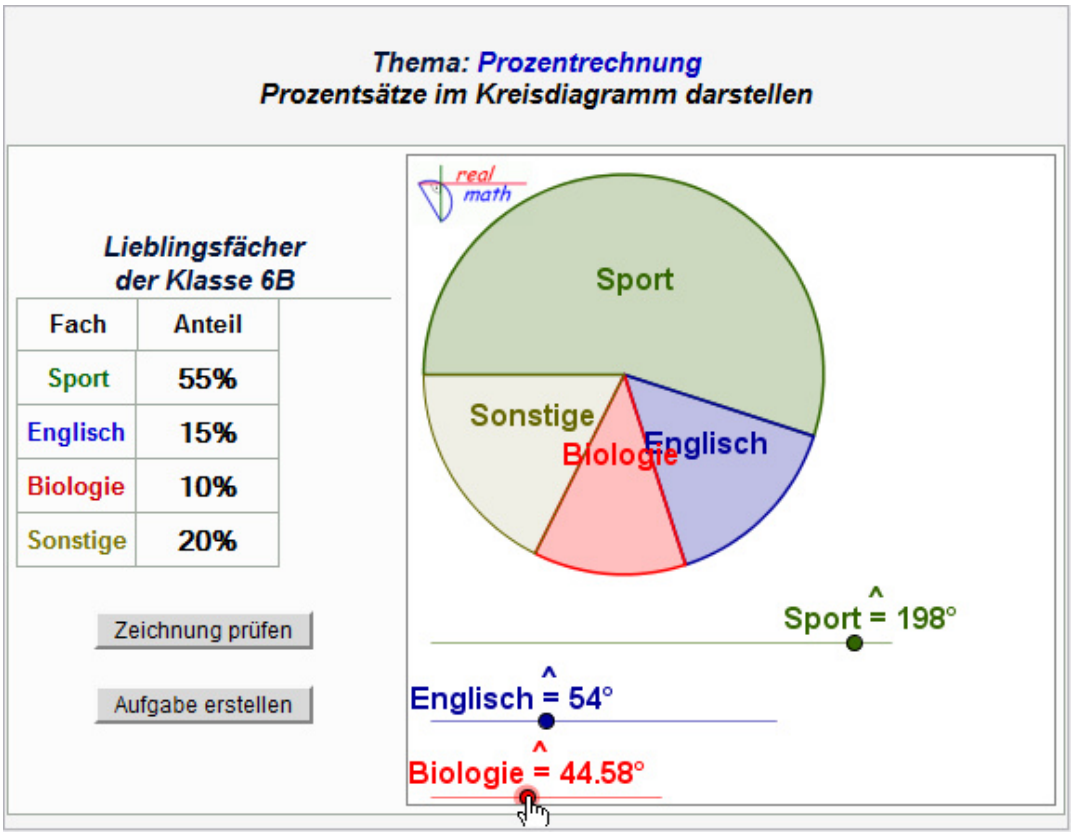

Arbeitsblatt 1: http://realmath.de/Neues/Klasse6/prozentrechnung/kreisdiagramm.html

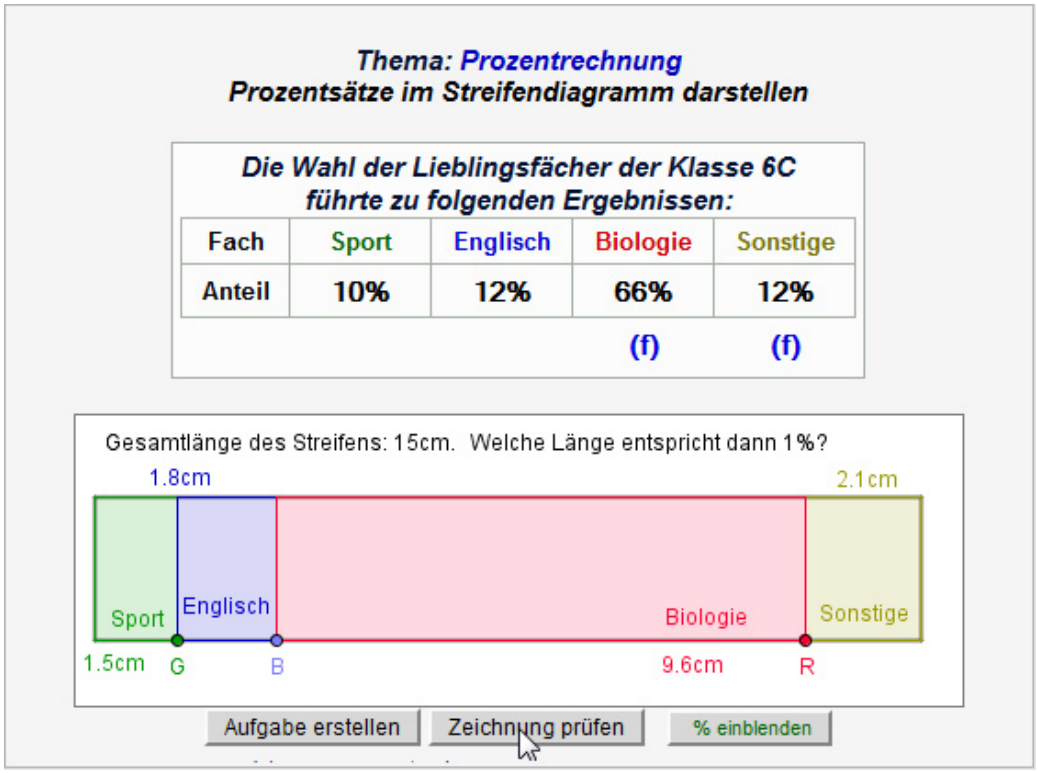

Arbeitsblatt 2: http://realmath.de/Neues/Klasse6/prozentrechnung/streifendiagramm.html

Thema: *Prozentrechnung anwenden*

Unterrichtsbeispiel: *Rechnungen vervollständigen*

Hier finden sich auf realmath.de zwölf verschiedene Arbeitsblätter, die im Rahmen einer unterrichtlichen Differenzierung verwendet werden können, da sich die Übungen im Schwierigkeitsgrad unterscheiden.

Arbeitsblatt 1: http://realmath.de/Neues/Klasse7/prozent/prozent00.html

Rechnung -Spezialausgabe für Profi-
EISEN - MEIER, Eisenwaren aller Art

Kunde: **Seppl&Omi**		Datum: **13.8. 2013**
Kuchenform Gusseisen		€
Ofenplatte oval&rund		**211,79 €**
	Zwischensumme	€
15	% Rabatt	**90,00 €**
	Summe netto	€
20	% MwSt.	€
	Summe brutto	€

Rechnung erstellen Auswertung

Arbeitsblatt 2: http://www.realmath.de/Neues/Klasse7/prozent/prozent03.html

Rechnung -Typ 3-
EISEN - MEIER, Eisenwaren aller Art

Kunde: **Seppl&Omi**		Datum: **14.8. 2013**
Kuchenform Gusseisen		€
Ofenplatte oval&rund		**434,63 €**
	Zwischensumme	**900,00 €**
	% Rabatt	**180,00 €**
	Summe netto	€
	% MwSt.	**108,00 €**
	Summe brutto	€

Unterrichtsbeispiel: *Einführung der indirekten Proportionalität*

Unterrichtsziel: *SchülerInnen erarbeiten sich selbständig die Zusammenhänge der indirekten Proportionalität und wenden ihr Wissen auf Aufgaben an.*

Grobe Skizze des durchgeführten Unterrichts

1. ***Einsatz des dynamischen Arbeitsblatts***
   http://www.realmath.de/Neues/Klasse7/indprop/indirekteproportion.html

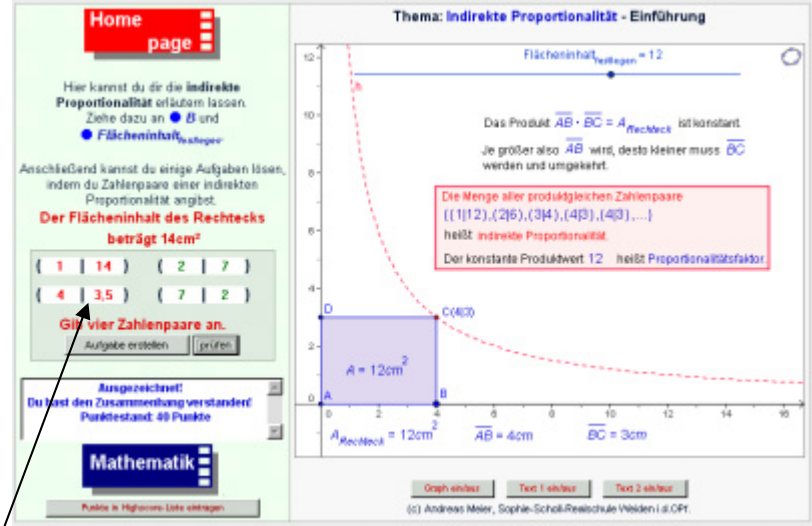

Der Lehrer zeigt anhand eines Beispiels die Funktionsweise des Arbeitsblatts.

Anschließend sollen die SchülerInnen verschiedene Rechtecke mit dem Flächeninhalt 12cm² erzeugen.

- Hinweis auf die Koordinaten des Punktes C.
- Deuten der Koordinaten.
- Ortslinie des Punktes C beschreiben
- Flächeninhalt auf 10cm² ändern
-

2. ***Zusammenfassung*** der Ergebnisse auf dem vorbereiteten Arbeitsblatt (= Hefteintrag).

3. ***Lernzielkontrolle*** mit variablen Aufgaben
4. ***Hausaufgabenstellung:*** Buch

5. ***Übungsmöglichkeiten in den Folgestunden***

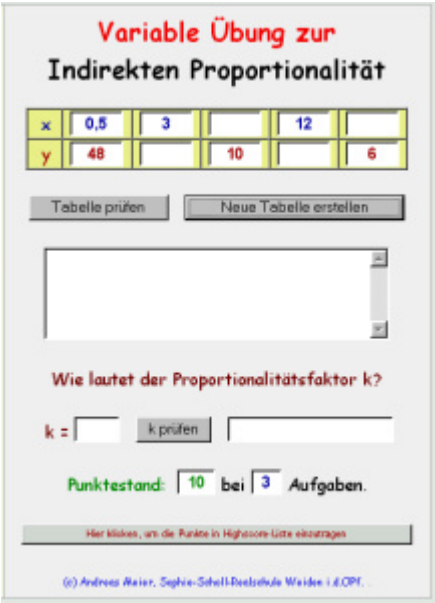

   Arbeitsblatt 1: http://www.realmath.de/Neues/Klasse7/indprop/zahlpaarindi.html und

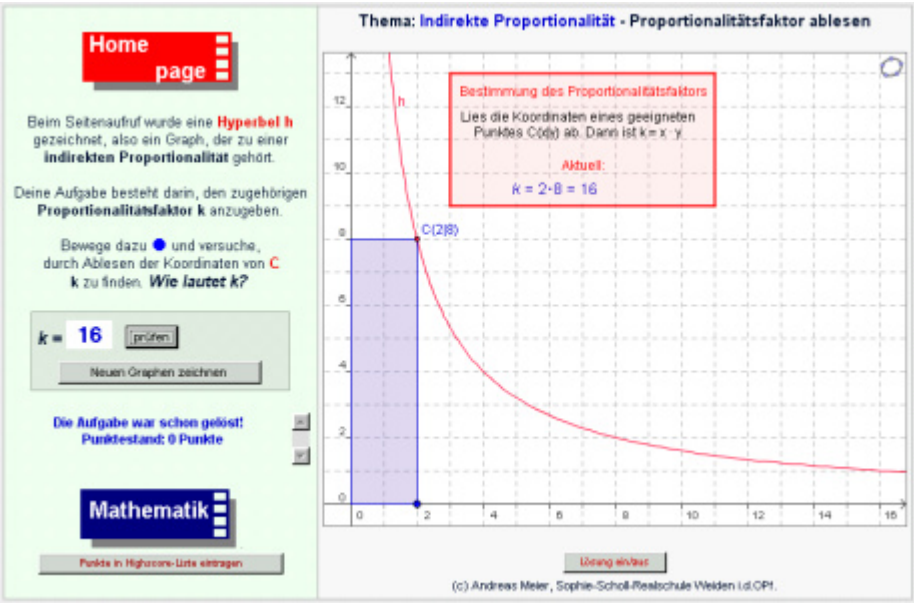

   Arbeitsblatt 2: http://www.realmath.de/Neues/Klasse7/indprop/grapherkennen.html

Arbeitsblatt 3: http://realmath.de/Neues/Klasse7/indprop/mitdreisatz01.html

realmath.de

Aufgabenstellung

1. Deine Aufgabe besteht darin, die nebenstehende Aufgabe mit Hilfe des Dreisatzes zu lösen.
2. Bestimme zuerst die fehlenden Werte in der Tabelle.
3. **Vervollständige** abschließend den Antwortsatz.
4. Du kannst dir auch jede Aufgabe vorrechnen lassen. **Klicke** dazu mehrfach auf den Button Löse>>

Mit Auswertung kannst du deine Lösung überprüfen.

Mit Neue Aufgabe kannst du eine neue Aufgabe erstellen.

Schaffst du mehr als 599 Punkte?

Mathematik

Thema: Indirekte Proportionalität
Aufgaben lösen mit Dreisatz

Zum Abtransport von Ölsand benötigen 5 Lastwagen 40 Tage. Wie viele Lastwagen werden benötigt, wenn die gleiche Menge Ölsand an 25 Tagen abtransportiert werden soll?

	Lastwagen (Anzahl)	Anzahl der Tage	
· 8	5	40	: 8
	40	5	
: 5	5	25	· 5

Es werden insgesamt 5 Lastwagen benötigt.

Auswertung | Neue Aufgabe | Löse>> | <<Löse

Leider falsch!
Es werden insgesamt 8 Lastwagen benötigt.
Aktueller Punktestand: 100

Punkte in Highscore-Liste eintragen
(c) Andreas Meier, Sophie-Scholl-Realschule Weiden i.d.OPf

Arbeitsblatt 4: http://realmath.de/Neues/Klasse7/indprop/produktgleich03.html

realmath.de

Aufgabenstellung

Produktgleiche Zahlenpaare:
Michael fährt bei seiner Radtour an 9 Tagen jeweils 40km. Wie viele km muss Michael täglich zurücklegen, wenn er die gleiche Tour in 8 Tagen meistern will?

1. Die gesamte Tour berechnet sich aus
   9 · 40km = 360km
2. Es ist auch: ***8 · xkm = 360km***
3. Also gilt: ***9 · 40 = 8 · x***
4. Benutze auch den **Hilfe-Button**. Hilfe

Mit dem Button Aufgabe stellen kannst du dir jeweils eine Aufgabe stellen lassen.

Mit dem Button Ergebnis prüfen kannst du deine Eingabe prüfen lassen.

Schaffst du mehr als 299 Punkte?

Mathematik

Thema: Indirekte Proportionalität
Produktgleiche Zahlenpaare -3-

Finde die produktgleichen Zahlenpaare und erstelle den Ansatz. Erstelle den Ansatz nur für die Maßzahlen, also ohne Einheiten.

Aufgabe:
Bei 9cm Kantenlänge passen in einem rechteckigen Zimmer jeweils 30 Fliesen in eine Reihe. Wieviele Fliesen mit einer Kantenlänge von 10cm benötigt man?

□ · □ = □ · □
x = □

Man benötigt □ Fliesen je Reihe.

Aufgabe stellen | Ergebnis prüfen

Antwort fehlt! Richtig ist z.B.
9 · 30 = 10 · x | : 10
x = 27
Man benötigt 27 Fliesen je Reihe.

Punkte in Highscore-Liste eintragen
(c) Andreas Meier, Weiden i.d.OPf

Unterrichtsbeispiel: *Umfang des Kreises – „Bestimmung des Proportionalitätsfaktors".*

Unterrichtsziel: *SchülerInnen experimentieren selbständig und entdecken so den ungefähren Zusammenhang u = 3,14 · d.*

Grobe Skizze des durchgeführten Unterrichts

1. *Einsatz des dynamischen Arbeitsblatts http://www.realmath.de/Neues/Klasse7/pi/pi.html*

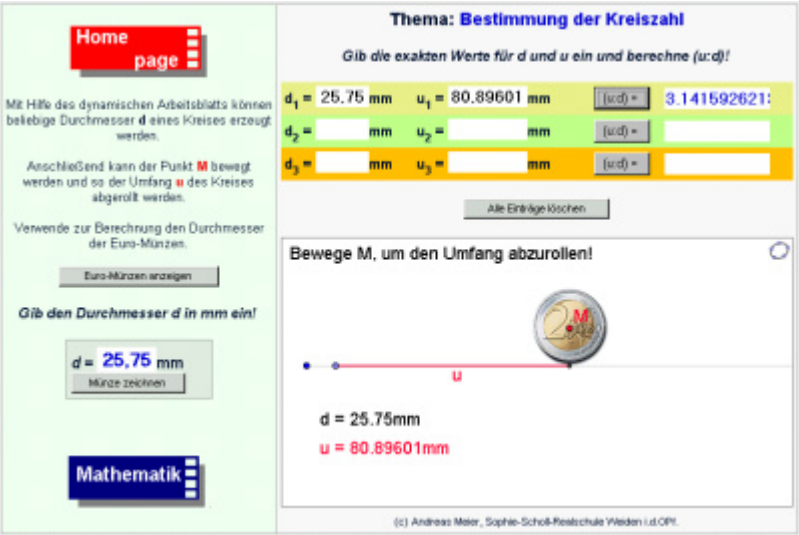

Der Lehrer zeigt anhand eines Beispiels die Funktionsweise des Arbeitsblatts.

Anschließend sollen die SchülerInnen Münzen abrollen und die gewonnenen Werte in das vorbereitete Arbeitsblatt eintragen.

2. *Zusammenfassung*

der Ergebnisse und formulieren des Zusammenhangs u = 3,14 · d
(= Hefteintrag).

3.

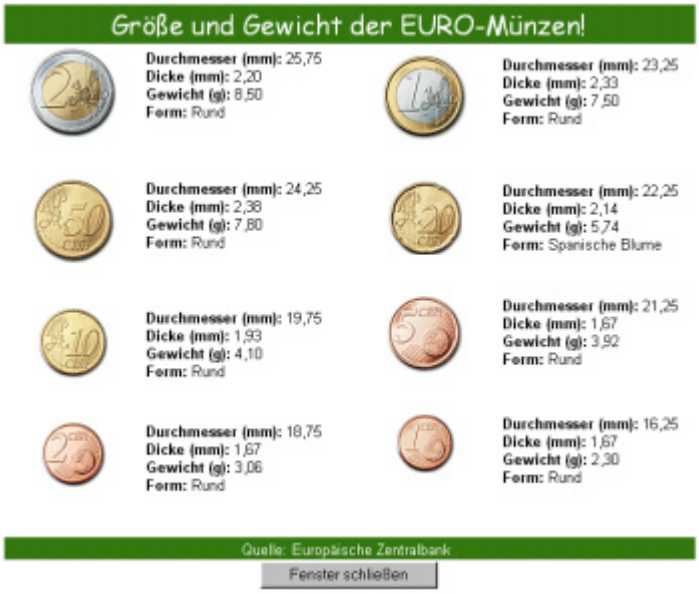

Lernzielkontrolle

Verwendetes Schulbuch

4. *Hausaufgabenstellung:*

Verwendetes Schulbuch

Unterrichtliche Rahmenbedingen

- Es saßen immer zwei Schülerinnen an einem Computer
- Die Schülerinnen hatten ihre „normalen Mathematiksachen", also Buch, Schulheft, Schreibgeräte mitgebracht.
- Den Schülerinnen sind feste Plätze zugewiesen, die für alle Mathematikstunden im Computerraum gelten.

Unterrichtsbeispiel: *Quadratische Funktion - Einführung, Veranschaulichung und Übung*

Unterrichtsziel: *Wiederholung und Zusammenfassung zu Parabeln als Graphen.*

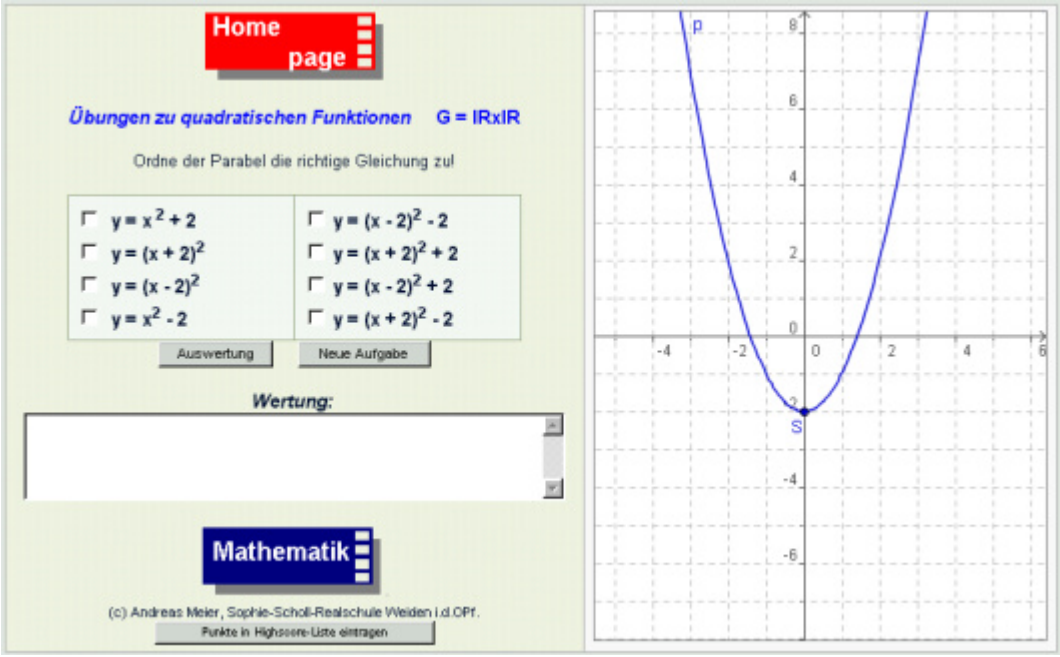

Arbeitsblattadresse: http://www.realmath.de/Neues/Klasse9/parabueb/parabelquiz.html

Durch die Verwendung von ähnlichen Gleichungen können die Kenntnisse der SchülerInnen überprüft werden.

Die Begrenzung auf lediglich acht unterschiedliche Gleichungen hat zur Folge, dass sich irgendwann die Aufgaben wiederholen.

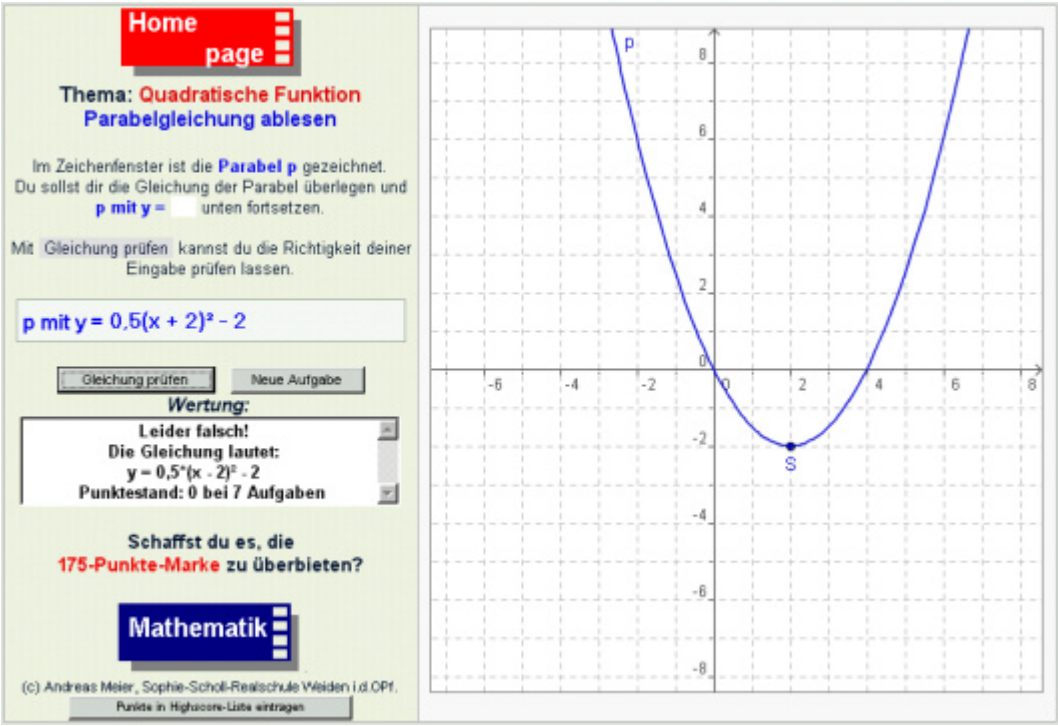

Arbeitsblattadresse: http://www.realmath.de/Neues/Klasse9/parabueb/parabelablesen.html

Bei dieser Übung hingegen sind die Gleichungen der Parabeln beliebig.

Die Besonderheit dieses Arbeitsblatts liegt darin, dass jede richtige Gleichung akzeptiert wird.

Bei fehlerhafter Eingabe wird die Gleichung der Parabel angegeben. Dies eröffnet für den Schüler die Möglichkeit, seinen Fehler zu analysieren.

Unterrichtsbeispiel: *Trigonometrie - Berechnungen im rechtwinkligen Dreieck*

Unterrichtsziel: *Wiederholung der Zusammenhänge im rechtwinkligen Dreieck.*

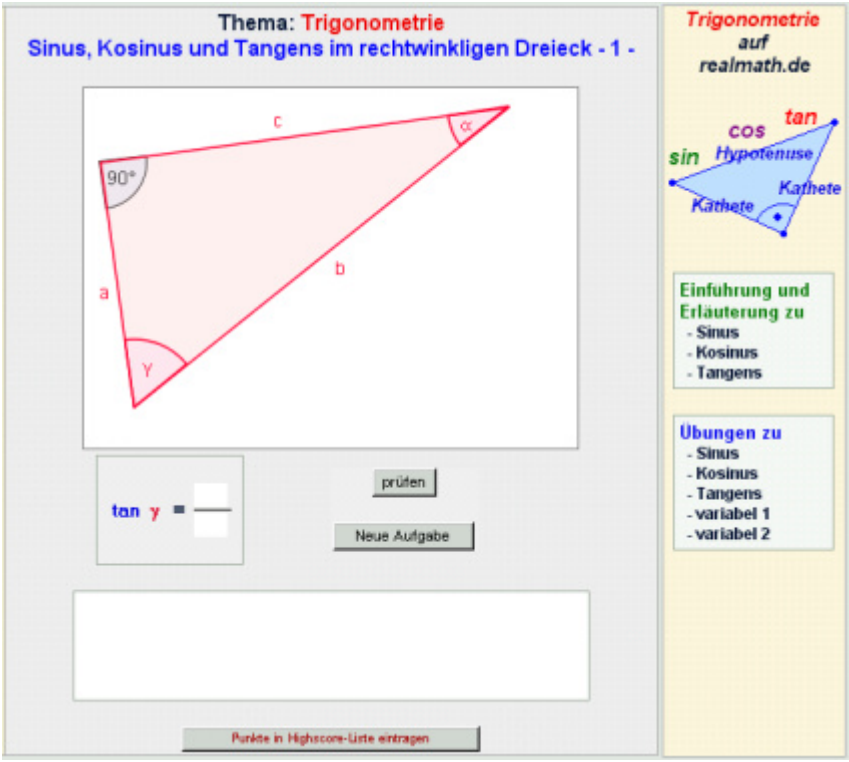

Arbeitsblattadresse: http://www.realmath.de/Neues/10zwo/trigo/winkelfunktionen.html

Bei diesem Arbeitsblatt wird eine Winkelfunktion, hier z. B. Tangens, vorgegeben und der zugehörige Quotient soll angegeben werden.

Dabei werden sowohl die Dreiecke als auch die Winkelfunktionen variiert.

Als mögliche Schülerhilfen gibt es zu jeder Winkelfunktion eine Einführungs- und Erklärungsseite.

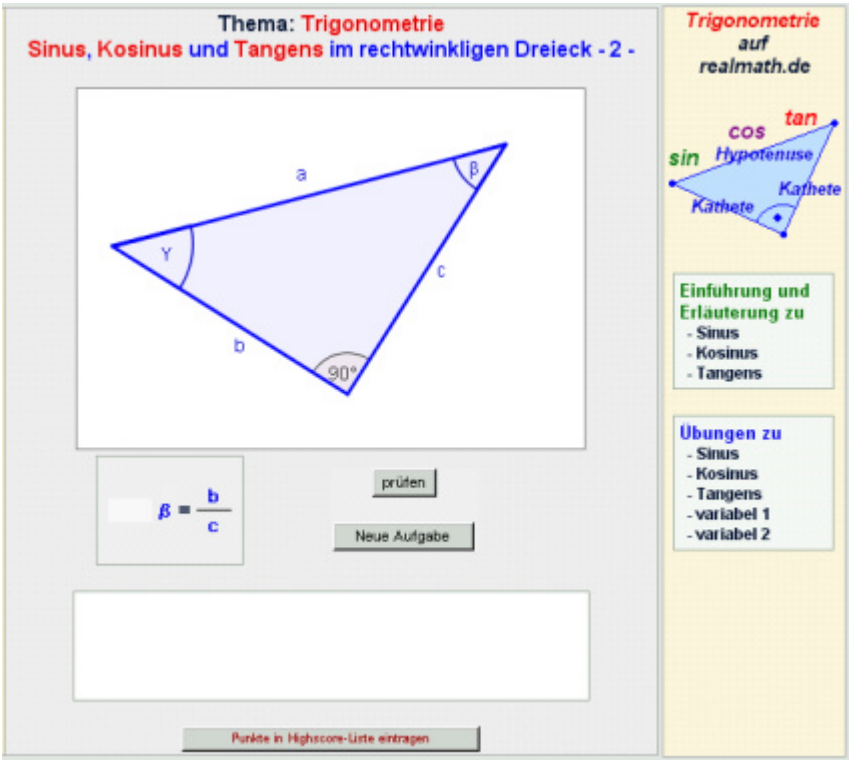

Arbeitsblattadresse: http://www.realmath.de/Neues/10zwo/trigo/winkelfunktionen2.html

Bei diesem Arbeitsblatt werden der Quotient und das Winkelmaß vorgegeben und die zugehörige Winkelfunktion soll angegeben werden.

Dabei werden sowohl die Dreiecke als auch die Winkelmaßbezeichnung variiert.

Als mögliche Schülerhilfen gibt es zu jeder Winkelfunktion eine Einführungs- und Erklärungsseite.

Thema: *Den Satz des Pythagoras erkennen*

Hier finden sich auf realmath.de verschiedene Arbeitsblätter, die im Rahmen einer unterrichtlichen Differenzierung verwendet werden können, da sich die Übungen im Schwierigkeitsgrad unterscheiden.

Arbeitsblatt 1: http://realmath.de/Neues/Klasse9/pythaueb/pythagoras1.html

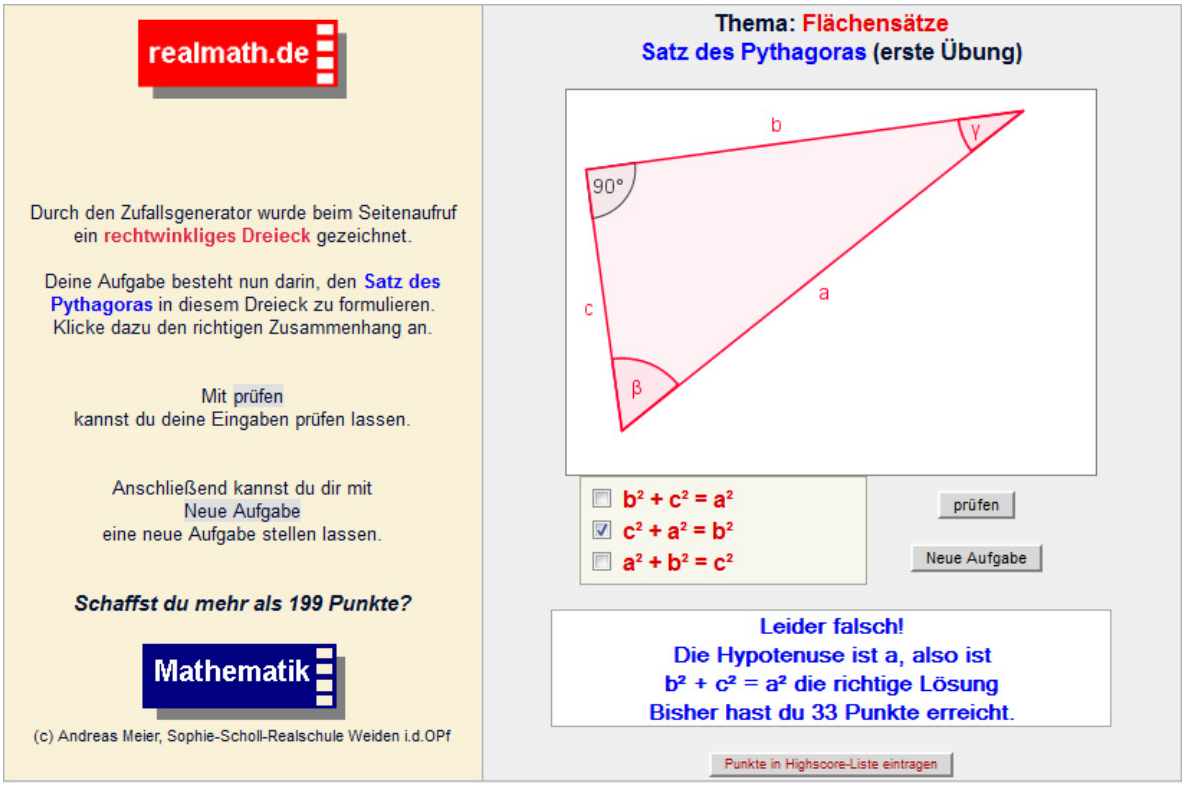

Arbeitsblatt 2: http://realmath.de/Neues/Klasse9/pythaueb/pythagoras.html

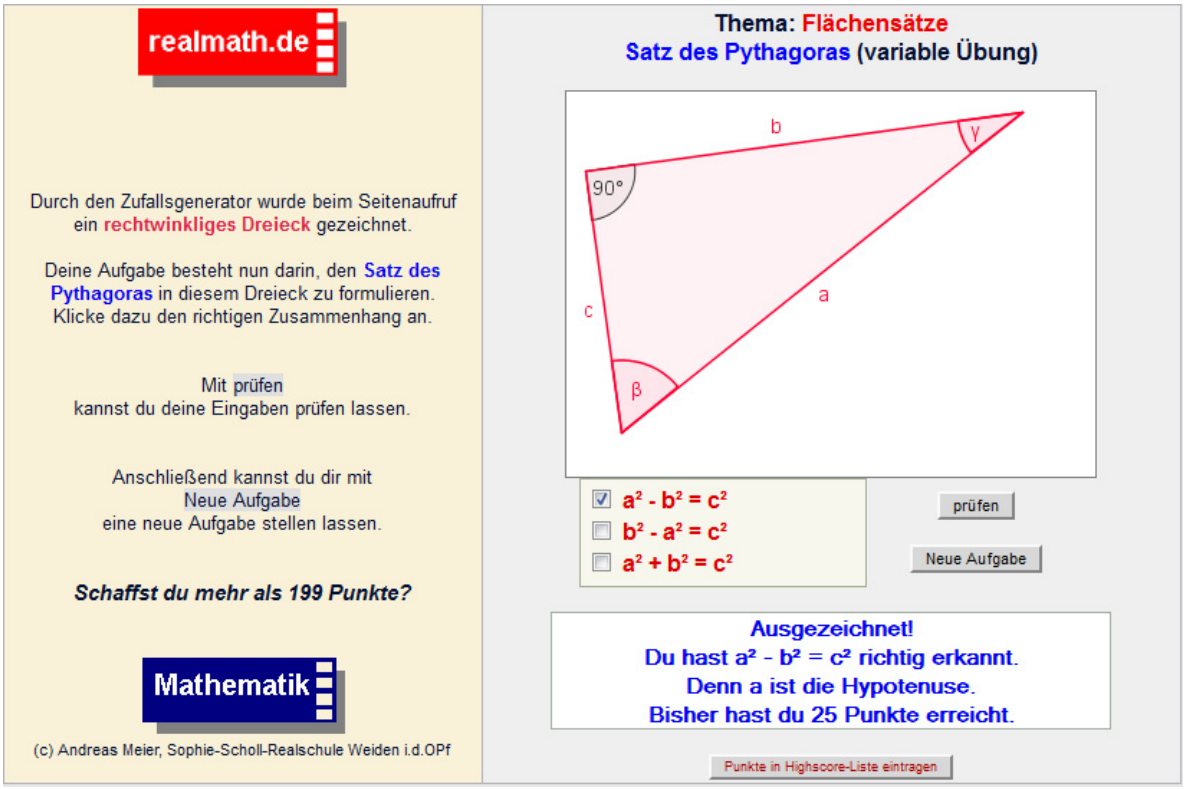

Arbeitsblatt 3: http://realmath.de/Neues/Klasse9/pythaueb/pythagoras2.html

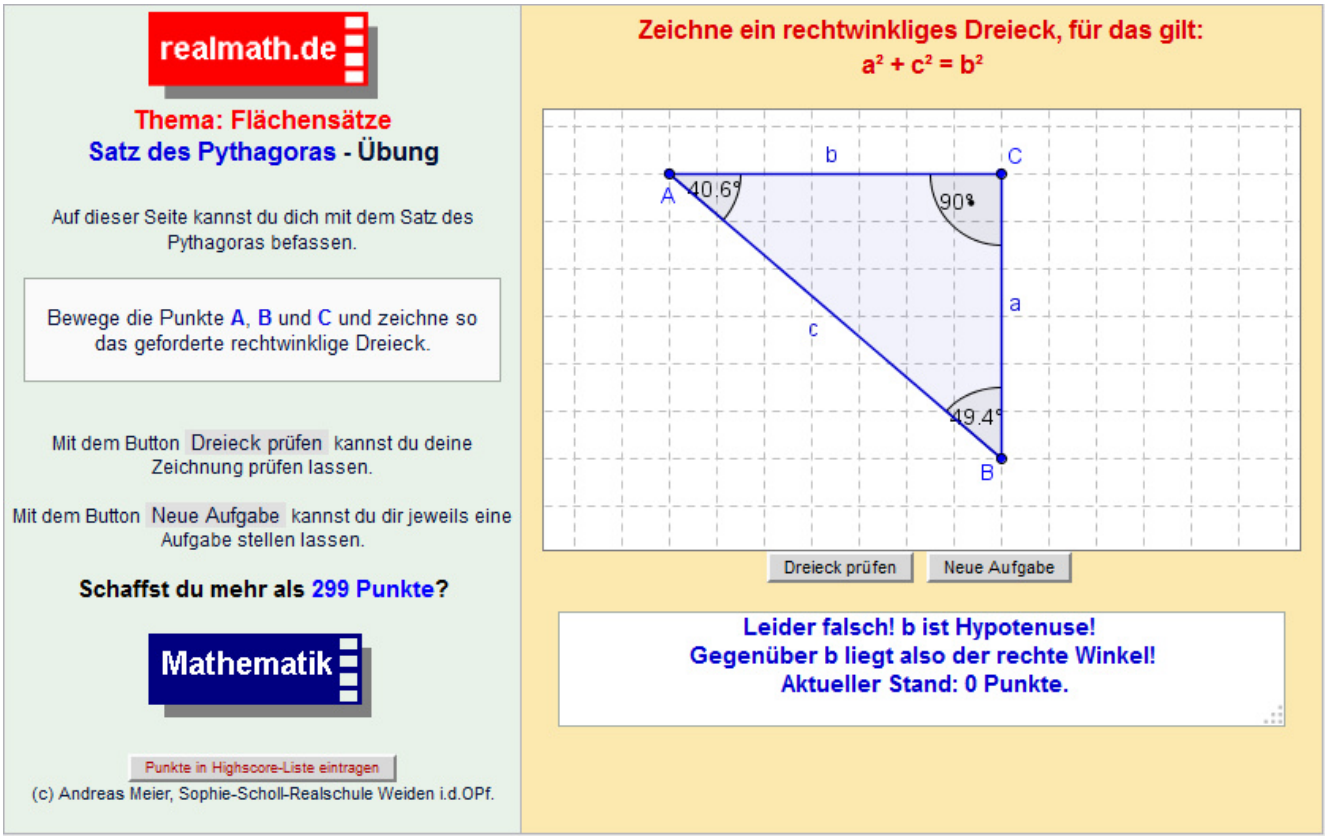

Arbeitsblatt 4: http://realmath.de/Neues/Klasse9/pythaueb/pythagoras2a.html

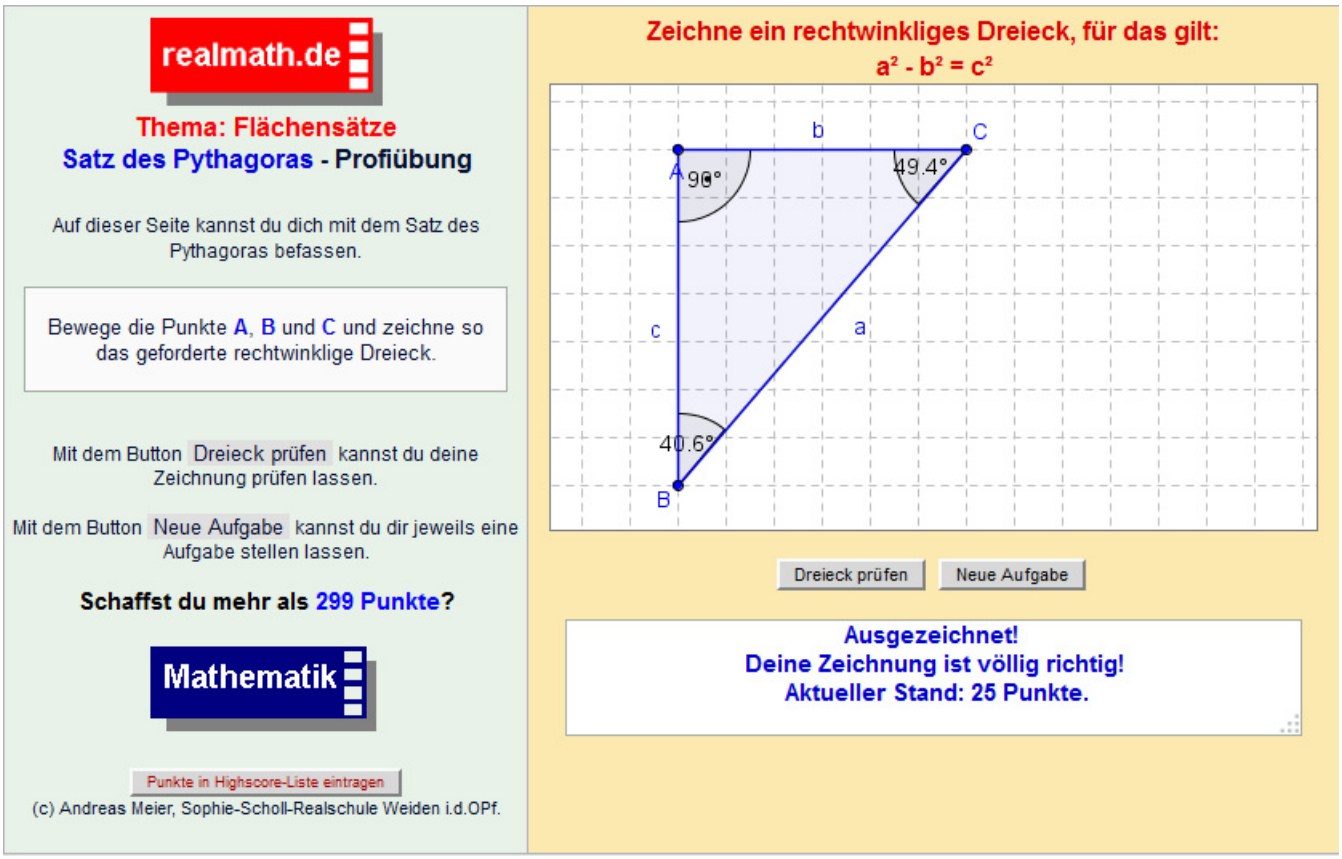

Thema: *Längen berechnen – den Satz des Pythagoras anwenden*

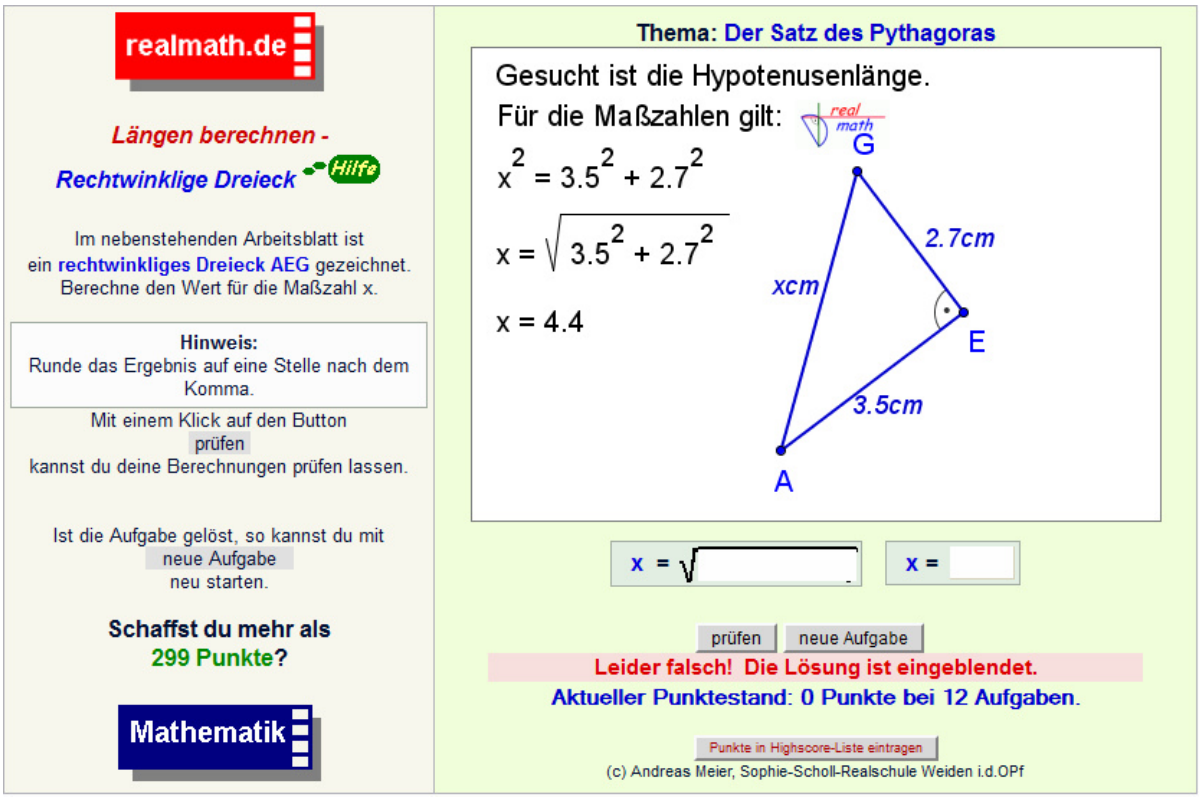

… im rechtwinkligen Dreieck
Arbeitsblatt 1: http://realmath.de/Neues/Klasse9/pythauebung/pythaoriginal.html

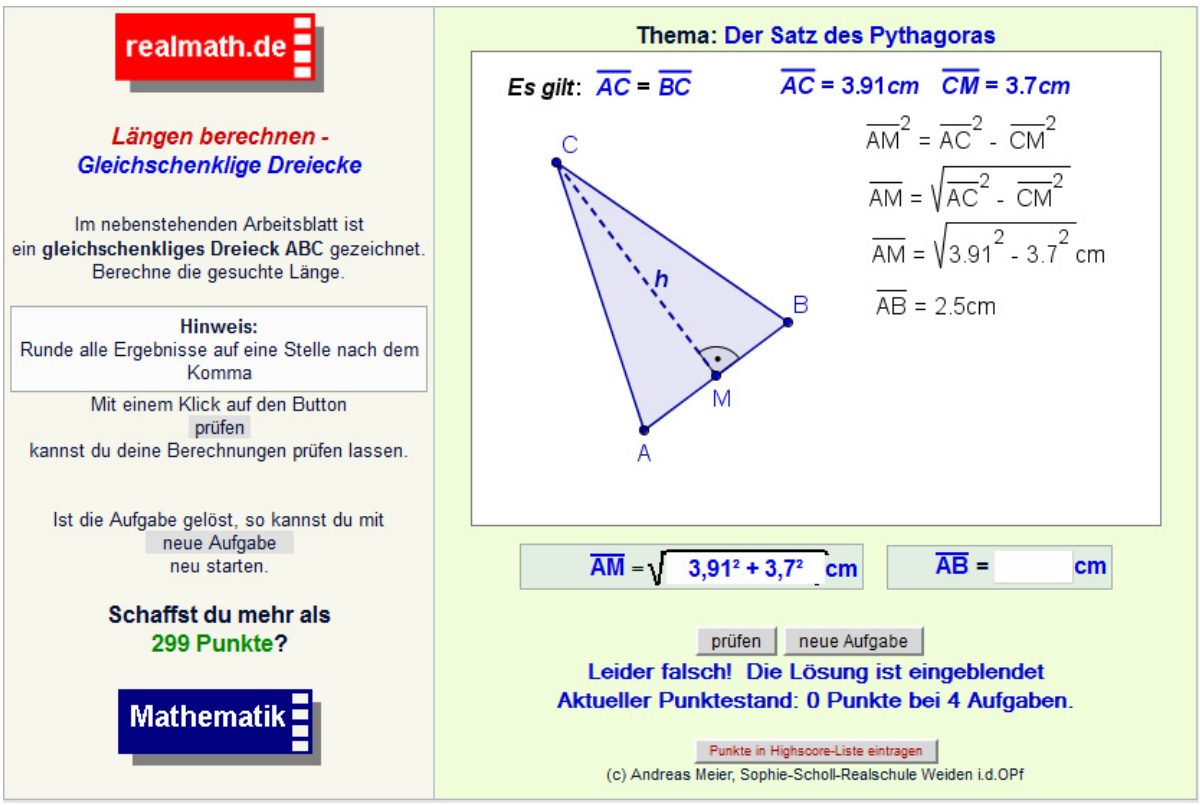

… im gleichschenkligen Dreieck
Arbeitsblatt 1: http://realmath.de/Neues/Klasse9/pythauebung/pythaoriginal.html

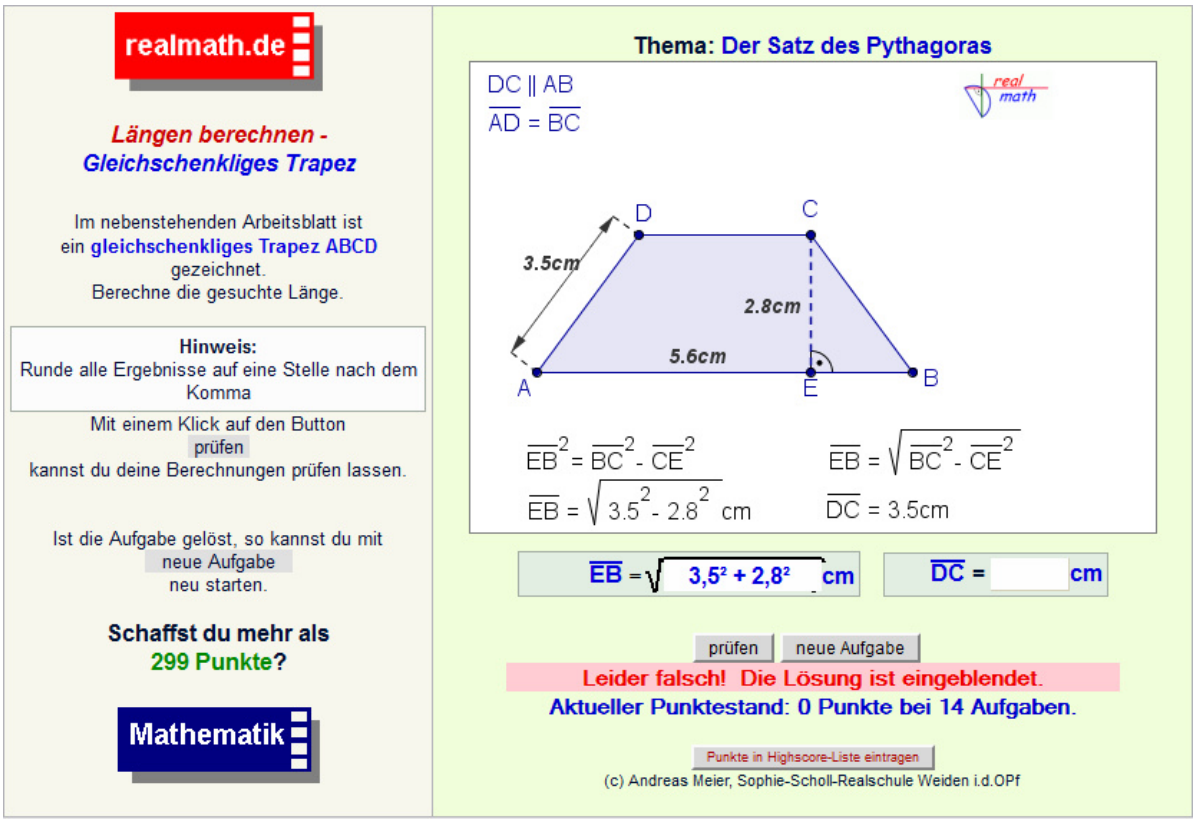

… im gleichschenkligen Trapez

Arbeitsblatt 3: http://realmath.de/Neues/Klasse9/pythauebung/pythaoriginal.html

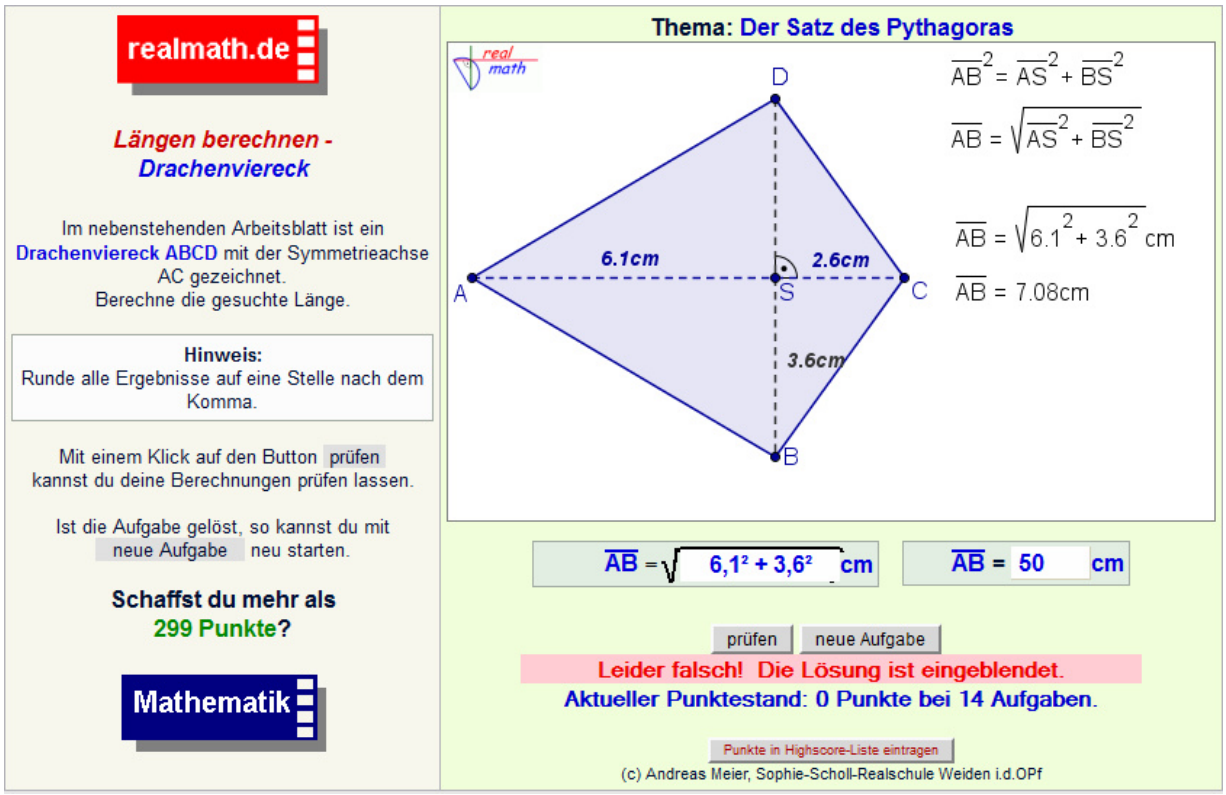

… im Drachenviereck

Arbeitsblatt 4: http://realmath.de/Neues/Klasse9/pythauebung/pythaoriginal.html

Unterrichtsbeispiel: *Flächeninhalt des Dreiecks*

Unterrichtsziel: *Formel für den Flächeninhalt erschließen und anwenden*

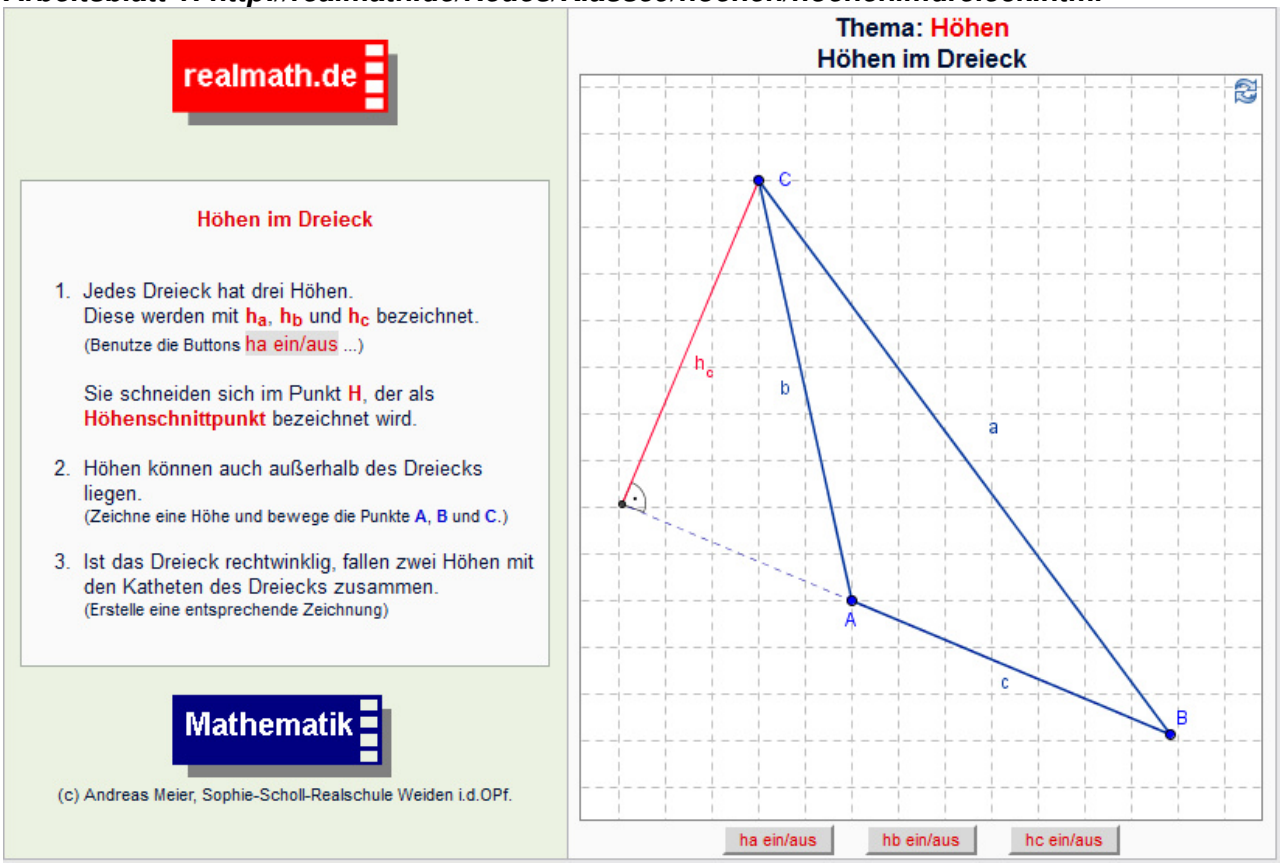

… Vorbereitung – Höhen im Dreieck

Arbeitsblatt 1: http://realmath.de/Neues/Klasse9/hoehen/hoehenimdreieck.html

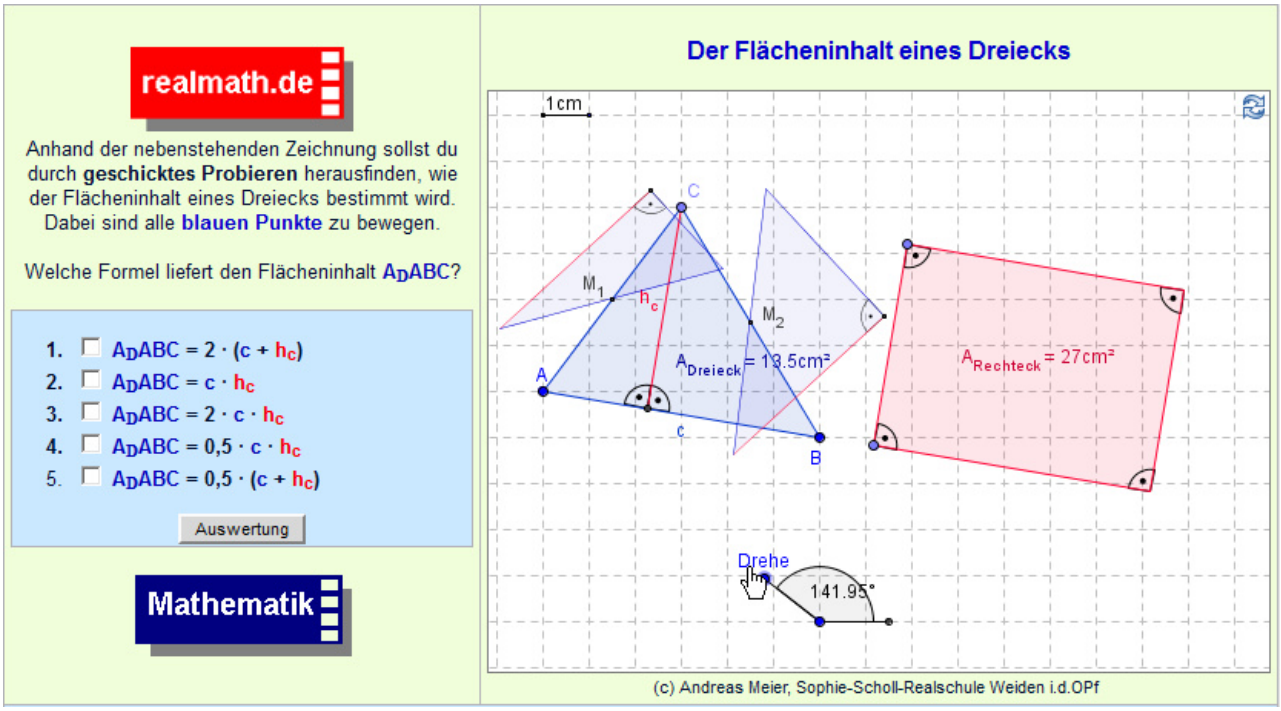

… Die Formel für den Flächeninhalt eigenständig finden

Arbeitsblatt 2: http://realmath.de/Neues/Klasse9/dreieck/flaechedreieck.html

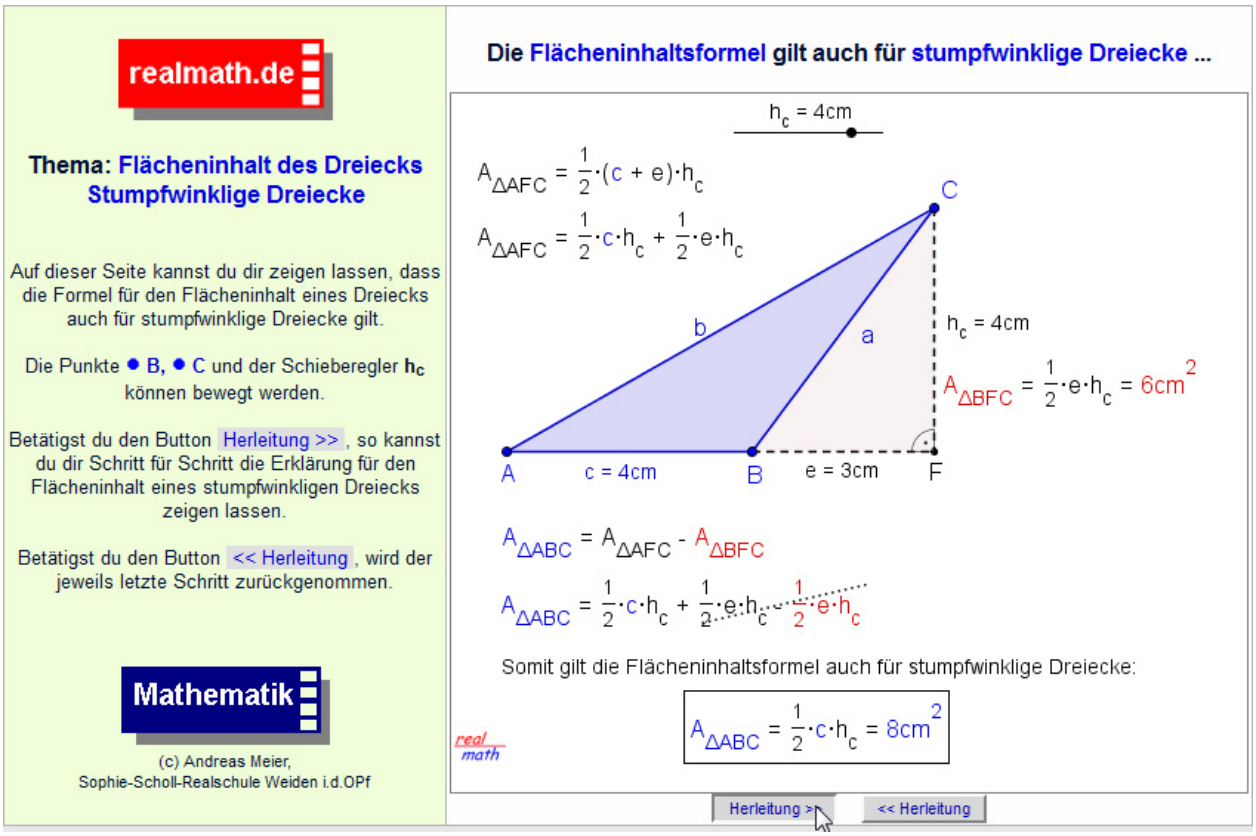

… Die Formel für den Flächeninhalt für stumpfwinklige Dreiecke bestätigen
Arbeitsblatt 3: http://realmath.de/Neues/Klasse9/dreieck/stumpfdreieckflach.html

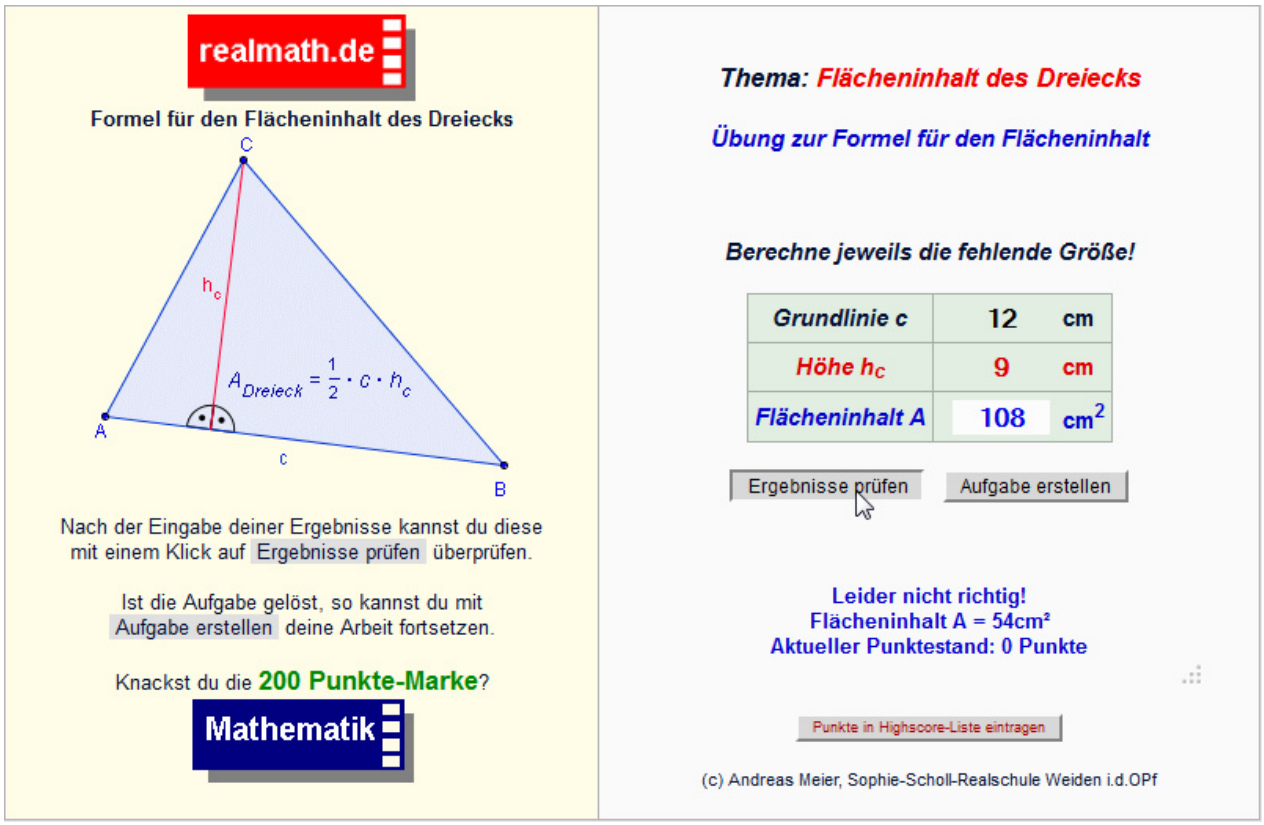

… Die Formel für den Flächeninhalt auf einfache Beispiele anwenden
Arbeitsblatt 4: http://realmath.de/Neues/Klasse9/dreieck/dreieckuebung.html

… Die Formel für den Flächeninhalt auf besondere Dreiecke anwenden
Arbeitsblatt 5: http://realmath.de/Neues/Klasse9/dreieck/dreiecksflaeche.html

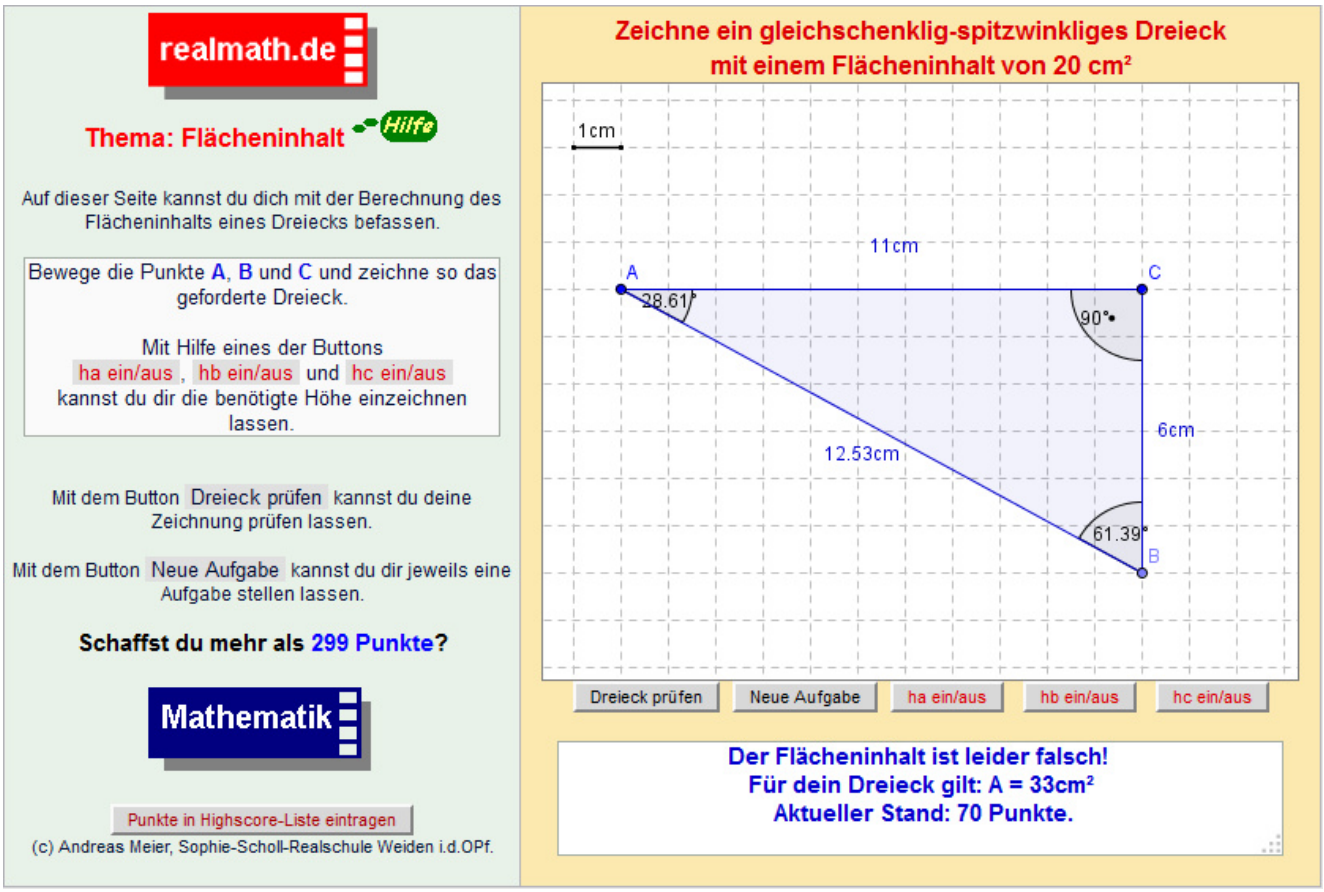

… zugehörige Hilfeseite

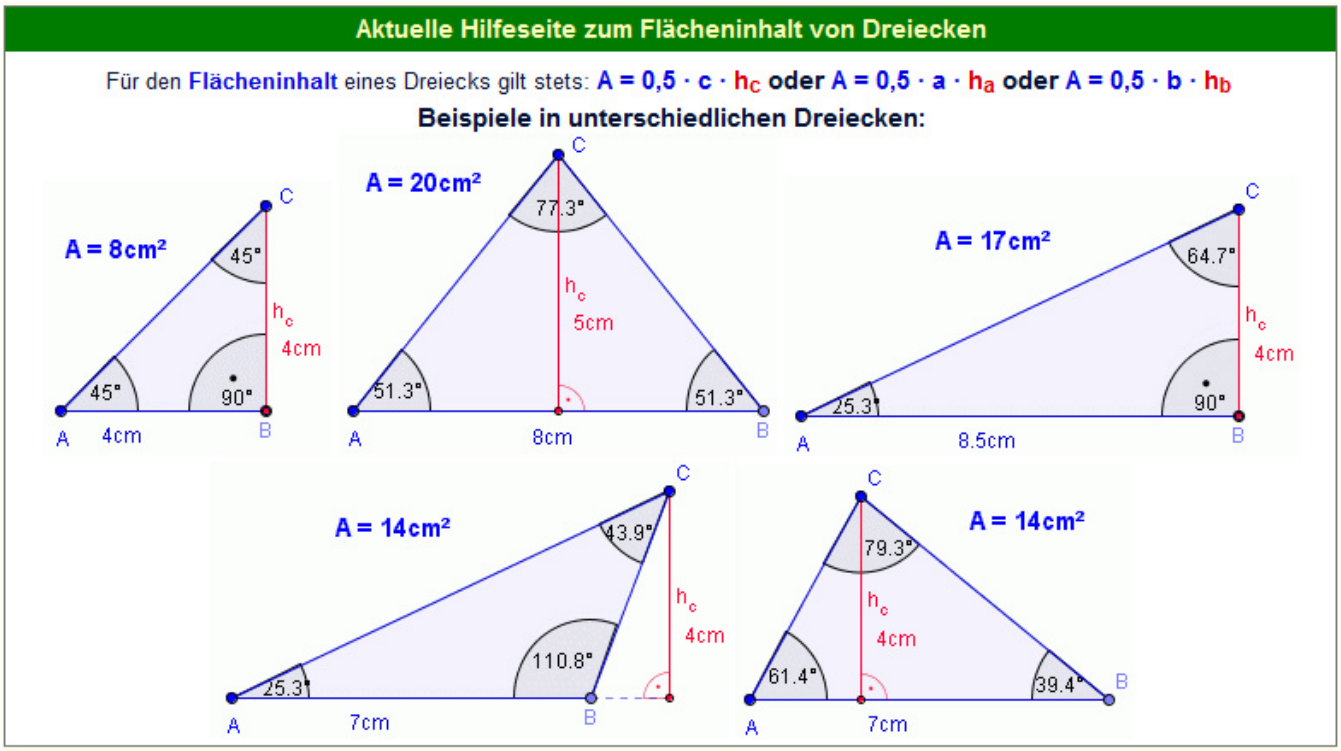

Seminar an der
Landesberufsschule „Chr. J. Tschuggmall” in Brixen
am
18. August 2014

Thema:
Arbeiten mit dem realmathWiki
http://realmath.de/wiki/index.php

Auf der Eingangsseite
Unterrichtsseiten von Schulen
anklicken

***1.**

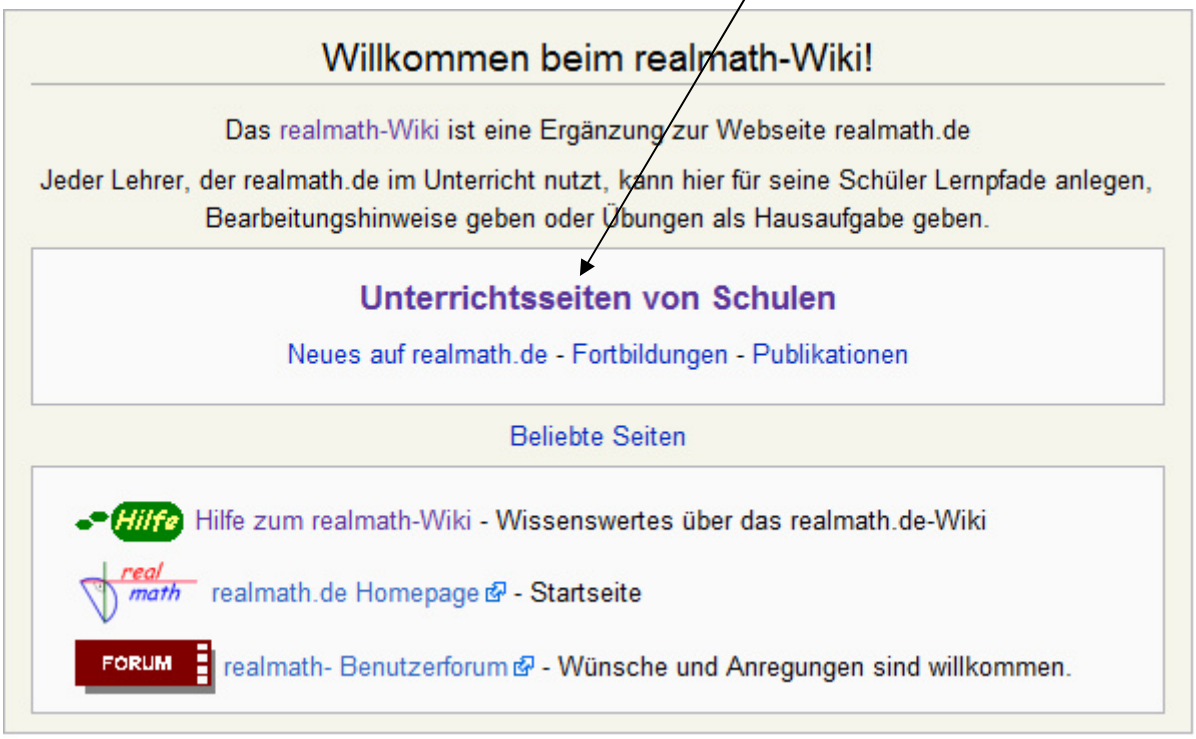

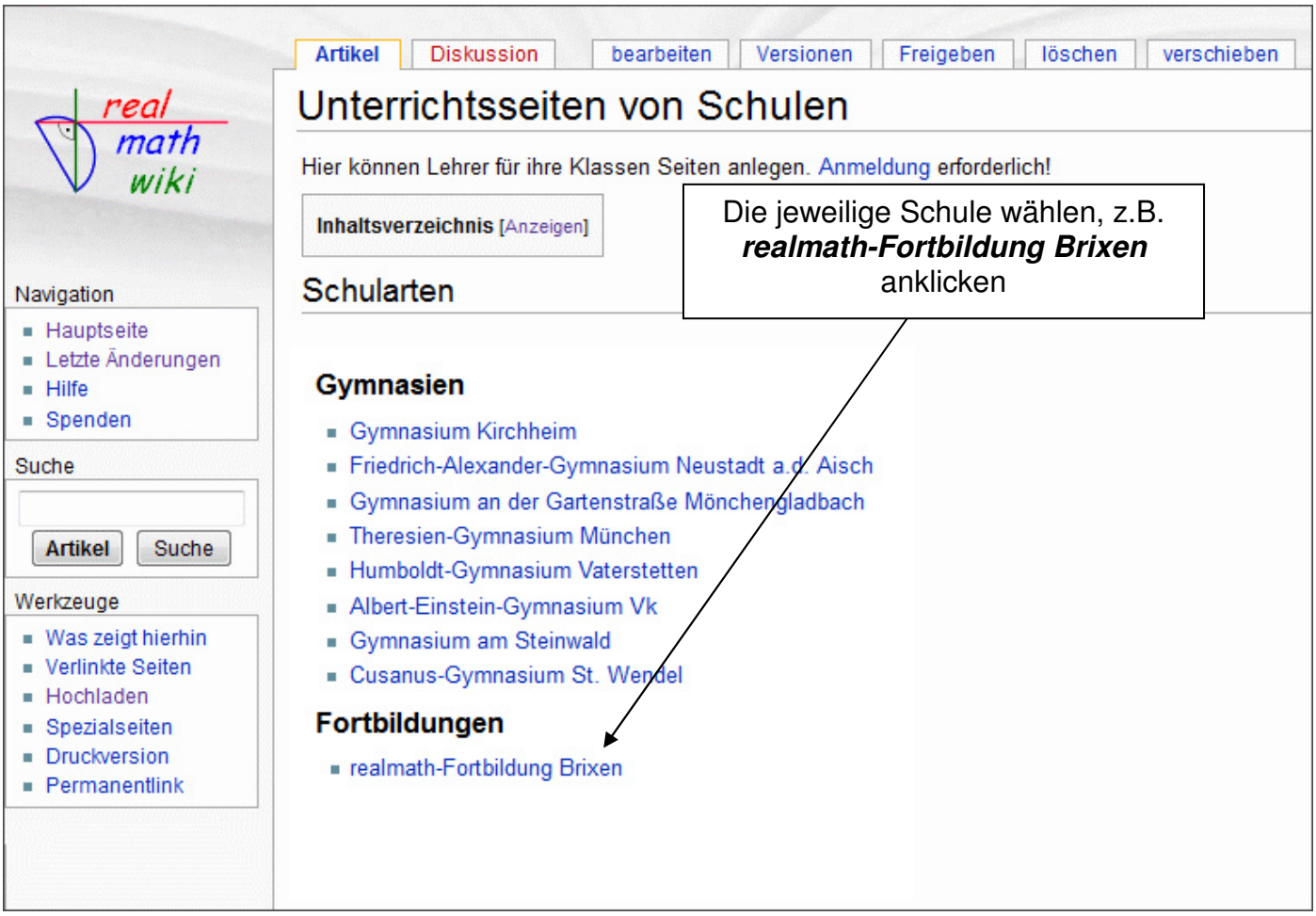

Navigieren in einem Wiki*

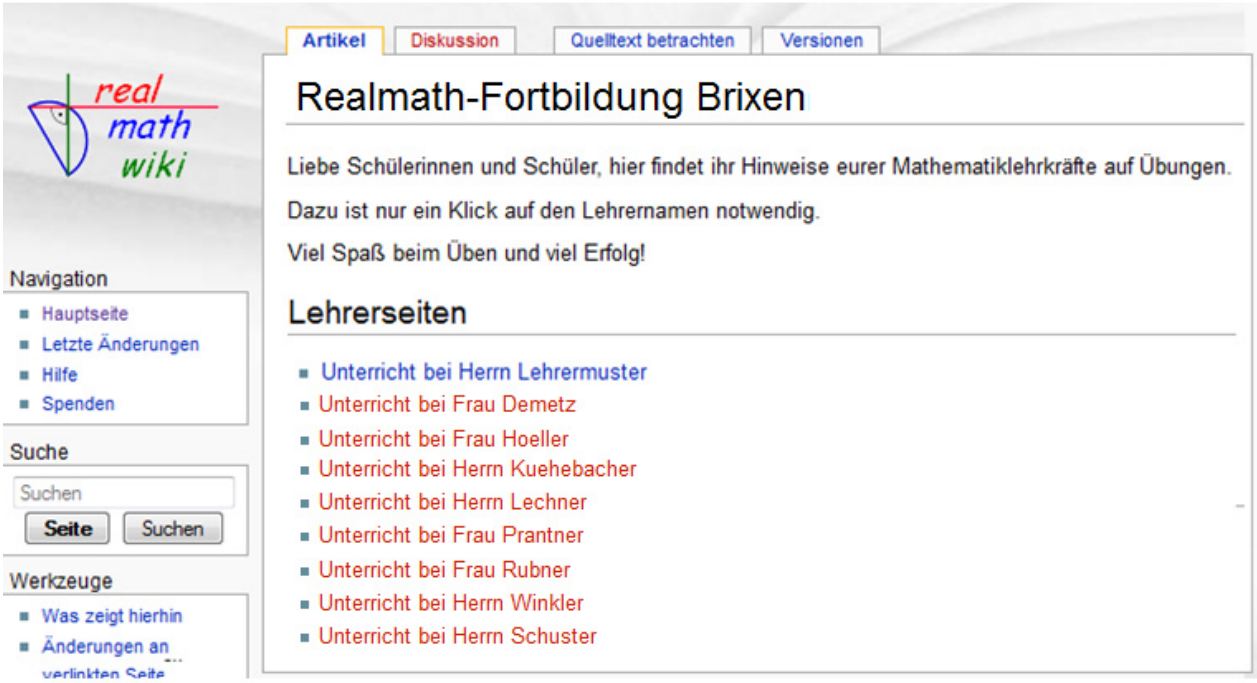

Danach gelangen Sie auf die entsprechende Schulseite. Hier können nun die jeweiligen Lehrkräfte der Schule eine eigene Wiki-Seite einrichten. Sie können hier zum Beispiel nach Klassen und Monaten geordnet auf Übungen verlinken, die die Schülerinnen und Schüler bearbeiten können.

Anmerkung: Um Einträge vornehmen und Seiten bearbeiten zu können, müssen Sie angemeldet sein.

***2.**

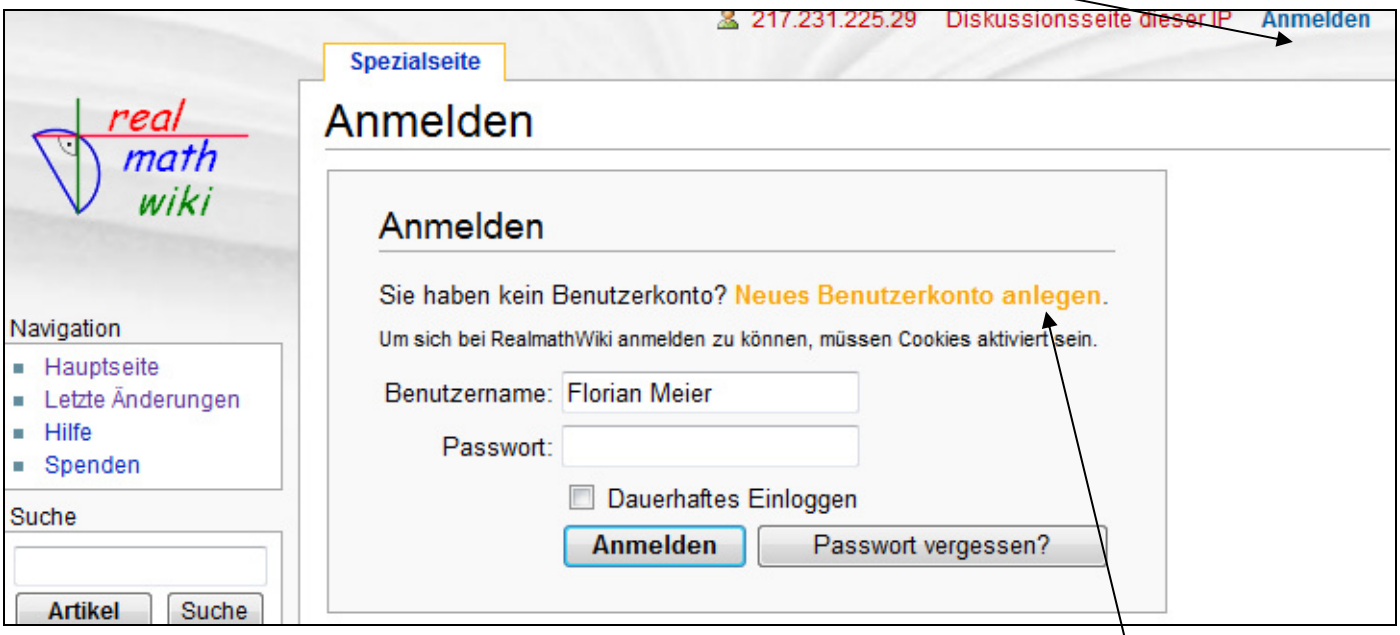

Anmelden bei einem Wiki:* Rechts oben auf ***Anmelden*** klicken

Hier trägt man nun seinen Benutzernamen ein und gibt sein Passwort an.
Jedoch muss man dazu bereits ein Benutzerkonto haben.

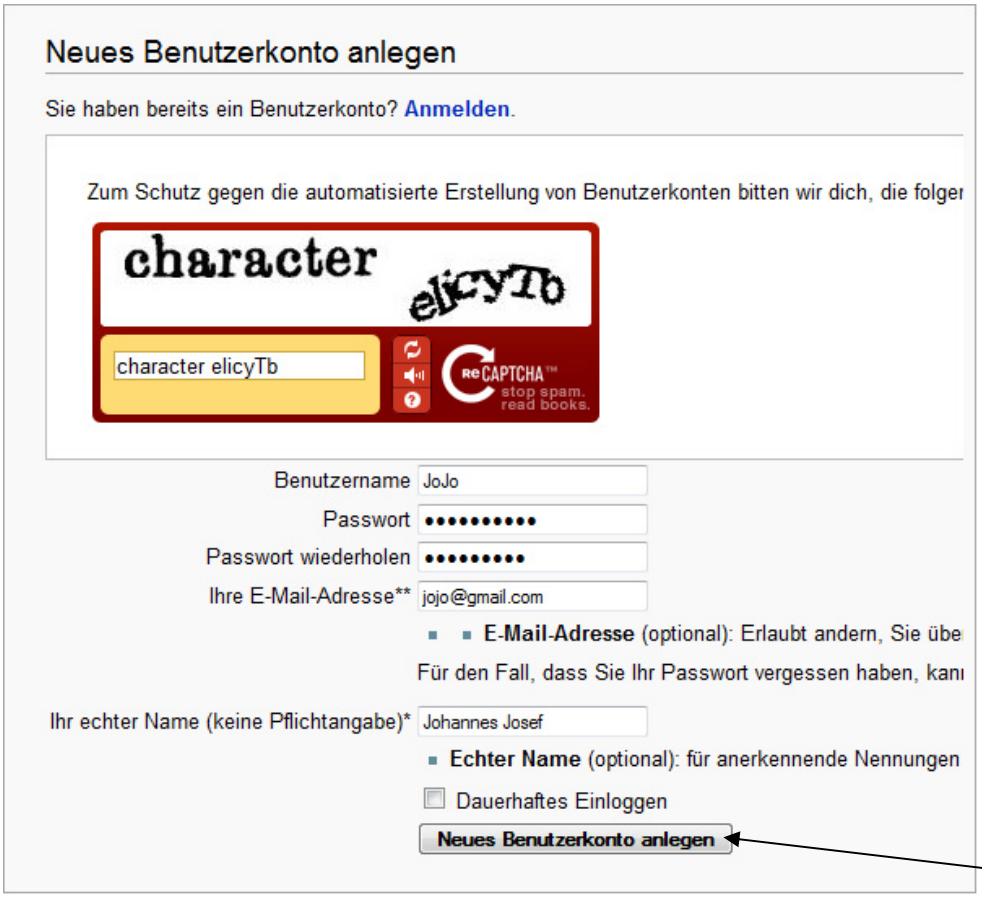

Besitzt man noch keinen Zugang, so muss man ein neues Benutzerkonto anlegen.

Erstellen Sie die notwendigen Einträge und klicken Sie abschließend auf …

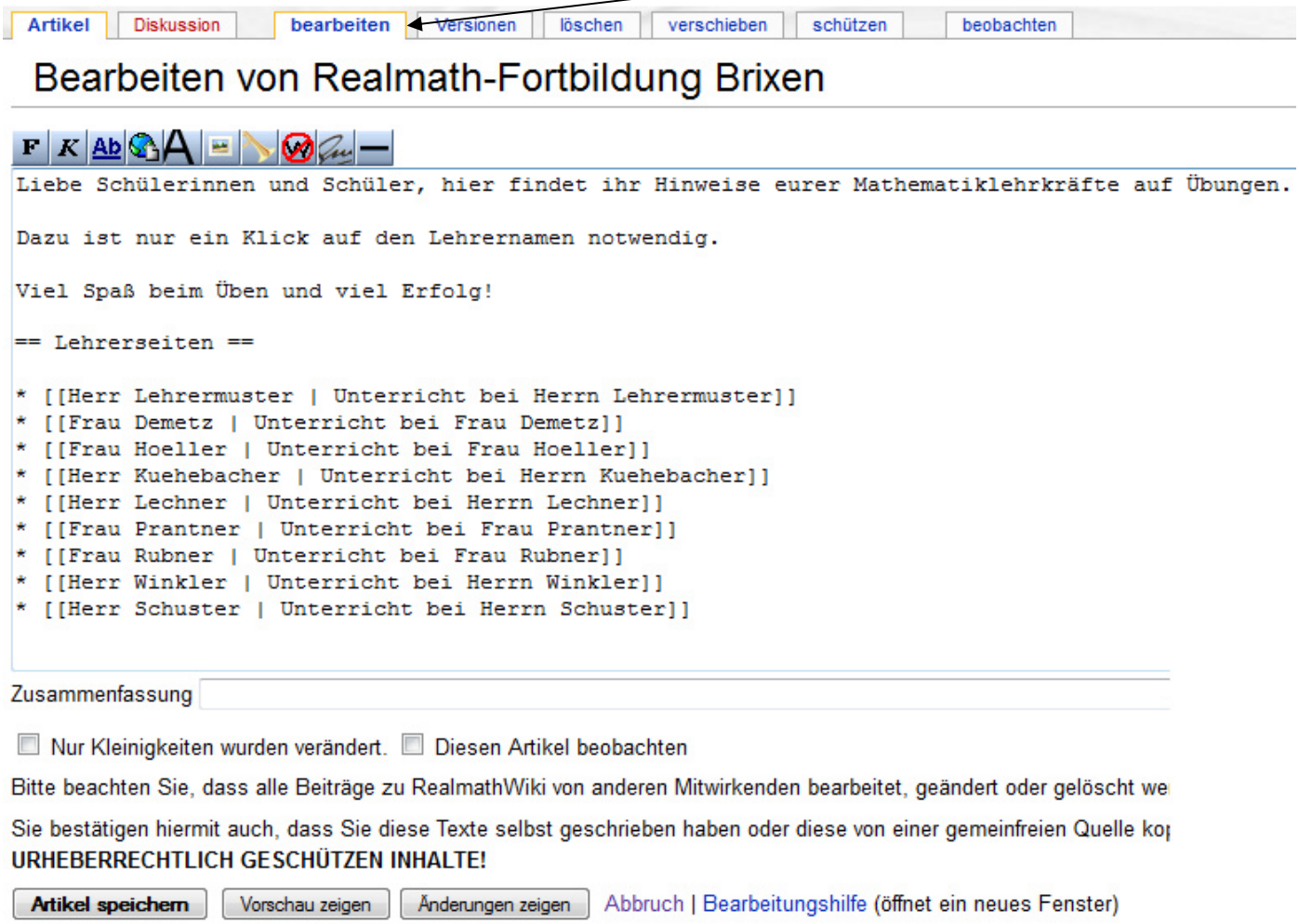

Wenn Sie nun angemeldet sind, können Sie Seiten bearbeiten. Klicken Sie auf ***bearbeiten***

3. Texteinträge in einem Wiki vornehmen:

Sie können nun beliebige Texte eintragen. Für normale Textinhalte benötigen Sie keinerlei spezielle Programmierkenntnisse. Sie können einfache Formatierungen, wie etwa fett oder kursiv schreiben oder Überschriften eintragen.

Für Überschriften gilt, dass sie mit einer Reihe von „=“-Zeichen eingeleitet werden:

Beispiele:

==Große Überschrift==
===nächste Überschriftsebene===
====nächste Überschriftsebene====
=====nächste Überschriftsebene=====
… usw.

Anmerkung: Mit Formatierungen sollte man allerdings sparsam umgehen!

3. Verlinken in einem Wiki:

Zusammenfassung Links	
`[[Klasse7A]]`	Klasse7A
`[[Klasse7A|Hinweise für die 7A]]`	Hinweise für die 7A
`http://www.webseite.bsp`	http://www.webseite.bsp
`[http://www.link-beispiel.bsp Bruchrechnen]`	Bruchrechnen

Auf Seiten innerhalb des Wiki verweisen

- Verweise werden in der Form `[[Verweisziel|Verweisbeschreibung]]` erstellt.
- Das Verweisziel ist der Name der Seite, auf die innerhalb des Wikis verwiesen wird,
- die Verweisbeschreibung ist der Text, der auf der Text-Seite erscheint.
- Sind Ziel und Beschreibung identisch, so genügt das Verweisziel alleine [[Verweisziel]].

(vgl. im Bild oben Klasse7A)

Neue Seiten innerhalb des Wiki erstellen

- Neue Seiten entstehen, wenn man auf einen roten Verweis klickt.
- Existiert zu einem Verweisziel noch keine Seite, gelangt man direkt in das leere Textfeld;
- in bestehende Seiten lassen sich ebenfalls Verweise einfügen;
- existiert die Seite erscheint der Text blau ansonsten rot.

Hyperlinks einbinden = mit Seiten außerhalb des Wikis verlinken

- Hyperlinks werden in der Form [Webadresse|Webadressenbeschreibung] erstellt.
- Die Webadresse ist die volltändige URL der Seite,
- die Verweisbeschreibung ist der Text, hinter dem sich der Link verbirgt.

(vgl. im Bild oben [http://www.webseite.bsp]) oder
[http://www.link-beispiel.bsp Bruchrechnen]

Notizen:

Beispiel eines Wiki-Eintrages

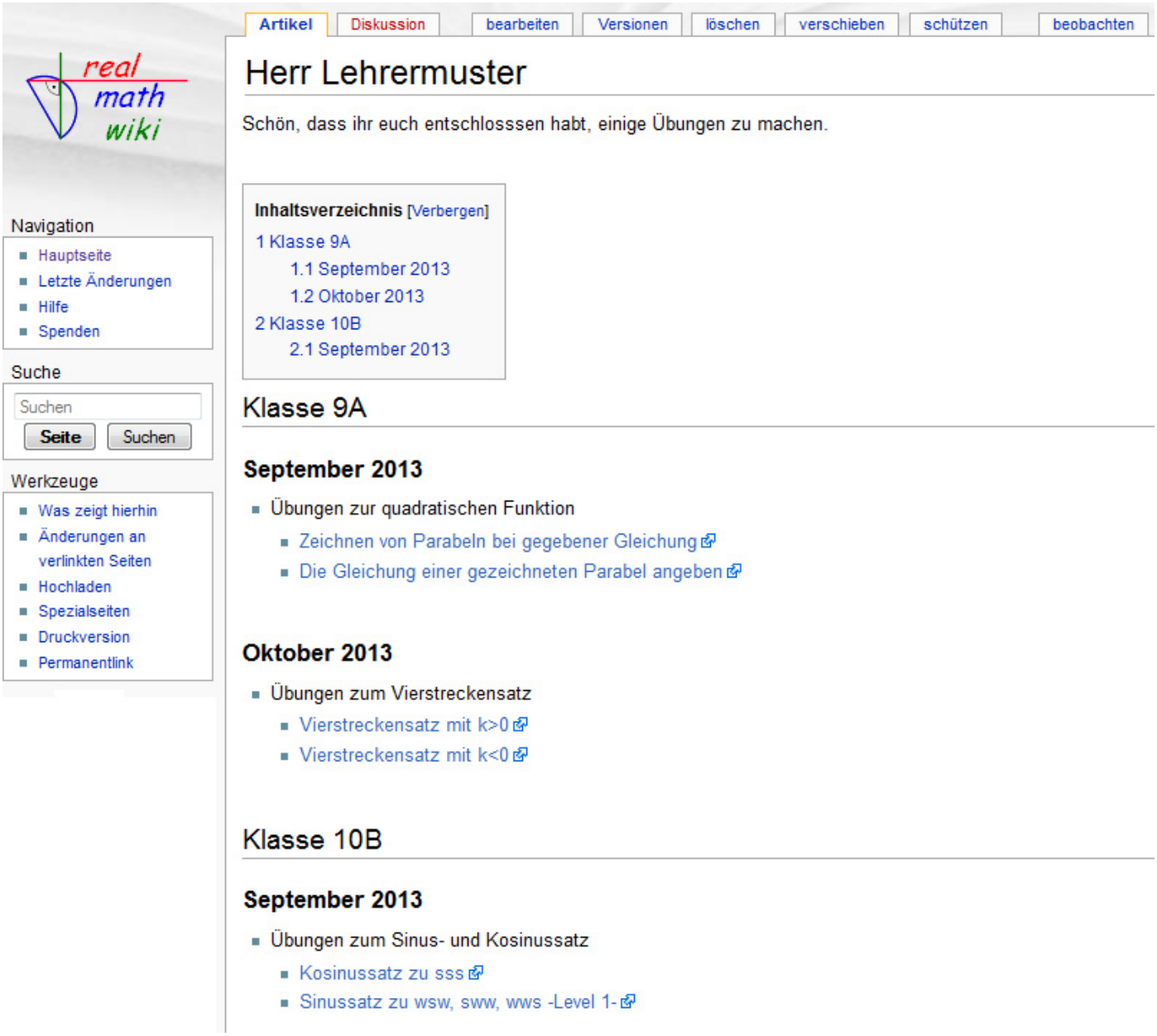

Betrachten Sie den beispielhaften Eintrag von Herrn Lehrermuster

Notizen:

Der zugehöriger Quelltext, der diese Seite erzeugt:

Artikel | Diskussion | bearbeiten | Versionen | löschen | verschieben | schützen | beobachten

Bearbeiten von Herr Lehrermuster

```
Schön, dass ihr euch entschlosssen habt, einige Übungen zu machen.

== Klasse 9A ==

=== September 2013 ===

* Übungen zur quadratischen Funktion
** [http://www.realmath.de/Neues/Klasse9/parabueb/profiparabel.html Zeichnen von Parabeln bei gegebener Gleichung]
** [http://www.realmath.de/Neues/Klasse9/parabueb/parabelablesen.html Die Gleichung einer gezeichneten Parabel angeben]


=== Oktober 2013 ===

* Übungen zum Vierstreckensatz
** [http://www.realmath.de/Neues/Klasse9/vierstreckensatz/vierstreckaufg1.html Vierstreckensatz mit k>0]
** [http://www.realmath.de/Neues/Klasse9/vierstreckensatz/vierstreckaufg2.html Vierstreckensatz mit k<0]



== Klasse 10B ==

=== September 2013 ===

* Übungen zum Sinus- und Kosinussatz
** [http://www.realmath.de/Neues/10zwo/kosinussatz/kosinussatz.html Kosinussatz zu sss]
** [http://www.realmath.de/Neues/10zwo/sinsatz/sinsatzaufg01.html Sinussatz zu wsw, sww, wws -Level 1-]
```

```
Schön, dass ihr euch entschlossen habt, einige Übungen zu machen.

== Klasse 9A ==

=== September 2013 ===

*  Übungen zur quadratischen Funktion
** [http://www.realmath.de/Neues/Klasse9/parabueb/profiparabel.html Zeichnen
    von Parabeln bei gegebener Gleichung]
** [http://www.realmath.de/Neues/Klasse9/parabueb/parabelablesen.html Die
    Gleichung einer gezeichneten Parabel angeben]

=== Oktober 2013 ===

* Übungen zum Vierstreckensatz
** [http://www.realmath.de/Neues/Klasse9/vierstreckensatz/vierstreckaufg1.html
    Vierstreckensatz mit k>0]
** [http://www.realmath.de/Neues/Klasse9/vierstreckensatz/vierstreckaufg2.html
   Vierstreckensatz mit k<0]

== Klasse 10B ==

=== September 2013 ===

* Übungen zum Sinus- und Kosinussatz
** [http://www.realmath.de/Neues/10zwo/kosinussatz/kosinussatz.html Kosinussatz
    zu sss]
** [http://www.realmath.de/Neues/10zwo/sinsatz/sinsatzaufg01.html Sinussatz zu
    wsw, sww, wws -Level 1-]
```